http://arabicivilization2.blogspot.com

Amly

أطلس الأطفال المُصوّر

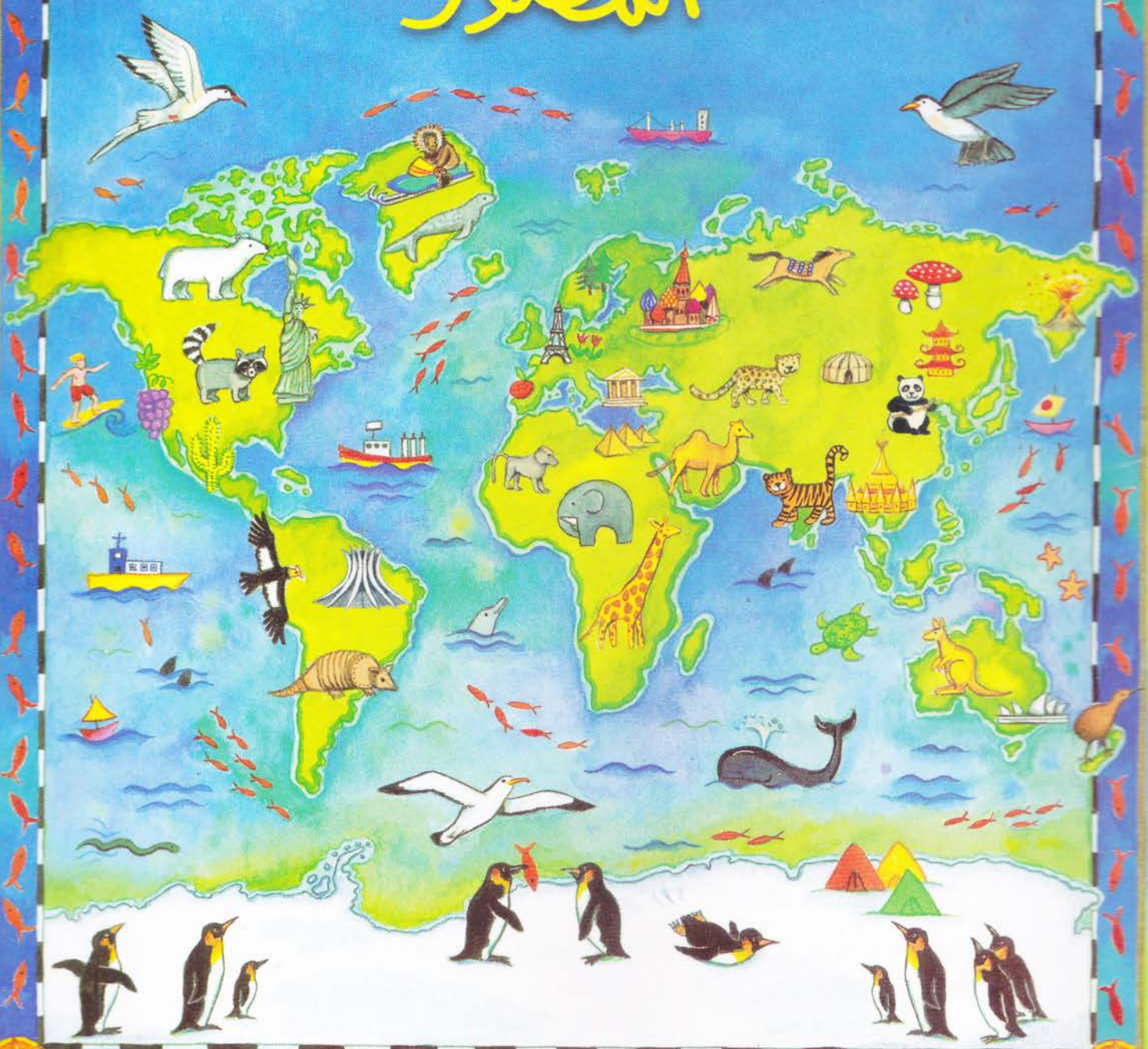

Amly
http://arabicivilization2.blogspot.com

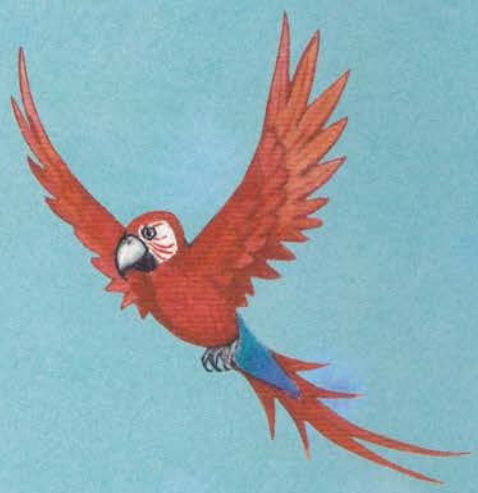

أطلس الأطفال المُصوّر

طبعة خاصة مكتبة الأسرة ٢٠٠٨

إعـــــداد : روث بروكلهرست

رســـــوم : لندا إدواردز

ترجمـــــة : أميرة أبو المجد

التنفيذ الفنى : القسم الفنى بدار الشروق

© دار الشروق

جميع حقوق النشر والطبع العربية محفوظة

رقم الإيـداع بدار الكتب المصـرية: ٣٤١٩ / ٢٠٠٤

ISBN: 977-09-1067-8

دار الشروق: ٨ شارع سيبويه المصرى
مدينـة نصر - القاهـرة - مصر.
تليفون : ٢٤٠٢٣٣٩٩
dar@shorouk.com
kids.shorouk.com

حقوق النشر © أزبورن بابلشنج ليمتد - الطبعة الإنجليزية 2003

مكتبة الأسرة ٢٠٠٧

برعاية السيدة
سوزان مبارك

المشرف العام
د . ناصر الأنصارى

الإشراف الطباعى
محمود عبد المجيد

الإشراف الفنى
علـى أبو الخيـر
ماجدة عبد العليم
صبرى عبد الواحد

الجهات المشاركة
جمعية الرعاية المتكاملة المركزية
وزارة الثقافـة
وزارة الإعـلام
وزارة التربية والتعليم
وزارة التنمية المحلية
وزارة الشبـاب

التنفيذ
الهيئة المصرية العامة للكتاب

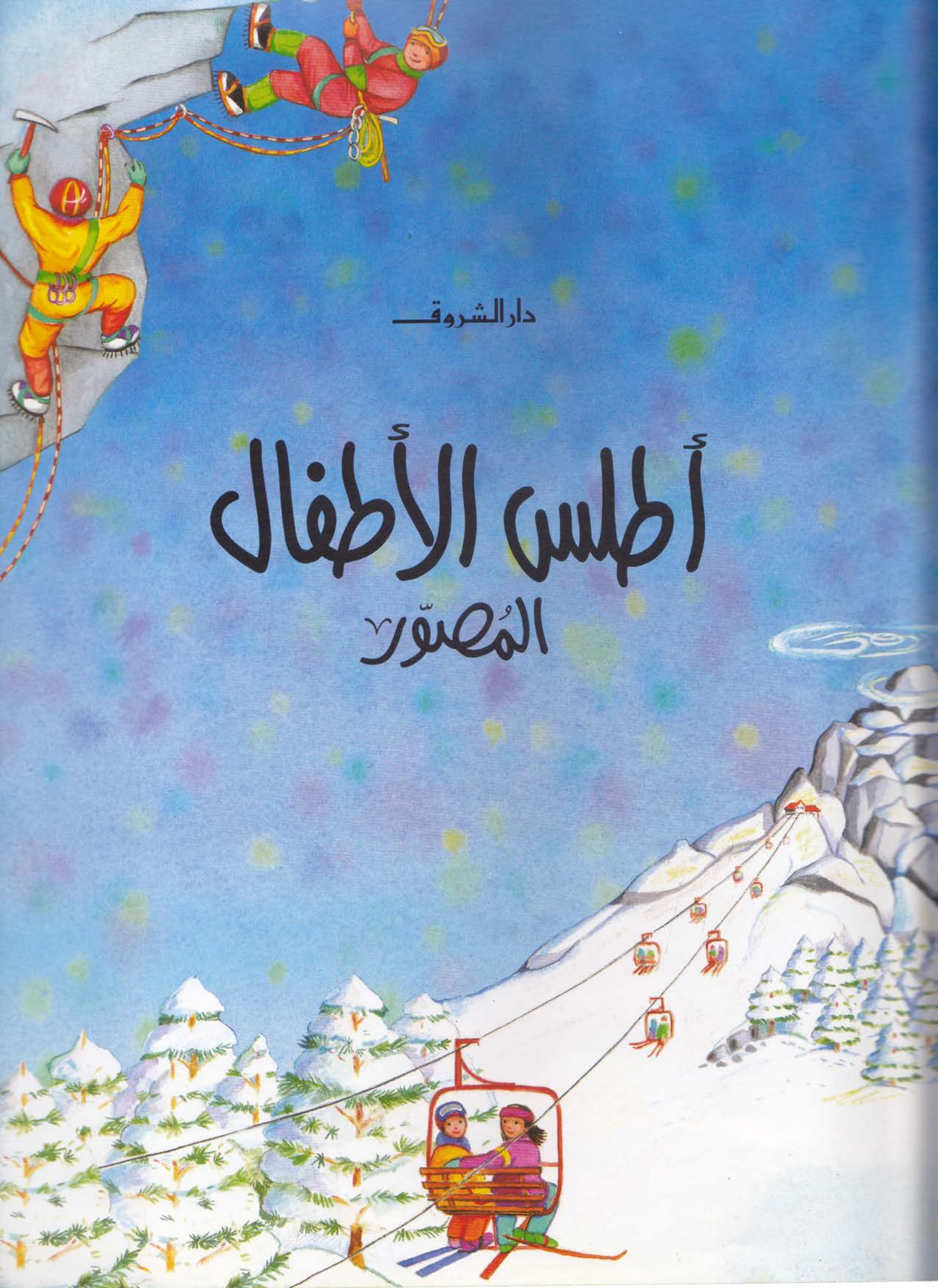

دار الشروق

أطلس الأطفال

المُصوّر

المحتويـــات

الكَوْن	4
ما هى الخرائط؟	6
الدول والمدن	8
الناس على الأرض	10
السفر والتنقل	12
الثلج والجليد	14
الصحارى	16
السهول العشبية	18
الغابات	20
الجبال	22
الأنهار والبحيرات	24
البحار والمحيطات	26

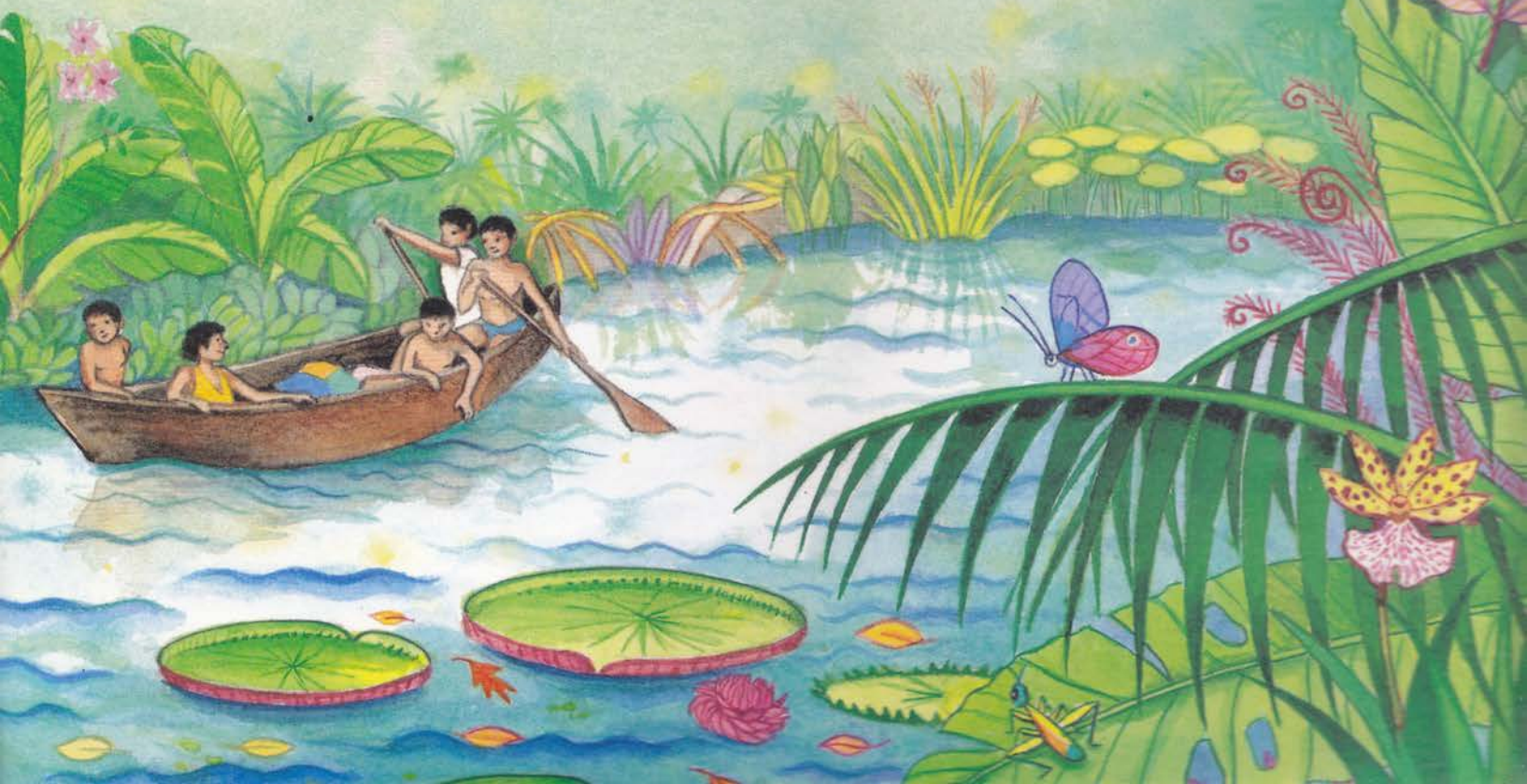

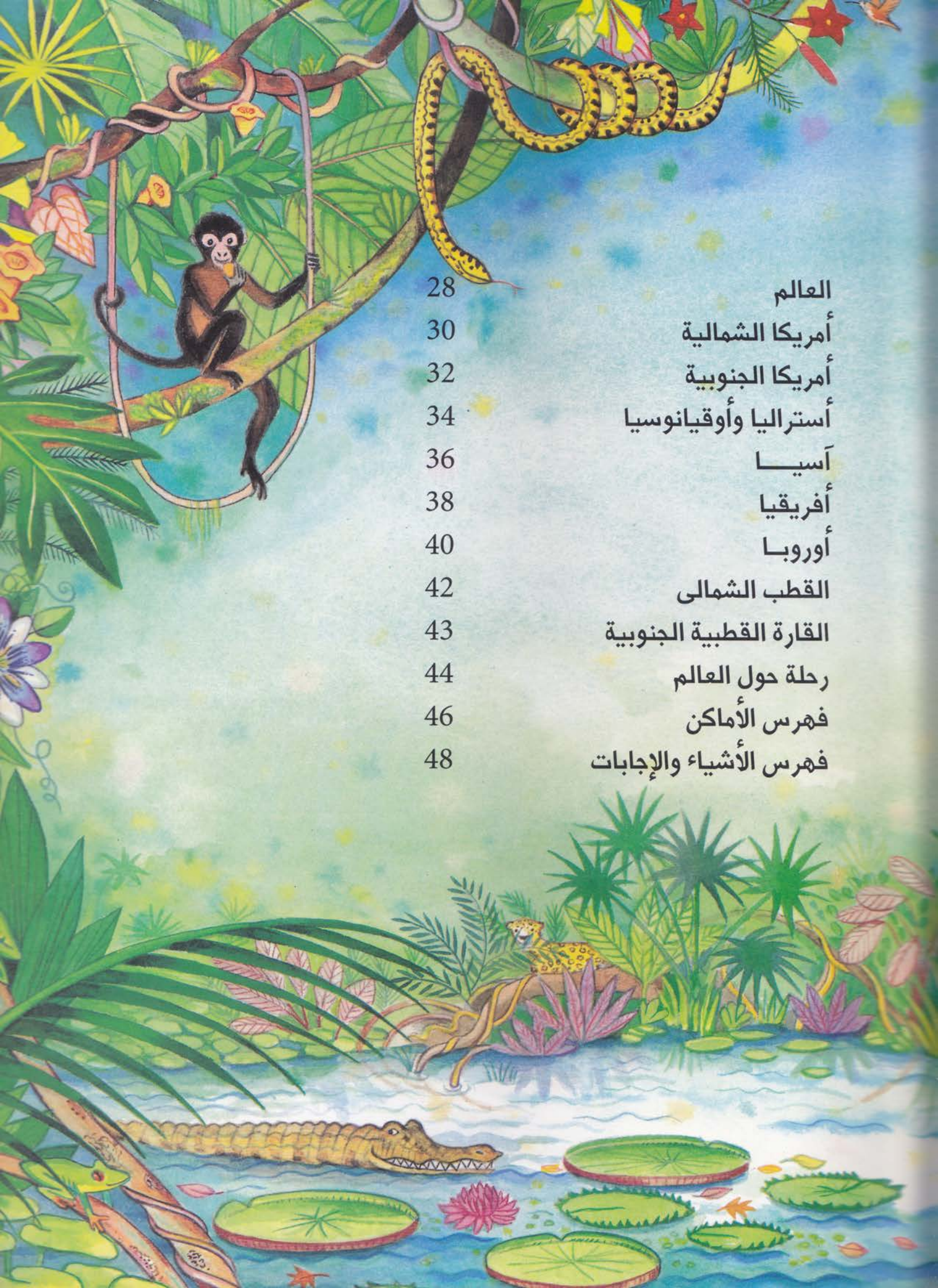

العالم 28
أمريكا الشمالية 30
أمريكا الجنوبية 32
أستراليا وأوقيانوسيا 34
آسيـــا 36
أفريقيا 38
أوروبـا 40
القطب الشمالى 42
القارة القطبية الجنوبية 43
رحلة حول العالم 44
فهرس الأماكن 46
فهرس الأشياء والإجابات 48

الكَــوْن

إن العالم أو الكون الذي نعيش فيه كبير جدا بشكل يصعب أن تتخيله. ولكي تتصوره بشكل أوضح، ابدأ بالأصغر ثم الأكبر.

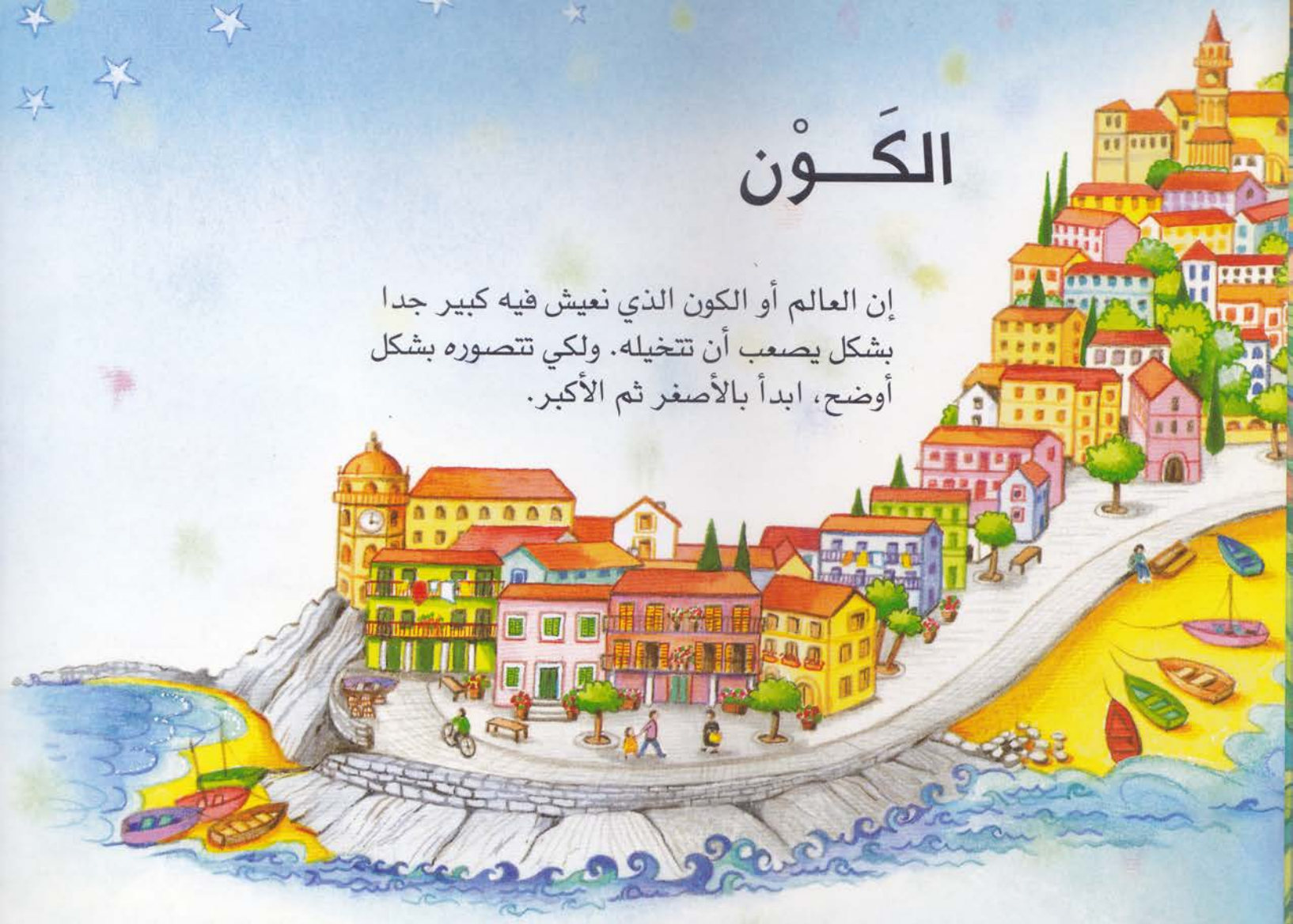

للمدينة شوارع بها بيوت ومحلات

المـدن والقرى

يسكن سكان العالم في أماكن مختلفة ومتنوعة، ولكن الجزء الأكبر من السكان يعيش في بيوت صغيرة أو شقق سكنية في المدن والقرى.

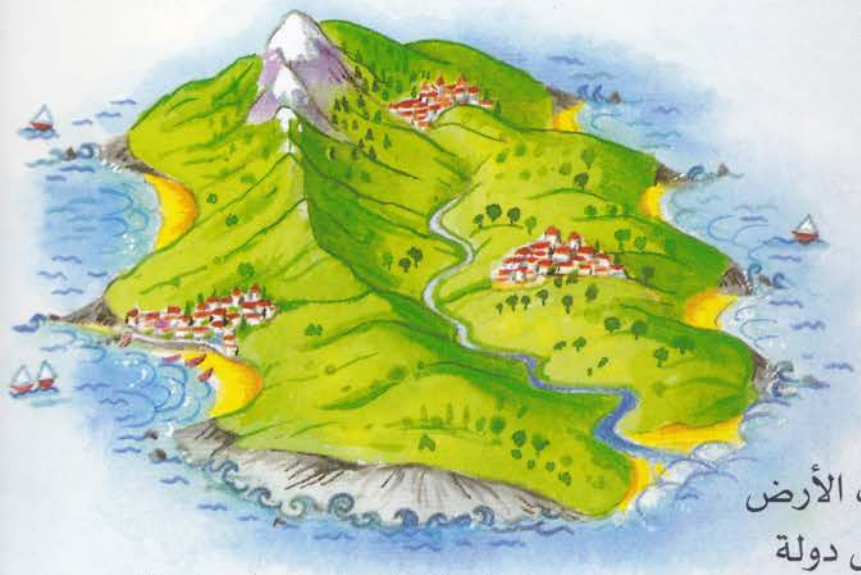

هذه الدولة الصغيرة بها بعض القرى الصغيرة والحقول والجبال والشواطئ

الـدول

إن الأرض أو اليابسة الموجودة في كوكب الأرض مقسمة إلى دول مختلفة. وعادةً تتكون كل دولة من المدن والقرى والمزارع إلى جانب المناطق غير المسكونة.

كوكب الأرض

إن أي دولة من الدول ما هي إلا جزء صغير من الأرض التي يتكون منها كوكبنا. وكوكب الأرض عبارة عن كرة ضخمة من الصخور تسبح في الفضاء، وجزء من هذا الكوكب ماء والجزء الآخر يابسة.

الشمس نجم يشع الضوء والحرارة.

عطارد

الأرض

الزُّهرة

المشتري

المريخ

أورانوس

نبتون

بلوتو

زحل

النظام الشمسي

الأرض هي واحدة من تسعة كواكب تدور حول الشمس. وهذه الكواكب ومعها الشمس هي ما يعرف بالنظام الشمسي. وكوكب الأرض هو الكوكب الوحيد الذي تعيش فيه الحيوانات والنباتات والإنسان.

توضح هذه الصورة الكواكب التسعة

في ليلة صافية يمكنك أن ترى

الكَوْن

تتلألأ بلايين النجوم في الفضاء الواسع، والشمس هي إحدى تلك النجوم، أما الكوكبة أو المجرة فهي مجموعة كبيرة من النجوم. والشمس مثلا، هي جزء من كوكبة اسمها درب اللبانة. والكون هو إجمالي الكوكبات الموجودة في الفضاء.

ما هي الخرائط؟

الخرائط صور توضح شكل الأماكن كما تبدو من أعلى،
وعادةً تبدو الأماكن صغيرة جدا على الخريطة.

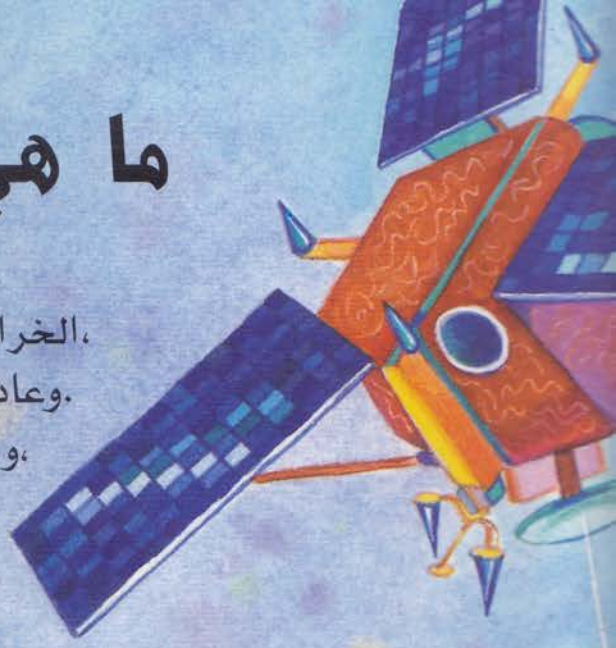

والكتاب الذي يضم داخله الكثير من الخرائط،
مثل هذا الكتاب، يعرف باسم الأطلس.

تستخدم الأقمار الصناعية لالتقاط

رسم الخرائط

رسامو الخرائط عادةً يستخدمون صورا فوتوغرافية مأخوذة من أعلى كي تساعدهم على رسم الخرائط، وهم أيضا يقيسون الأرض ليتعرفوا على مقاس وحدود كل مكان، ولكي يحددوا بُعد الأماكن بعضها عن بعض.

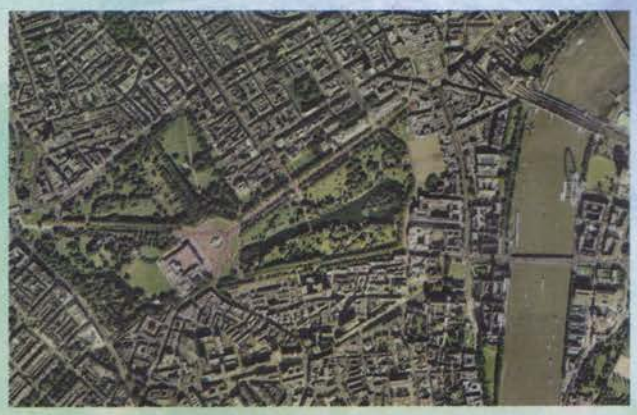

هذه صورة بالأقمار الصناعية لمدينة لندن، عاصمة بريطانيا

ماذا تُبَيِّن الخرائط؟

عندما يقوم رسامو الخرائط برسمها فإنهم عادةً يحرصون على توضيح التفاصيل الأساسية، ولذلك فإنك تجد على معظم الخرائط ظلالا ورموزا وصورا صغيرة لتعطيك معلومات إضافية.

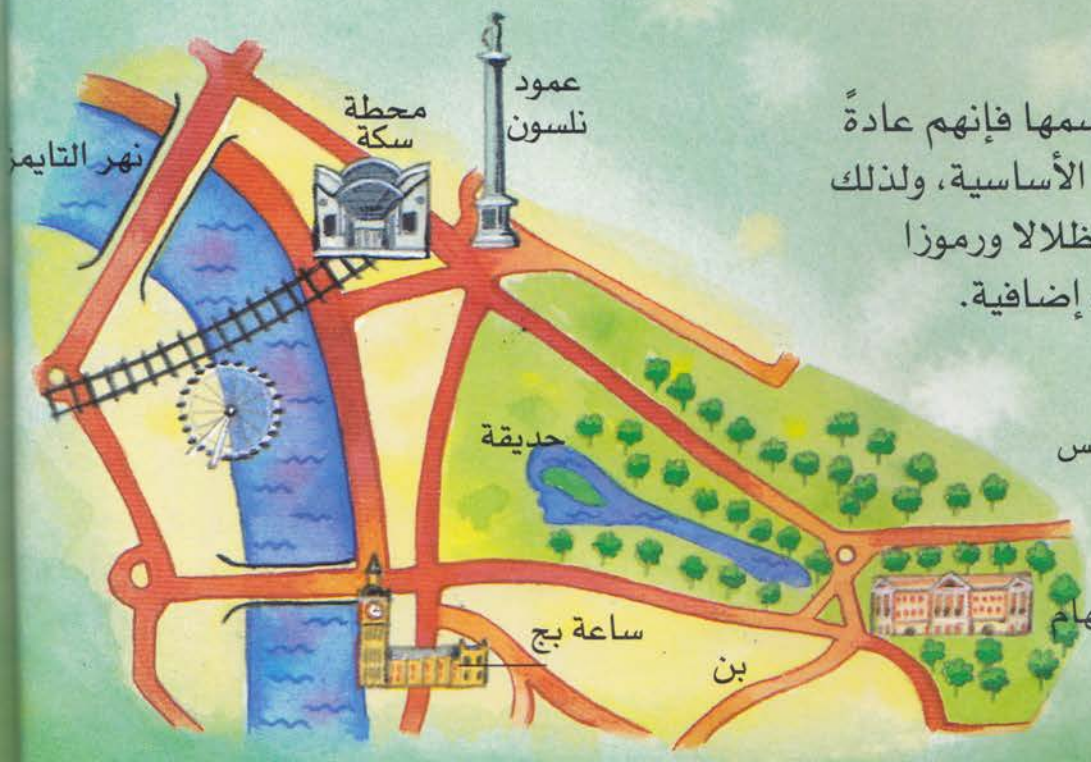

هذه صورة مرسومة يدويا لنفس

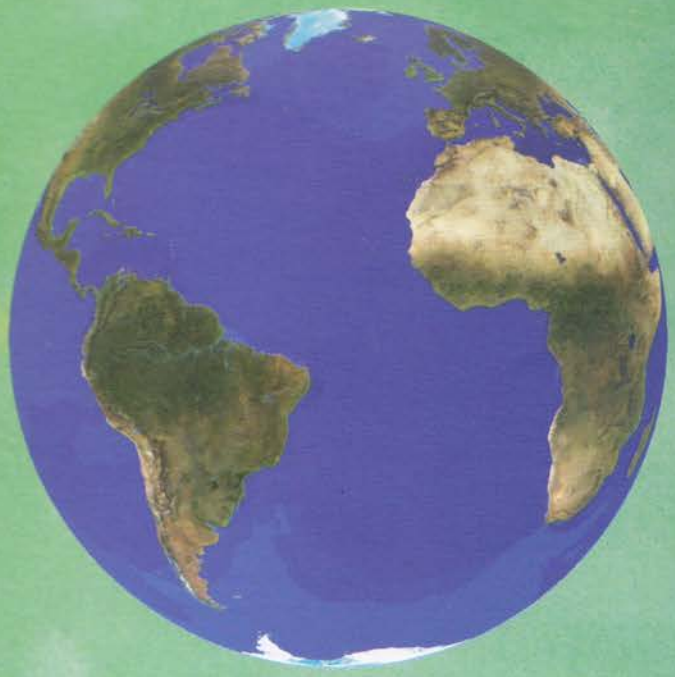

هذه صورة التقطت بالقمر

الأرض المستديرة

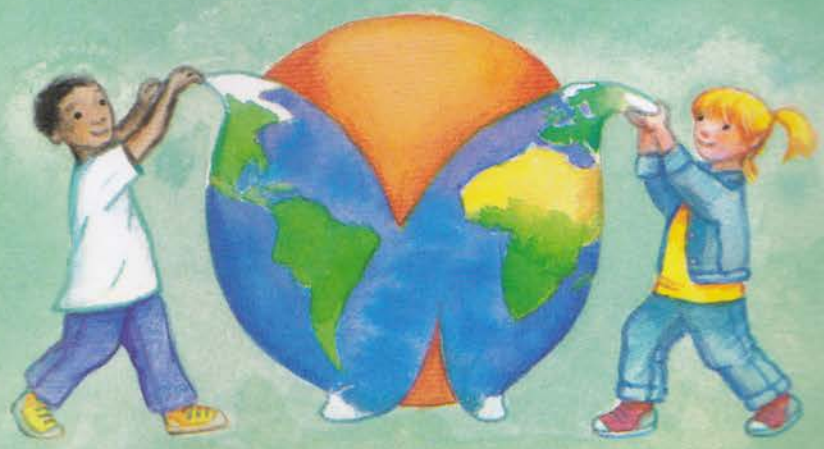

لأن الأرض كروية فإن أي صورة فوتوغرافية لن تبين إلا جهة واحدة منها، ولكي نرى خريطة كاملة للأرض كما تبدو بالفعل فإنه لابد من صنع مجسم مستدير.

الأرض المقشورة!

لوضع خريطة مسطحة للكرة الأرضية يقوم رسامو الخرائط برسم الأرض وكأن سطحها تم تقشيره وفرده!

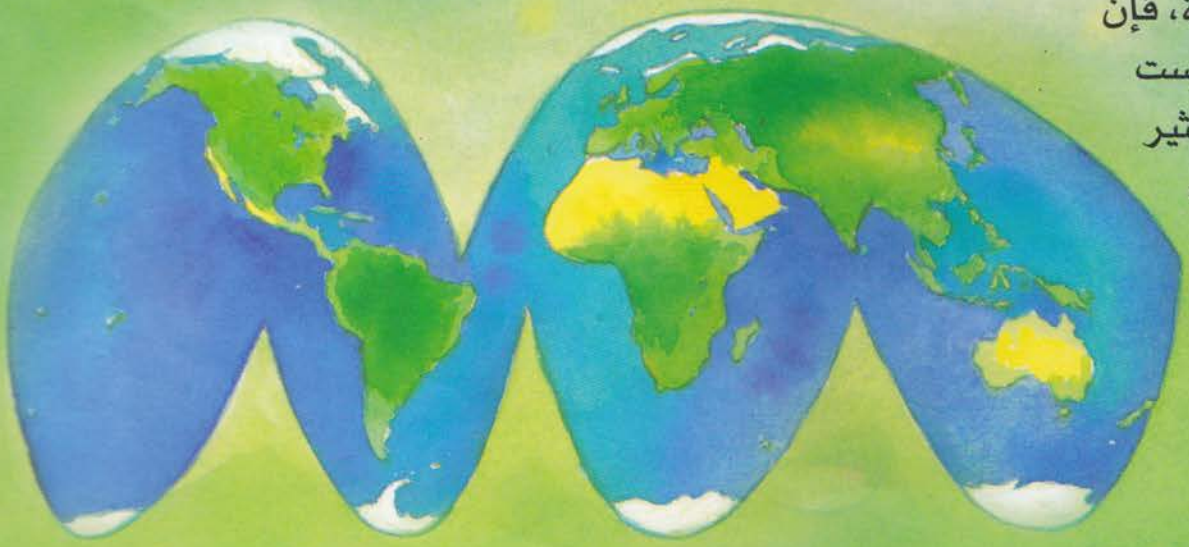

هذه صورة خريطة "مقشورة"، ويمكنك

املأ الفجوات

كما يتضح من الصورة، فإن الخريطة المقشورة ليست ذات فائدة لأن بها الكثير من الفجوات والأجزاء الناقصة، لذلك لابد من ضغط بعض الأجزاء ومد البعض الآخر لرسم خريطة كاملة.

الـــدول والمـــدن

يوجد بالعالم أكثر من 190 دولة، ونقطة التقاء دولة بدولة مجاورة هي ما يعرف باسم الحدود. و في هذا الأطلس تمثل الخطوط المنقطة بنقط حمراء حدود الدول المختلفة.

الحدود

تتشكل حدود بعض الدول بالأنهار أو الجبال، وفي بعض الأحيان يتم تحديد الحدود بالأسوار والحوائط.

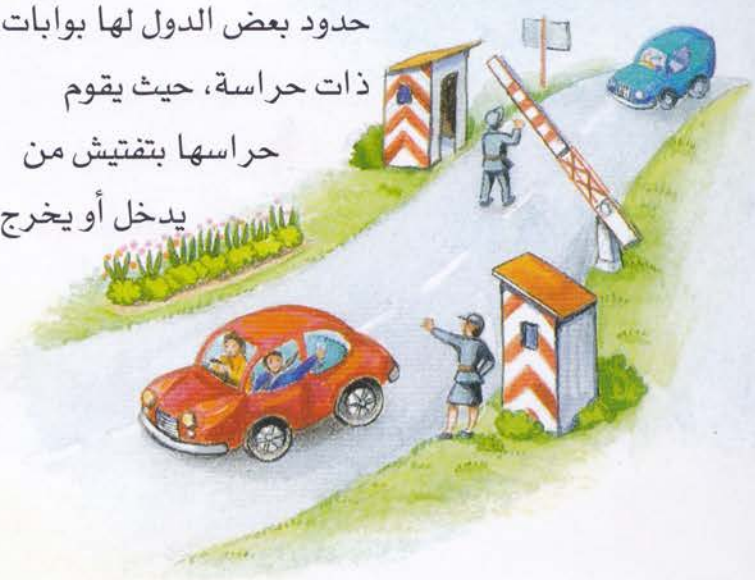

حدود بعض الدول لها بوابات ذات حراسة، حيث يقوم حراسها بتفتيش من يدخل أو يخرج

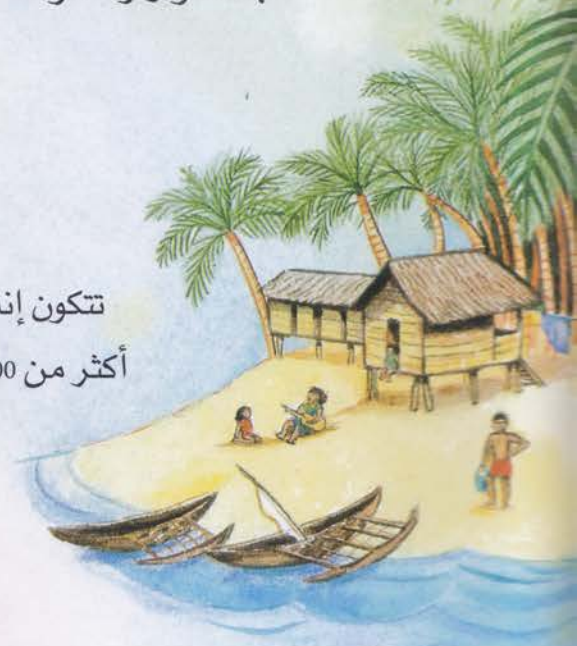

تتكون إندونيسيا من أكثر من 700 جزيرة مثل

مجموعات الجزر

تتكون بعض الدول، مثل الفليبين، من مجموعة جزر، وفي خرائط هذا الأطلس يتم رسم حدود تلك الدول حول المياه المحيطة بالجزر.

ابحث عن المباني التالية على الخرائط المختلفة المنتشرة في هذا الكتاب:

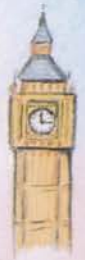

ساعة بج بن

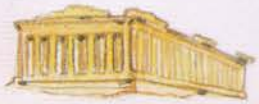

مبنى الإلهة بارثينون

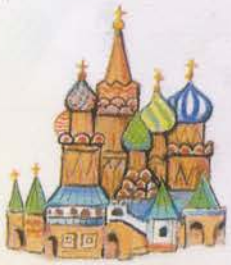

كاتدرائية القديس باسيل

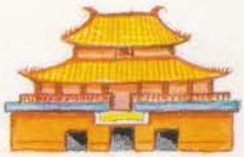

المدينة المحرمة

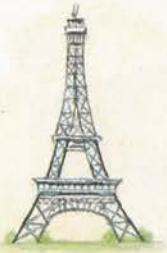

برج

المدن الكبيرة

عادة تكون المدن الكبيرة مزدحمة جدا بالسكان، ولذلك نجد أن السكان يعملون ويعيشون في مباني شديدة الارتفاع تعرف باسم ناطحات السحاب. ومواقع المدن الكبيرة على الخرائط موضحة بنقطة سوداء مثل هذه النقطة ●.

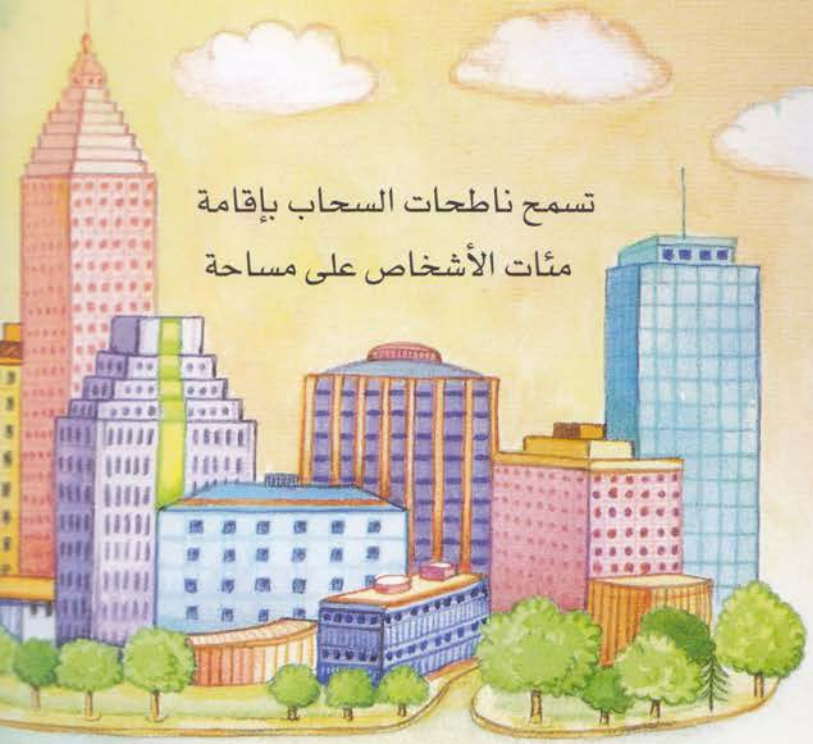

تسمح ناطحات السحاب بإقامة مئات الأشخاص على مساحة

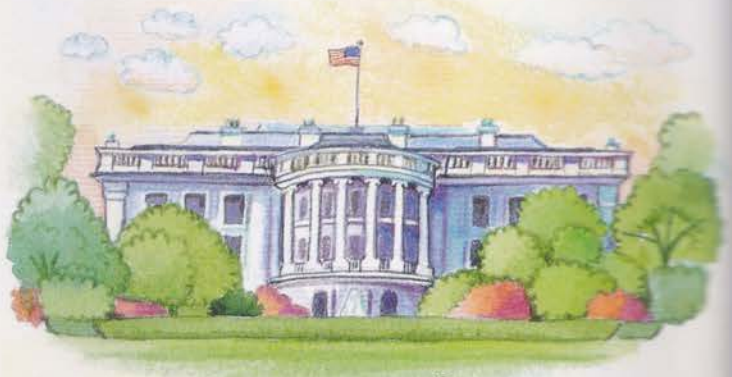

هذا رسم للبيت الأبيض في مدينة واشنطن. إن الرئيس

عواصم الدول

الأشخاص المسئولون عن الدولة يعملون في مدينة تعرف باسم العاصمة، ومعظم العواصم يوجد بها مبانٍ وعمائر ضخمة وفاخرة. وفي هذا الأطلس توضح المربعات السوداء أماكن العواصم ■.

الحفلات والمهرجانات

في بعض المدن، تتم إقامة حفلات عامة في الشوارع يطلق عليها الكرنفالات، وفي هذه الكرنفالات أو المهرجانات يلبس السكان ملابس تنكرية ملونة ومبهجة ويرقصون في الشوارع.

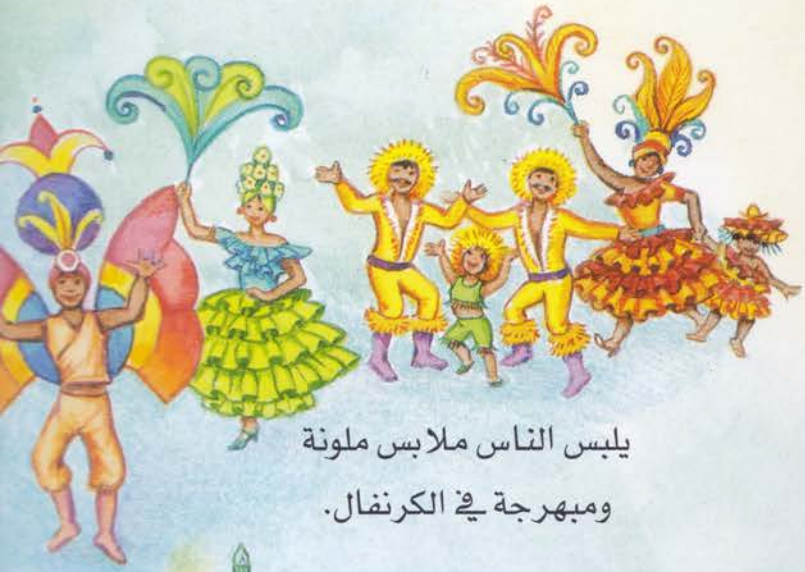

يلبس الناس ملابس ملونة ومبهرجة في الكرنفال.

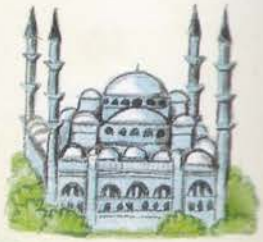

الجامع الأزرق

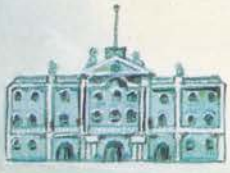

القصر الشتوي في سان بيترسبورج

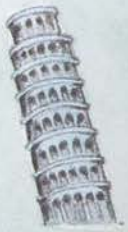

برج بيزا المائل

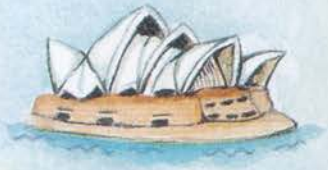

دار أوبرا مدينة سيدني

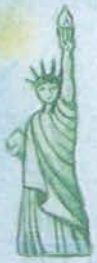

تمثال الحرية

الناس على الأرض

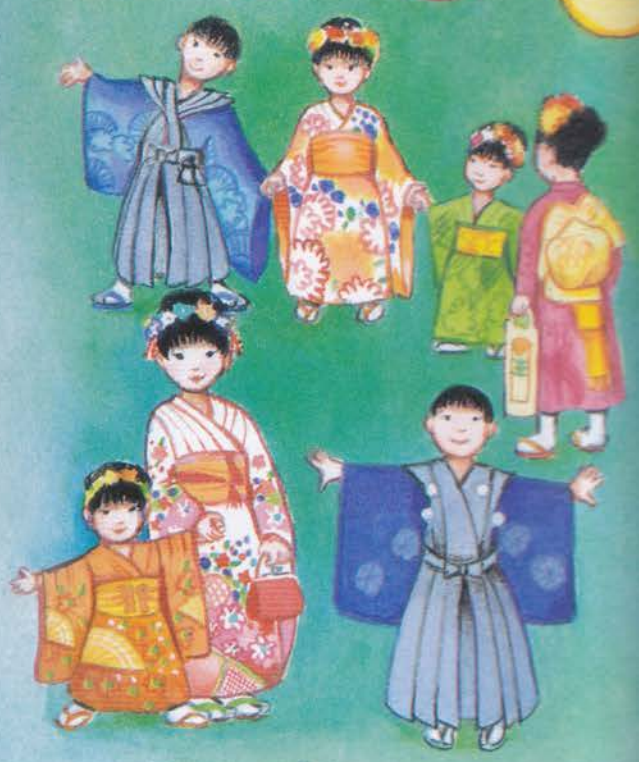

يرتدي الأطفال اليابانيون الكيمونو في الأعياد والمناسبات.

يعيش الملايين من السكان في كافة أنحاء الأرض، وفي المناطق المختلفة من الأرض قد يختلف السكان من حيث الشكل والملابس واللغة وأيضا التصرفات، والسكان في دولةٍ ما هم شعب تلك الدولة.

ملابس خاصة

في بعض الأماكن والمناسبات الخاصة يرتدي الناس ملابس تقليدية تشبه ملابس أجدادهم القدماء، وتعرف هذه الملابس باسم الأزياء القومية.

الأديان والمعتقدات

يؤمن معظم سكان العالم إما بدين من الأديان السماوية أو بمعتقدات وتعاليم وقيم ديانات أخرى. والديانات السماوية هي اليهودية والمسيحية والإسلام. أما المعتقدات الأخرى فمنها البوذية المنتشرة في الصين، والهندوسية المنتشرة في الهند. ومعظم الأديان لها أماكن مخصصة للصلاة تعرف باسم دور العبادة، مثل المسجد للمسلمين والكنيسة للمسيحيين.

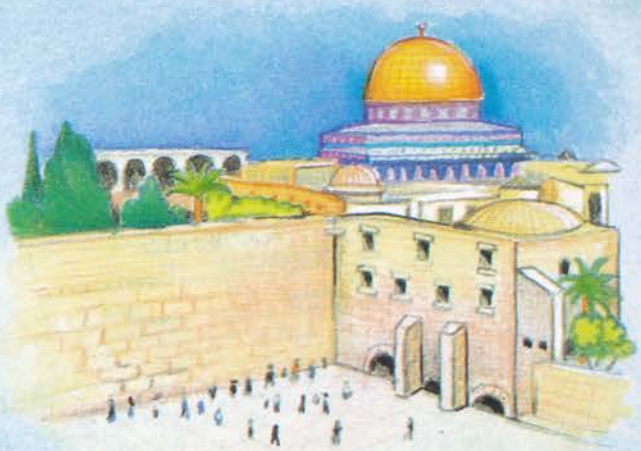

مدينة القدس لها مكانة خاصة عند المسلمين

ابحث عن هؤلاء على الخرائط:

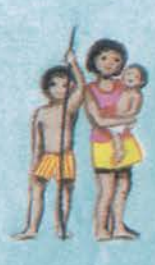

قبائل جواراني

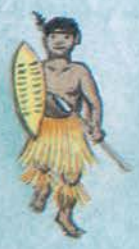

راقص الزولو

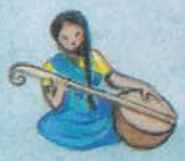

عازفة آلة السيتار

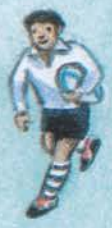

لاعب راجبي

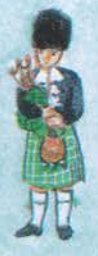

عازف المزمار

الموسيقى والرقص

الكثير من الدول لها أسلوب في الموسيقى والرقص خاص بها، كما أن بعض البلاد لها آلات موسيقية تقليدية خاصة بها وحدها.

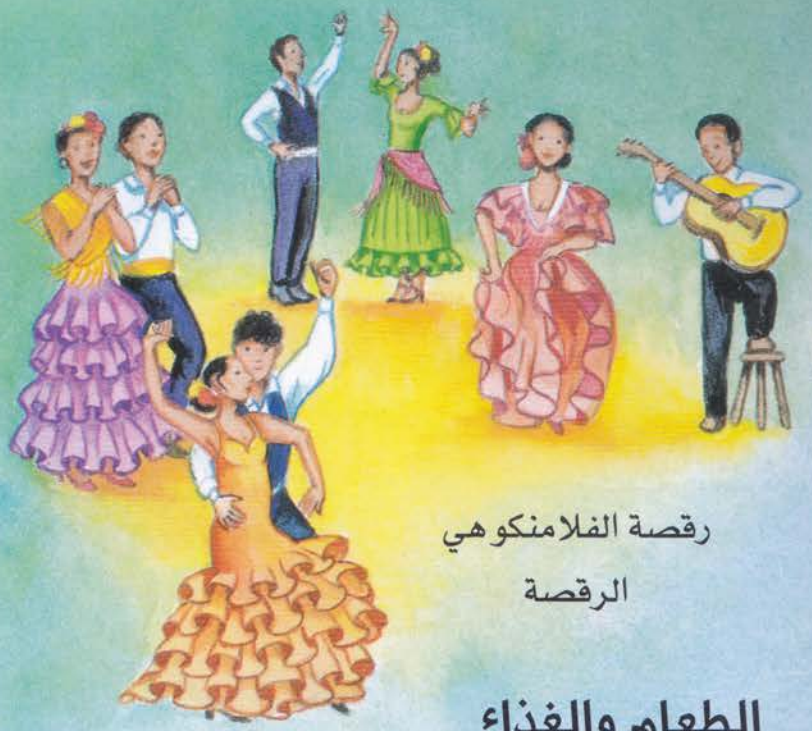

رقصة الفلامنكو هي الرقصة

الطعام والغذاء

سكان العالم يأكلون أنواعا وأشكالا عديدة من الأطعمة، كما أن طريقة طبخ الطعام تختلف من بلد إلى بلد، ويتم نقل الطعام عبر مسافات بعيدة حتى يتعرف سكان العالم على ما يأكله الناس حول العالم.

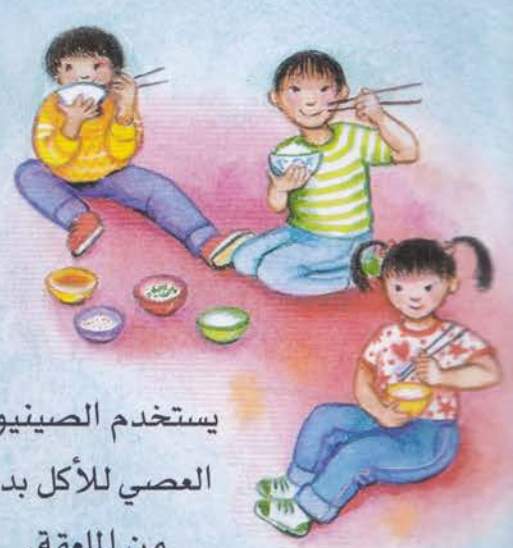

يستخدم الصينيون العصي للأكل بدلا من الملعقة.

اهتمامات مشتركة

برغم وجود اختلافات كثيرة بين الشعوب إلا أنه توجد بينهم أيضا أشياء مشتركة، وفي العصر الحديث - مع انتشار التليفزيون والتليفونات والإنترنت - أصبح من السهل تبادل الأفكار بين الناس بعضهم وبعض

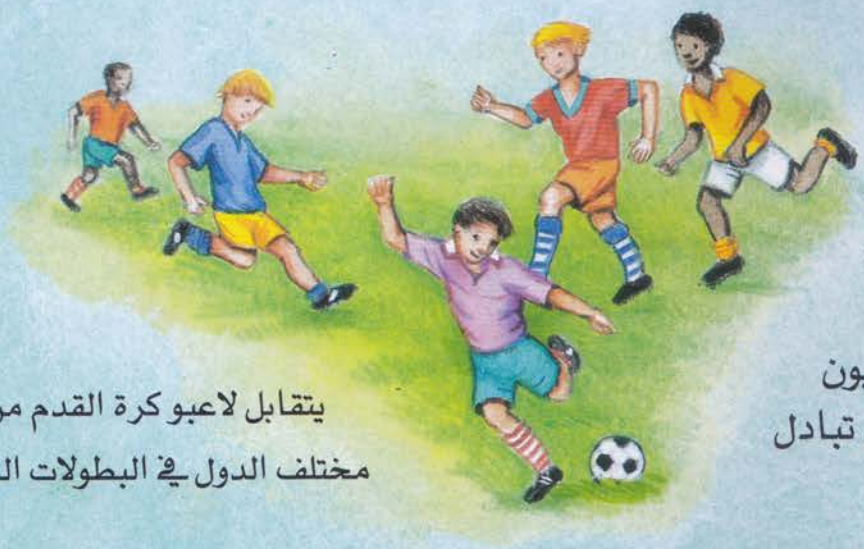

يتقابل لاعبو كرة القدم من مختلف الدول في البطولات الدولية.

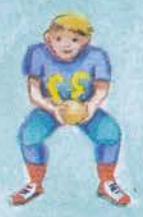

لاعب كرة القدم الأمريكية

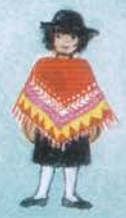

فتاة ترتدي البونشو

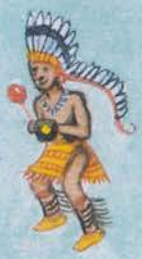

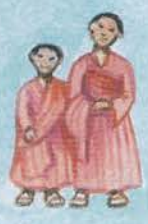

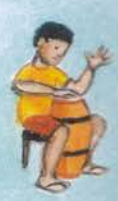

السّفر والتَّنَقُّل

توجد طرق كثيرة للانتقال من مكان إلى مكان آخر، ويمكننا السفر عن طريق البر أو البحر أو الطيران، وبالطبع فإن بعض وسائل السفر أسرع من غيرها.

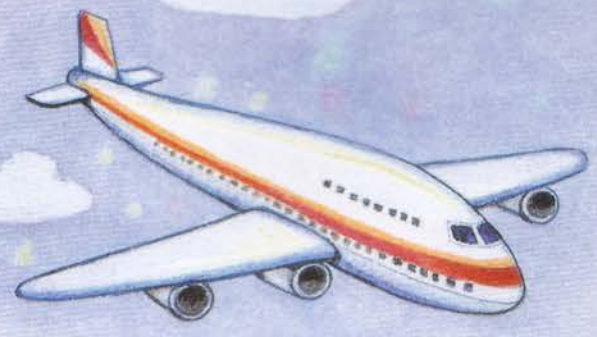

الطائرة الچامبو النفاثة تسع

المسافات الطويلة

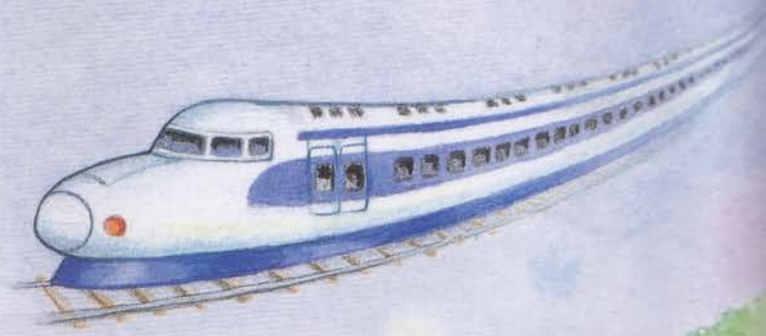

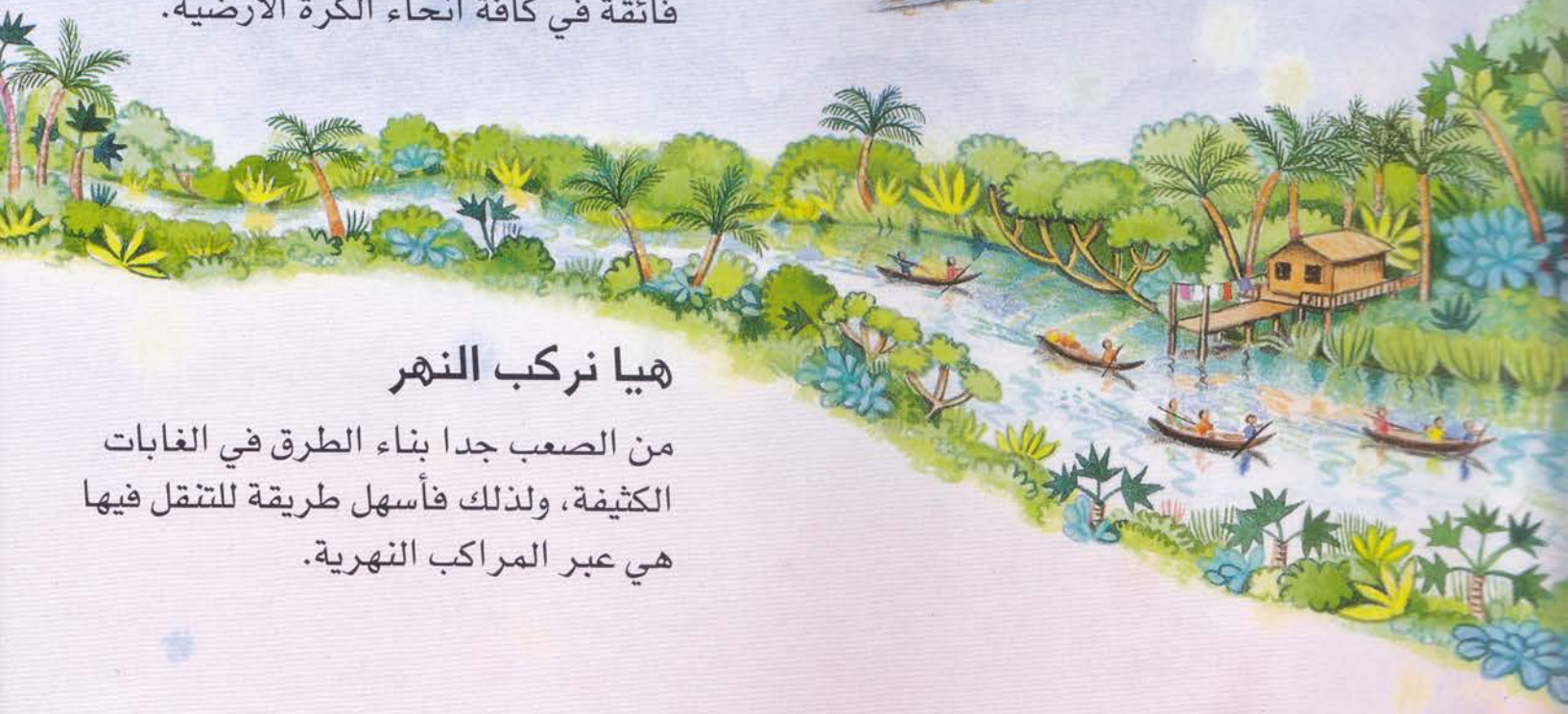

الطائرات والقطارات تحمل عددا كبيرا من الركاب في الرحلة الواحدة، وهي وسائل مواصلات تقوم برحلات طويلة وبسرعة فائقة في كافة أنحاء الكرة الأرضية.

هيا نركب النهر

من الصعب جدا بناء الطرق في الغابات الكثيفة، ولذلك فأسهل طريقة للتنقل فيها هي عبر المراكب النهرية.

ابحث عن هذه الأشياء على الخرائط:

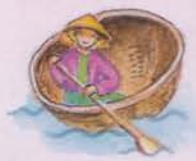

مركب على شكل سلة

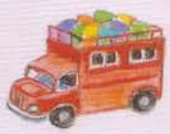

شاحنة صحراوية

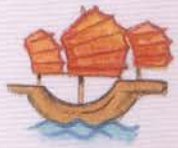

سفينة صينية

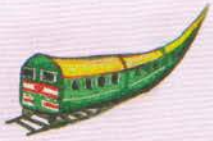

قطار سيبيريا السريع

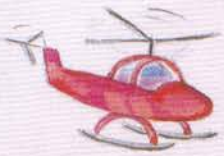

هليكوبتر

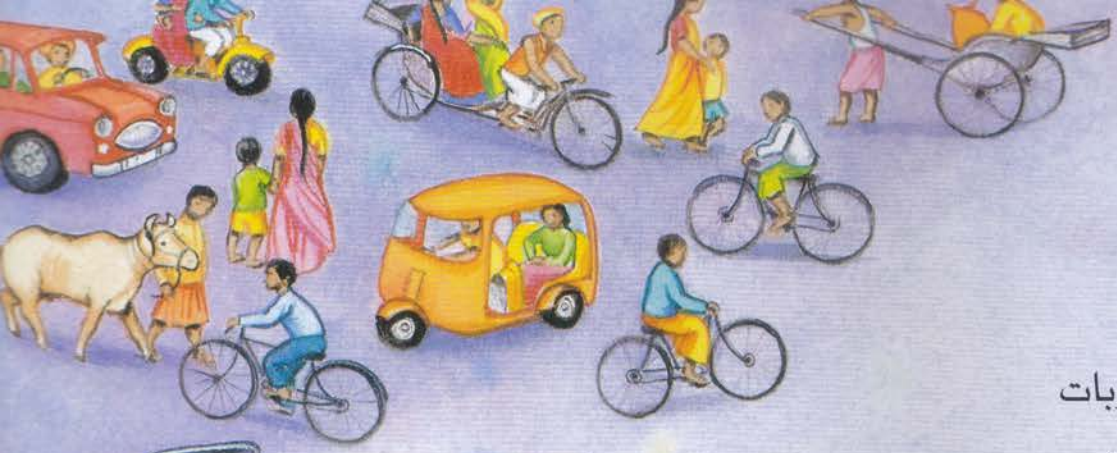

قوة الدواسة

شوارع الهند والصين مزدحمة بالسكان، ولذلك فإن الكثير من سكانها يتنقلون بالدراجات وعربات صغيرة تعرف باسم "الريكشو".

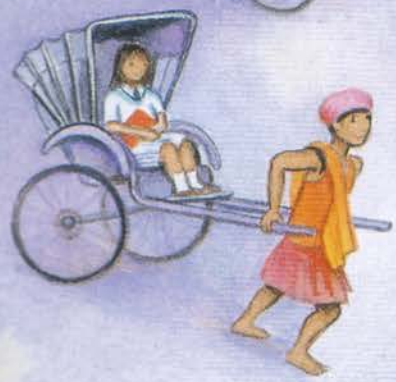

تتحرك "الريكشو" بواسطة سائق قد يمشي على قدميه أو يركب دراجة. وتتميز "الريكشو"

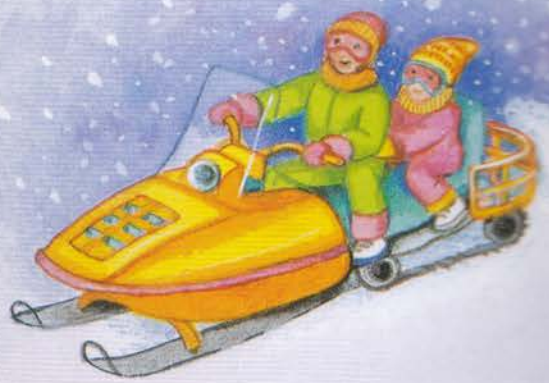

يركب الأطفال المزلاج الكهربائي في مناطق سقوط الثلوج.

رحلات باردة جدا

في مناطق سقوط الثلج يستخدم السكان عربات خاصة للتنقل، وتلك العربات لها مزلاجان بدلا من الإطارات حتى تنزلق بسهولة على الجليد.

مدينة الماء

القناة هي نهر صنعه الإنسان، وفي مدينة فينيسيا الإيطالية توجد قنوات بدلا من الشوارع، ولذلك يستخدم السكان هناك مراكب صغيرة للتنقل داخل المدينة.

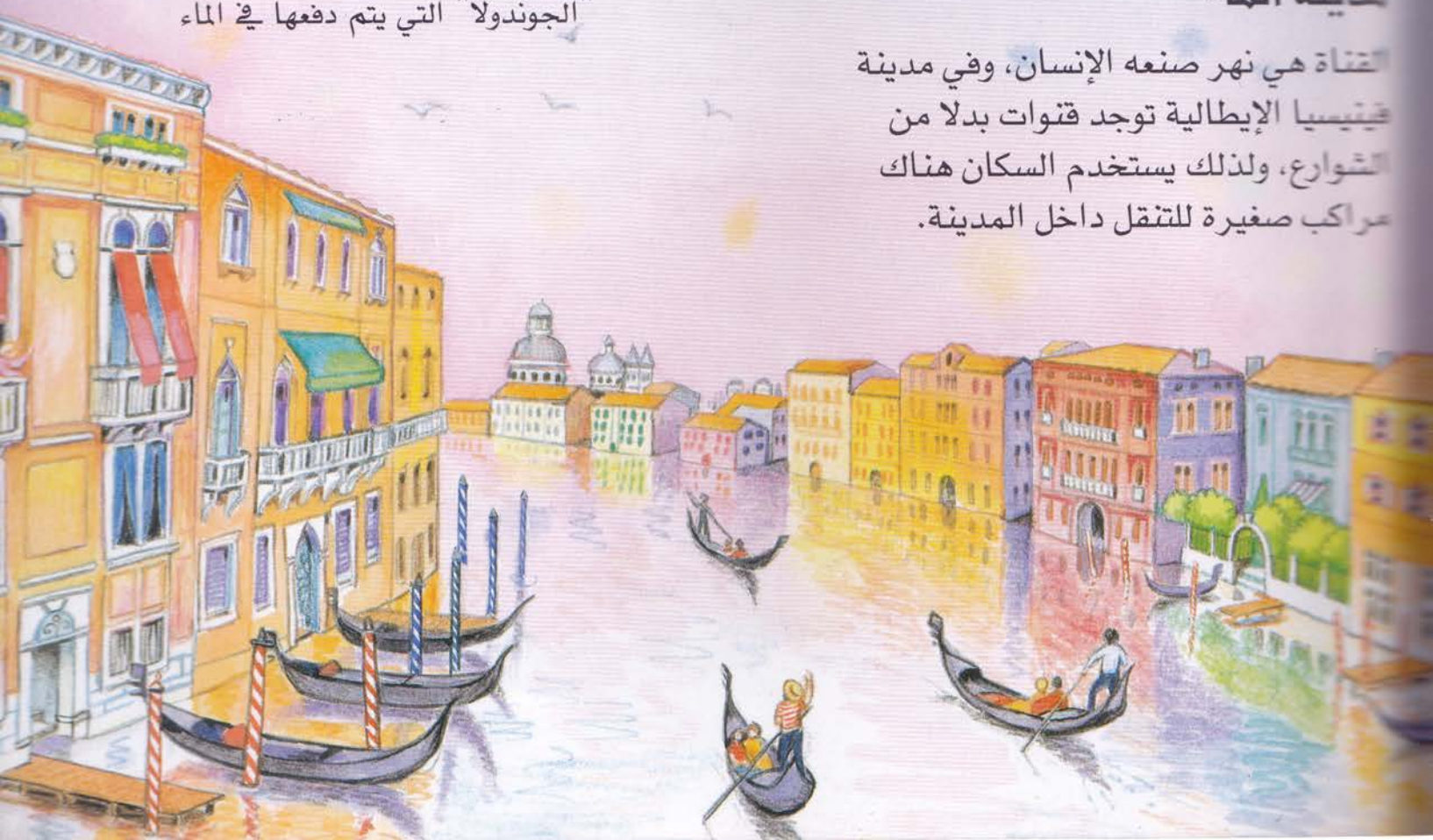

تشتهر مدينة فينيسيا بمركب "الجوندولا" التي يتم دفعها في الماء

الثلـــج والجليـــد

الأجزاء البيضاء الموجودة على خرائط هذا الأطلس تمثل المناطق التي تغطيها الثلوج.
وأبرد منطقتين في الكرة الأرضية هما القطب الشمالي والقارة القطبية الجنوبية المعروفة باسم "أنتاركتيكا".

طائر النورس القطبي يقضي نصف السنة في القطب الشمالي والنصف الآخر

القُطْبَـــان

القطب الشمالي هو المنطقة الواقعة في أقصى شمال الكرة الأرضية، فمن هناك تكون أي حركة في اتجاه الجنوب أما القطب الجنوبي فهو بالطبع في أقصى جنوب الأرض.

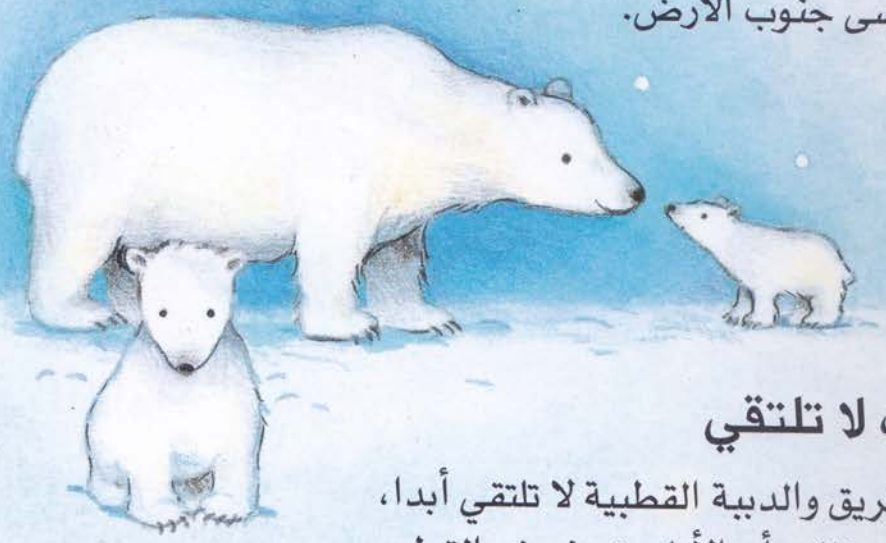

الدب القطبي له

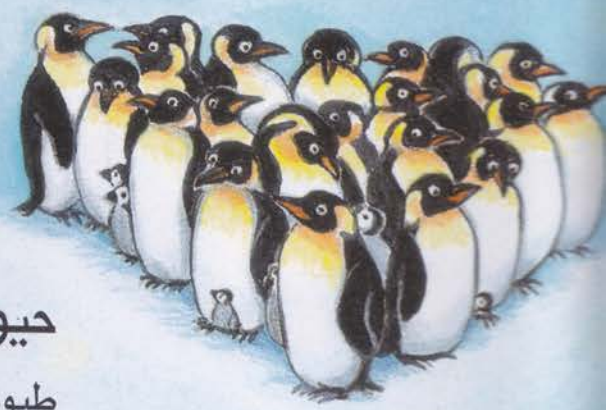

تحتشد طيور البطريق وتتجمع لتتدفأ.

حيوانات لا تلتقي

طيور البطريق والدببة القطبية لا تلتقي أبدا، والسبب في ذلك أن الأولى تعيش في القطب الجنوبي، والثانية في القطب الشمالي.

ابحث عن هؤلاء على الخرائط:

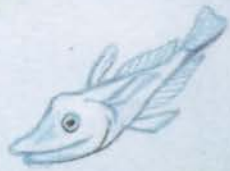

سمك الجليد

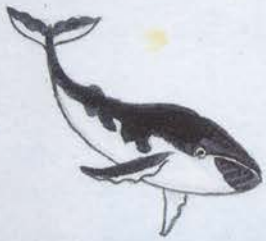

الحوت الأحدب

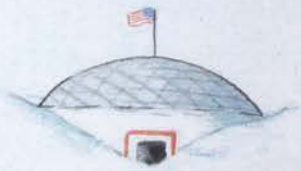

محطة أبحاث أمريكية

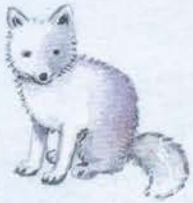

ثعلب قطبي

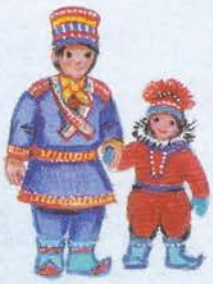

قبائل

الاحتفاظ بالدفء

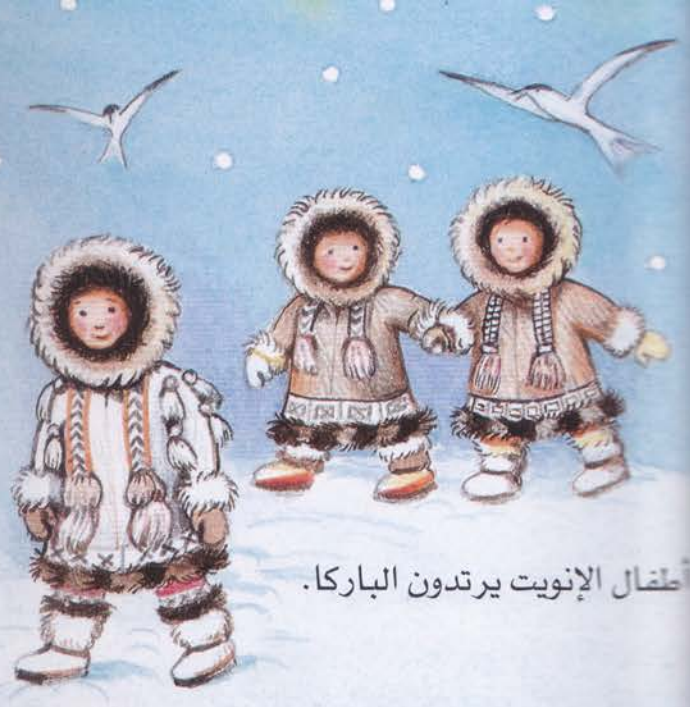

سكان المناطق المتجمدة يحتاجون لملابس خاصة تحميهم من البرد الشديد أو الصقيع. والإنويت والإسكيمو الذين يعيشون في القطب الشمالي يرتدون سترات سميكة اسمها "الباركا".

أطفال الإنويت يرتدون الباركا.

العِلْم وسط الثلوج

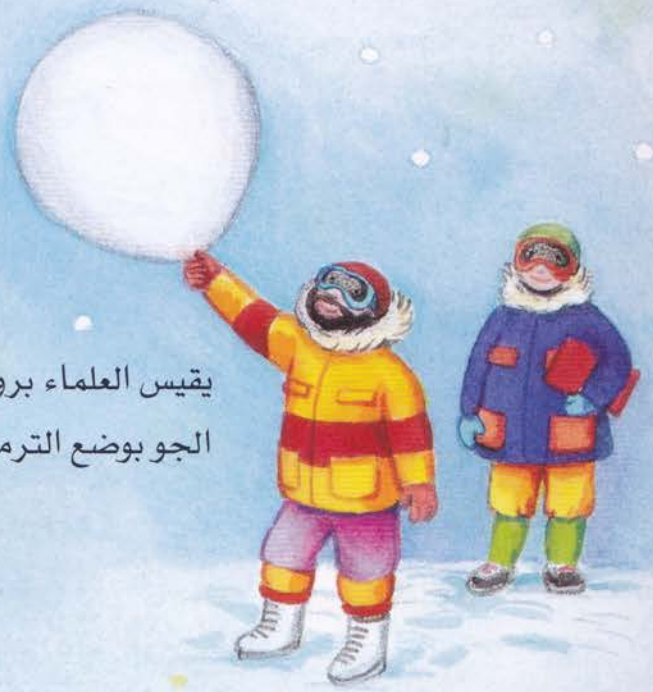

القارة القطبية الجنوبية جزيرة كبيرة شديدة البرودة ليس بها سكان إلا العلماء الذين أتوا من بلاد مختلفة للعمل في محطات الأبحاث لدراسة المناخ وحيوانات المنطقة.

يقيس العلماء برودة الجو بوضع الترمومتر

كسّارات الثلج هي سفن ضخمة وثقيلة تستخدم في تكسير المحيطات المتجمدة

البحر المتجمد

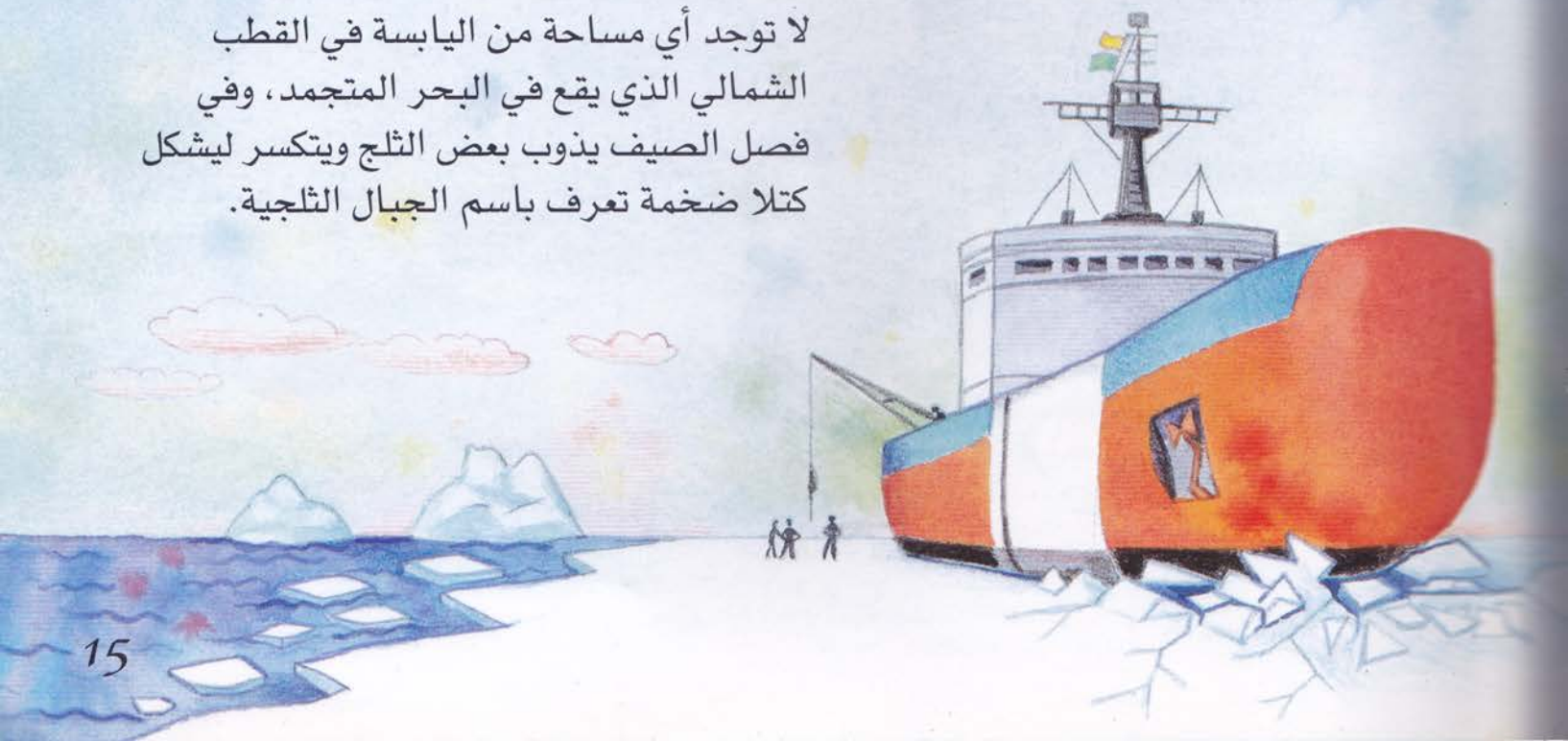

لا توجد أي مساحة من اليابسة في القطب الشمالي الذي يقع في البحر المتجمد، وفي فصل الصيف يذوب بعض الثلج ويتكسر ليشكل كتلا ضخمة تعرف باسم الجبال الثلجية.

الصحـــــارى

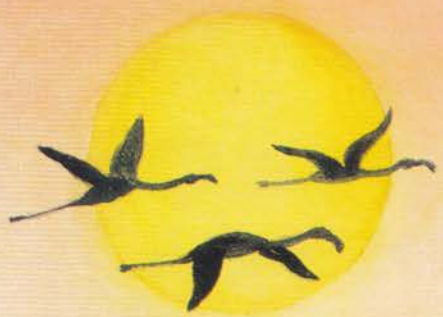

طيور النحام تطير فوق

الأجزاء والمساحات الصفراء الموجودة على الخرائط تمثل الصحاري. والصحاري هي مناطق جافة، وتكون إما رملية أو صخرية، والجو الصحراوي حار جدا أثناء النهار وبارد أثناء الليل.

صحارى قياسية

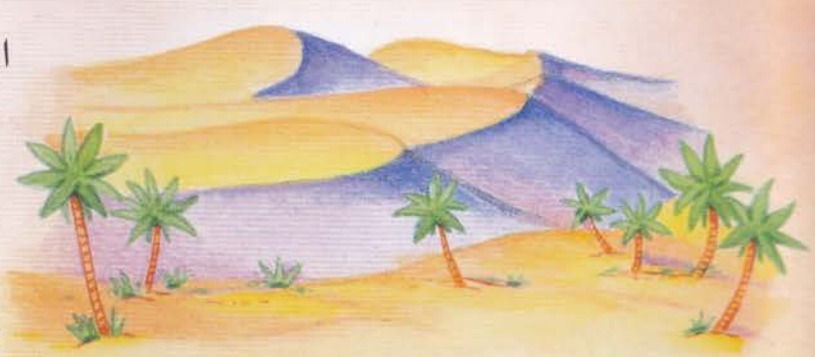

الصحراء الكبرى في شمال أفريقيا هي أكبر صحراء في العالم، وهي الأشد حرارة. أما الصحراء الأكثر جفافا في العالم فهي صحراء أتاكاما في دولة شيلي، حيث إن الأمطار لم تسقط على بعض أجزائها منذ أكثر من 400 عام!!

في الصحراء الرملية، تحرك الرياح الرمال من على التلال لتكون كثبانا

الواحة

الواحة هي مكان وسط الصحراء يوجد به ماء، ولذلك فإن الأشجار تنمو في الواحات، ويمكن للإنسان والحيوان السكن فيها.

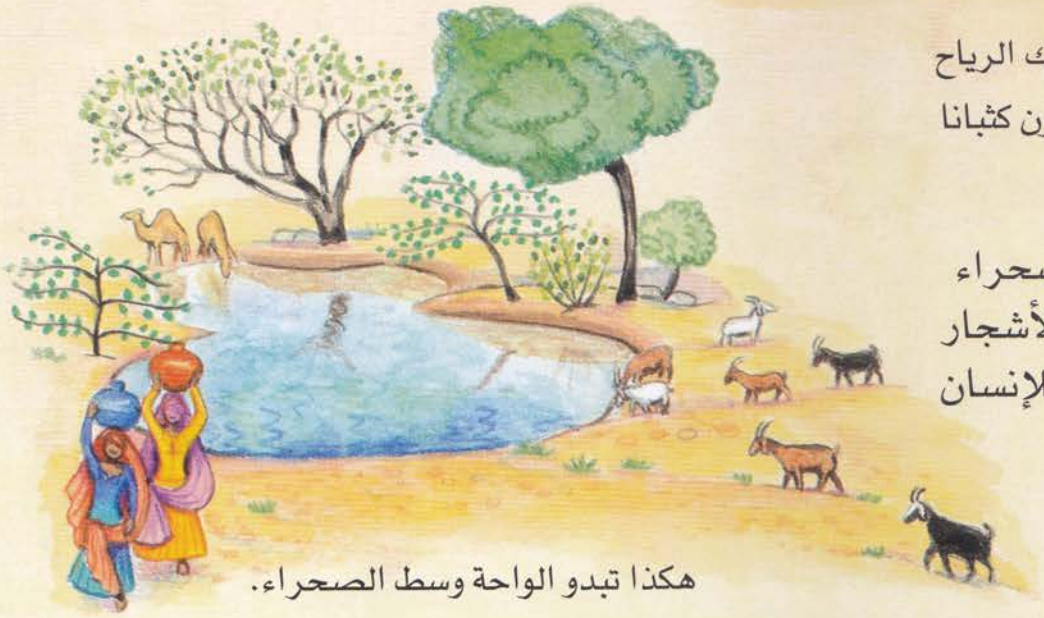

هكذا تبدو الواحة وسط الصحراء.

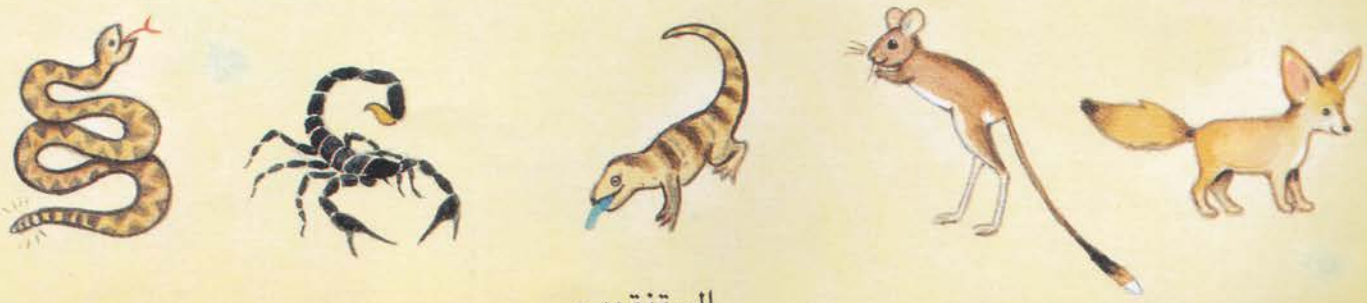

ابحث عن هذه الحيوانات على الخرائط:

ثعلب الفنك الإفريقى — اليربوع — السقنقور ذو اللسان الأزرق — العقرب — الحية

حيوانات عطشانة

الجمال أوالإبل تستطيع شرب كميات كبيرة من المياه دفعة واحدة، ثم تظل مدة أسبوع كامل دون أن تشرب، وبالطبع فهذه الميزة تجعلها مؤهلة للحياة في الصحراء.

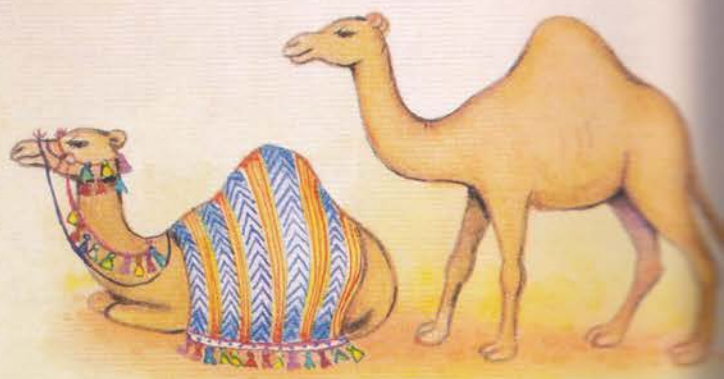

تغلق الجمال فتحات أنوفها

نباتات صامدة

تستطيع النباتات الصحراوية التأقلم على الحياة في تلك الأماكن الجافة بطرق مختلفة.

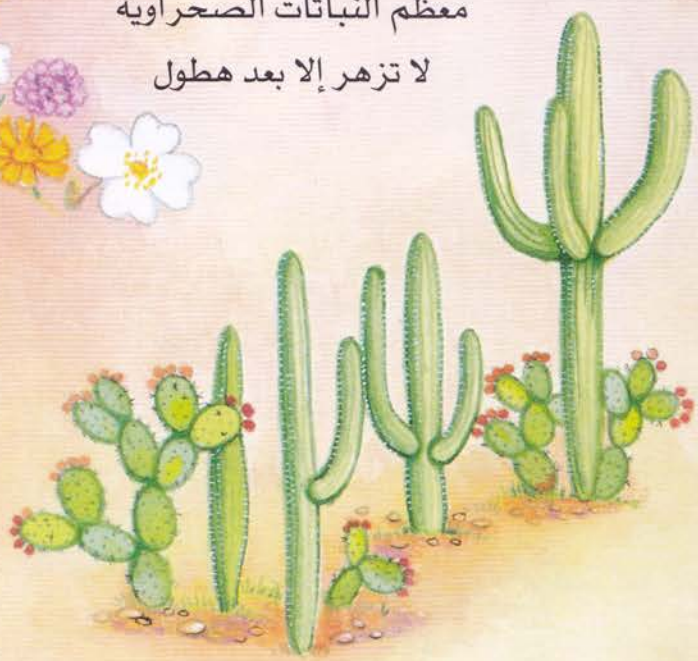

معظم النباتات الصحراوية لا تزهر إلا بعد هطول

سكان الصحراء

الكثير من سكان الصحراء لا يستقرون في مكان واحد، بل يتنقلون مع حيواناتهم بحثا عن الماء والطعام.

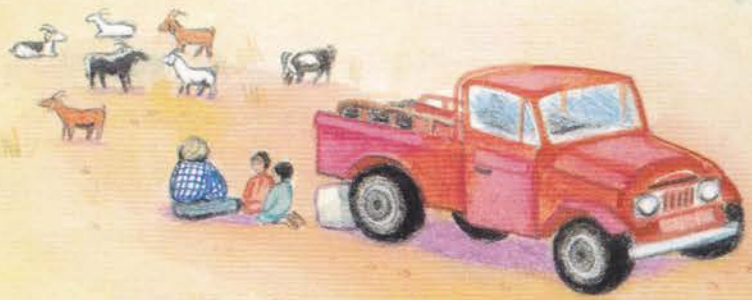

البدو هم سكان الصحراء، وبعضهم يسكن خيامًا كتلك

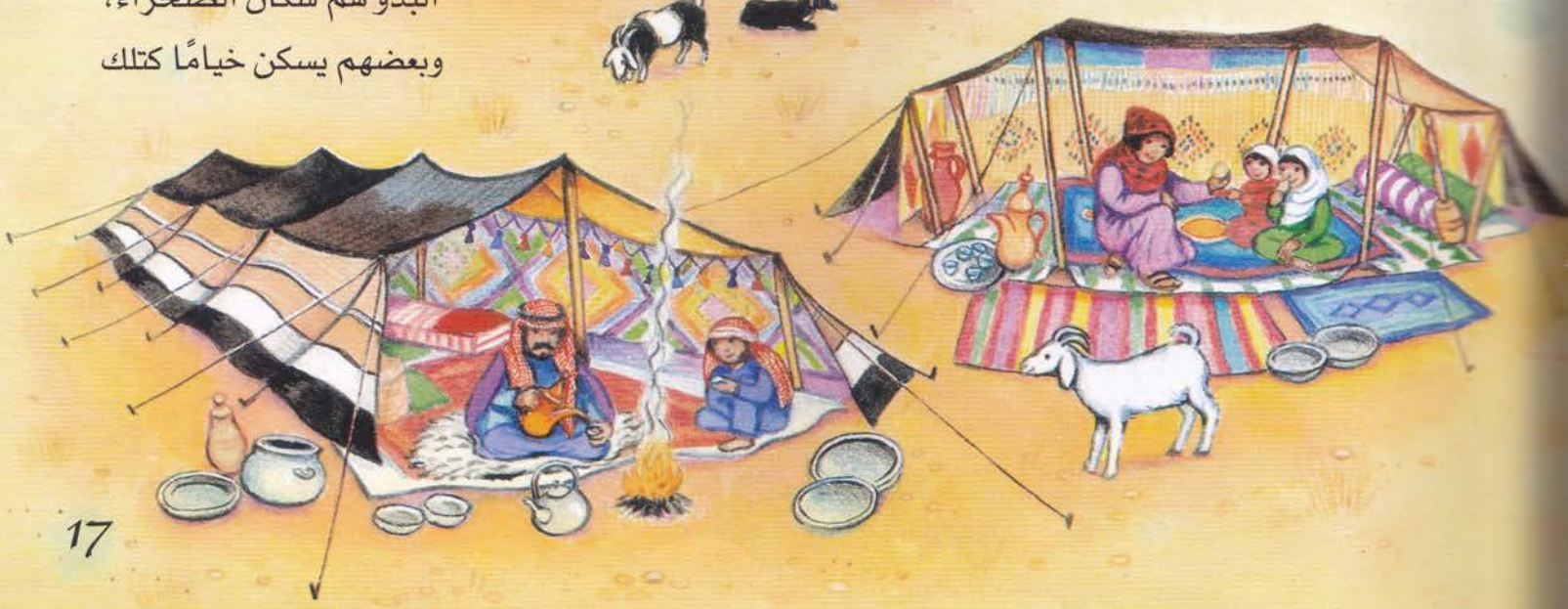

السهول العشبية

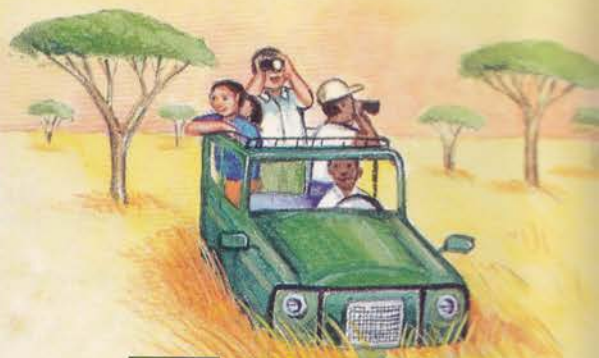

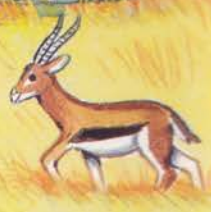

السهول العشبية هي مساحات منبسطة مفتوحة ينمو فيها الكثير من الأشجار المتناثرة والحشائش والعشب، وقد تم تحديد مواقعها على الخرائط بالظلال الخضراء. وتختلف أنواع العشب من منطقة إلى أخرى في العالم.

رحلات السفاري

السهول العشبية المنتشرة في أفريقيا يطلق عليها اسم السفانا. و في موسم الصيف والجفاف يكون العشب جافا ذهبي اللون، ويقوم السائحون برحلات اسمها "السفاري" لمشاهدة الحيوانات البرية المتنوعة.

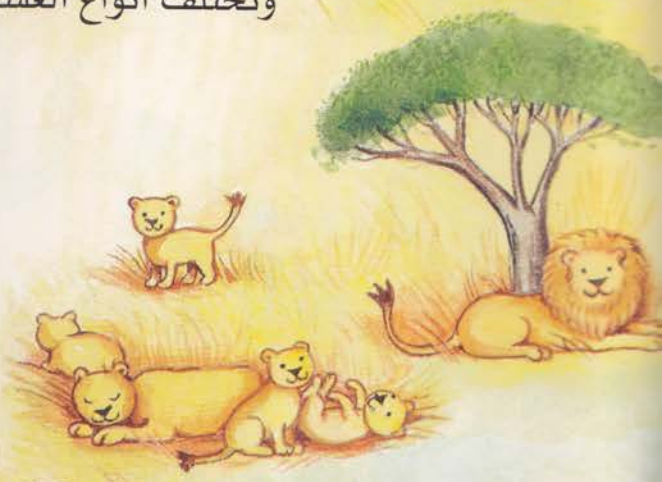

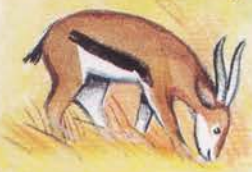

الأسود تقضي معظم أوقاتها في الراحة.

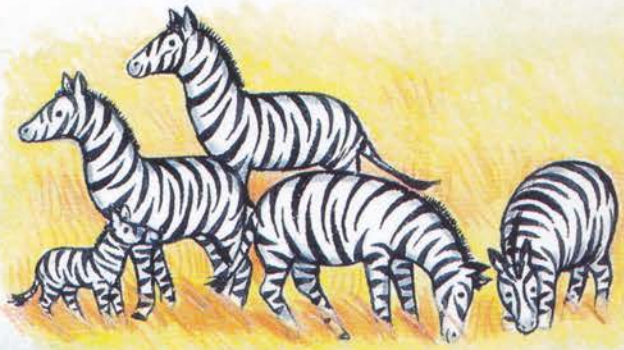

آكلة الأعشاب

تعيش الكثير من حيوانات السفانا، مثل الحمير الوحشية والظباء، على أكل الأعشاب وأوراق الشجر. وهي تتحرك وتعيش في جماعات لتكون في مأمن من الحيوانات المفترسة، مثل الأسود.

ابحث عن الحيوانات التالية على الخرائط:

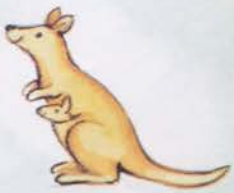

حيوان الكنجرو

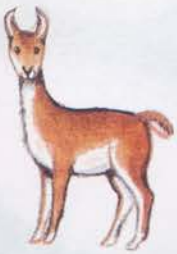

لاما الغوناق

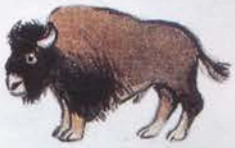

جاموس وحشي

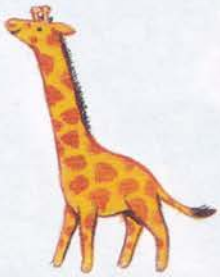

زرافة

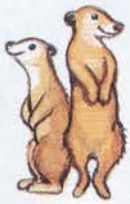

نموس

الحشائش الخضراء

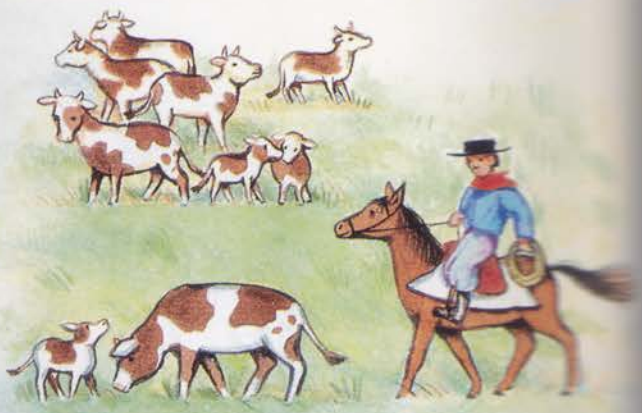

في شمال أوروبا وفي نيوزيلندا يكون المناخ باردا وممطرا معظم الوقت، ولذلك فالحشائش هناك كثيفة وخضراء، مما يجعلها طعاما لذيذا للأبقار والماشية.

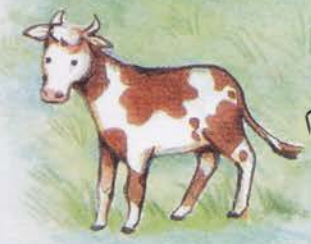

رعاة البقر في أمريكا الجنوبية معروفون باسم "جاوشو".

زراعة السهول العشبية

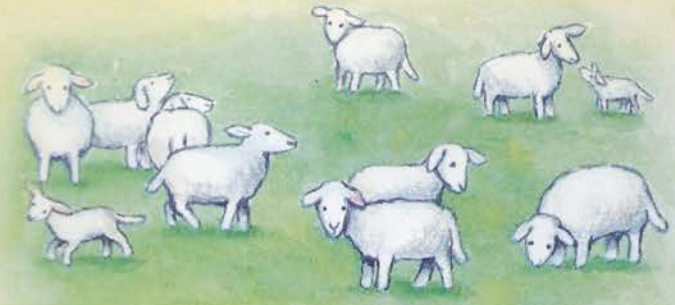

معظم القمح والذرة في العالم يُزرع في السهول العشبية في روسيا وأمريكا الشمالية، ويقوم مزارعو تلك الحقول باستخدام آلات ضخمة لجمع المحاصيل.

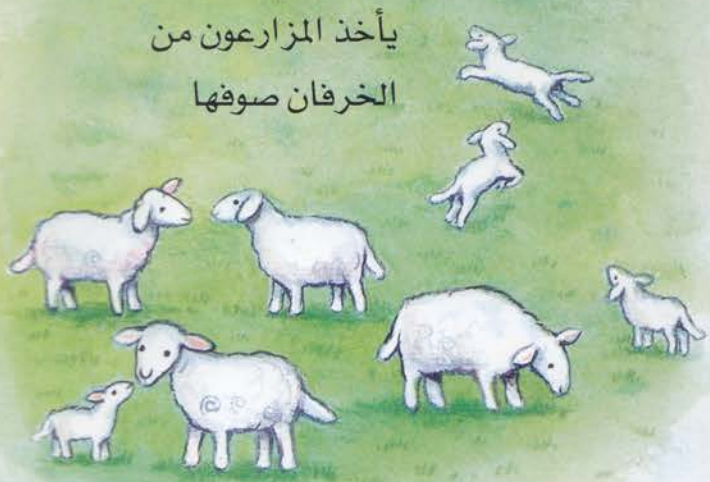

يأخذ المزارعون من الخرفان صوفها

سهول البمب

تعرف السهول العشبية في أمريكا الجنوبية باسم البمب. ويقوم المزارعون في البمب بتربية آلاف الأبقار في مزارع خاصة للاستفادة بلحومها وألبانها.

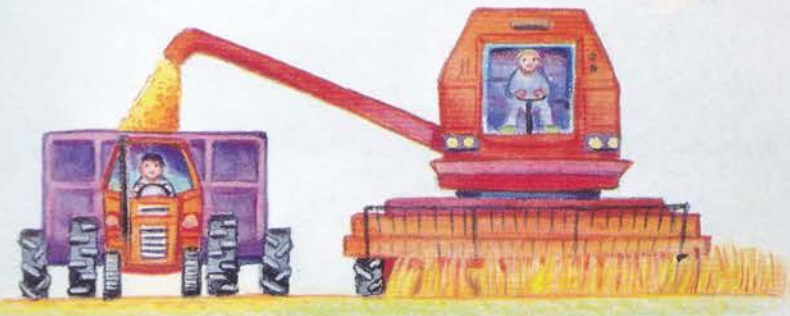

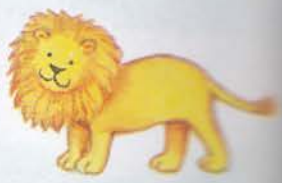

أسد

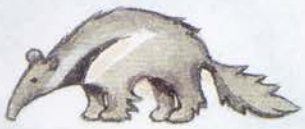

آكل النمل

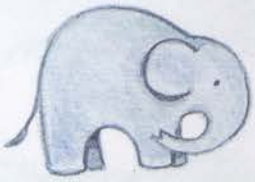

الفيل الأفريقي

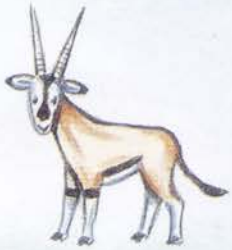

ظبي أوركس

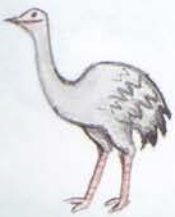

نعامة

الغابـــات

المساحات الخضراء الغامقة الموجودة على الخرائط توضح أماكن الغابات، وهناك أنواع عديدة من الغابات في مناطق العالم المختلفة.

الأشجار الصنوبرية

تنمو الغابات الصنوبرية في المناطق الباردة حيث تسقط الثلوج في الشتاء، والأشجار الصنوبرية لها أوراق طويلة رفيعة مثل الإبرة وتظل خضراء طوال العام.

يزيد عدد النباتات في الغابات المطرة عن أي مكان آخر في العالم.

تتغذى السناجب على الثمار المتساقطة من الأشجار الصنوبرية.

الغابات الاستوائية المطيرة

تنمو الغابات المطيرة في المناطق ذات الحرارة الشديدة المصحوبة بالأمطار المستمرة، ولذلك فهذه الغابات حارة جدا ومملوءة بالأشجار العملاقة والأعشاب الكثيفة وملايين الحيوانات.

ابحث عن المخلوقات التالية على الخرائط:

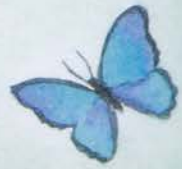
الفراشة الزرقاء

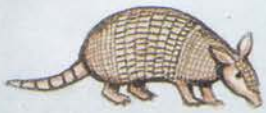
حيوان المدرع

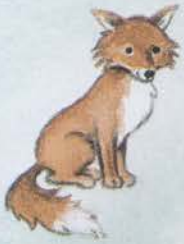
الثعلب الأحمر

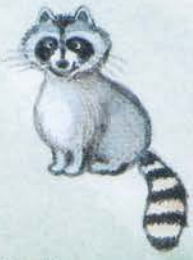
الراكون

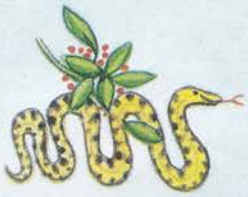
ثعبان

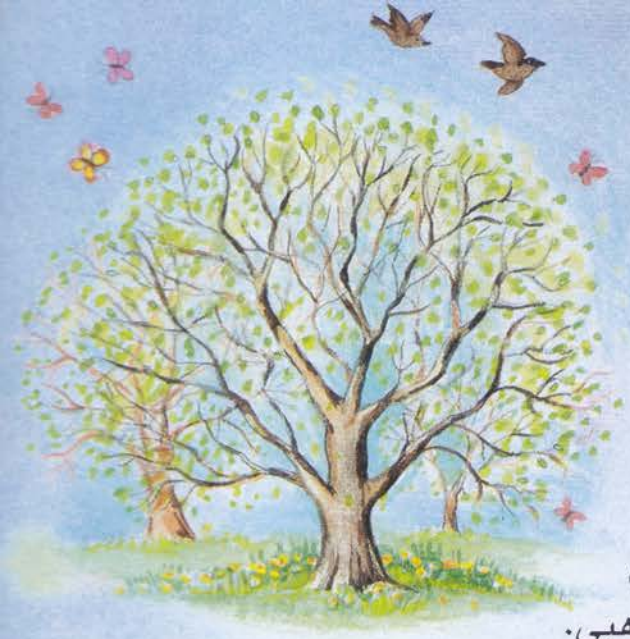

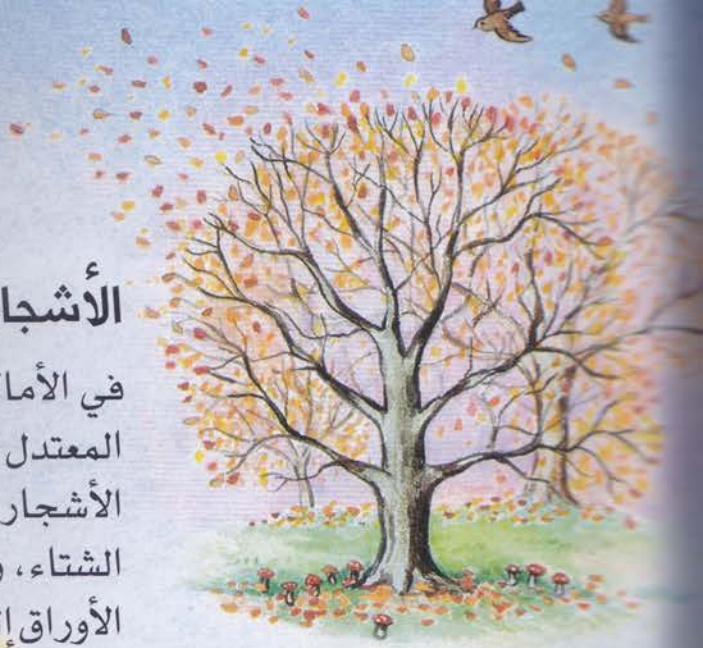

الأشجار في الشتاء

في الأماكن ذات المناخ المعتدل تفقد الكثير من الأشجار أوراقها في فصل الشتاء، وقبل سقوطها تتحول الأوراق إلى اللون الأحمر والذهبي.

في الربيع تنمو أوراق خضراء.

الرياح الشتوية تؤدي إلى تساقط الأوراق من الأشجار.

كم عُمْر الشجرة؟

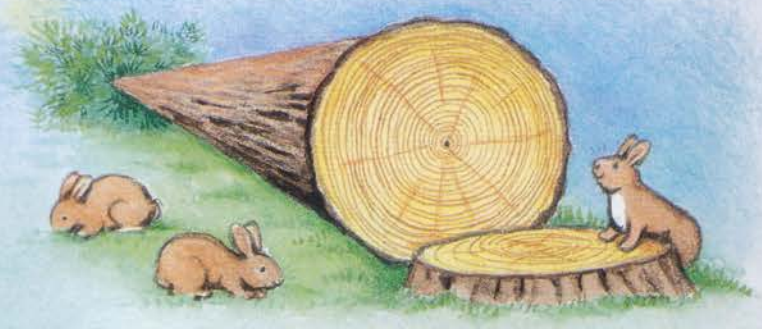

يمكنك تحديد عمر الشجرة بأن تعد عدد الحلقات في جذعها، فكل حلقة تمثل سنة من عمر الشجرة.

عندما تقطع جذع الشجرة يمكنك رؤية الحلقات.

غابات الخَيْزُرَان

تعيش دببة الباندا العملاقة في غابات الخيزران (البامبو) في الصين، حيث يكون البامبو طويلا وكثيفا. ولم يبق في الطبيعة سوى 600 باندا.

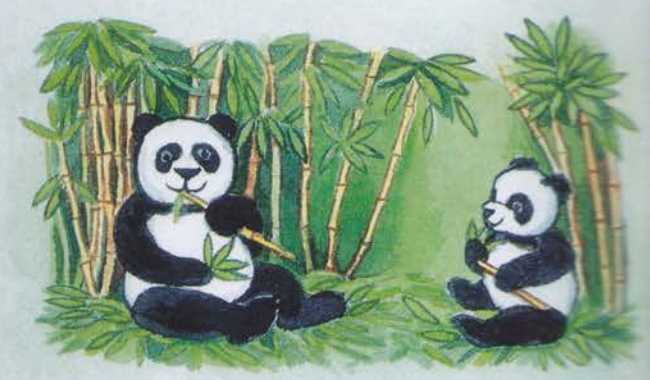

دببة الباندا العملاقة لا تأكل سوى نبات البامبو.

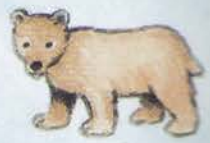

الدب

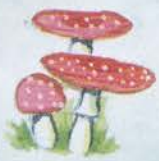

عش غراب بري

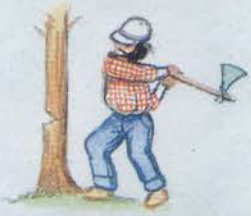

الخشاب

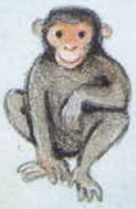

الشيمبانزي

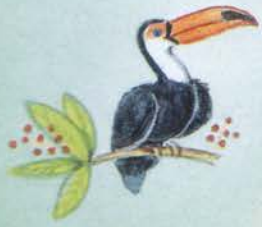

الجبـــال

الجبال هي أرض صخرية شديدة الارتفاع، وأعلى نقطة في الجبل تعرف باسم القمة. و في هذا الأطلس سوف تجد أشكال جبال مصغرة على بعض الخرائط، وهي تمثل موقع الجبال الأكثر ارتفاعا في مختلف قارات العالم.

القمم الثلجية

كلما ارتفعتَ إلى أعلى جبلٍ ما، كلما زادت البرودة واشتدت الرياح. وعلى المنحدرات المرتفعة لا تسمح تلك البرودة الشديدة بنموِ الأشجار، وأعلى القمم الجبلية تكون عادةً مغطاة بالثلوج طوال العام نتيجة لشدة البرودة.

هذه المصاعد المبينة في الصورة تنتشر في الجبال المرتفعة، وتستخدم لنقل

نمور الجليد لها فراء ذو لون باهت لتندمج مع

الحيوانات المتسلقة

تجيد الكثير من الحيوانات الجبلية، مثل الماعز والنمور، تسلق الجبال والمرتفعات .. كما أن لها فراء كثيفا جدا يحميها من برودة الرياح.

الجبال العظيمة

عندما تشكل الجبال خطا طويلا تعرف باسم السلسلة الجبلية، وجبال الأنديز في أمريكا الجنوبية هي أطول سلسلة جبلية في العالم.

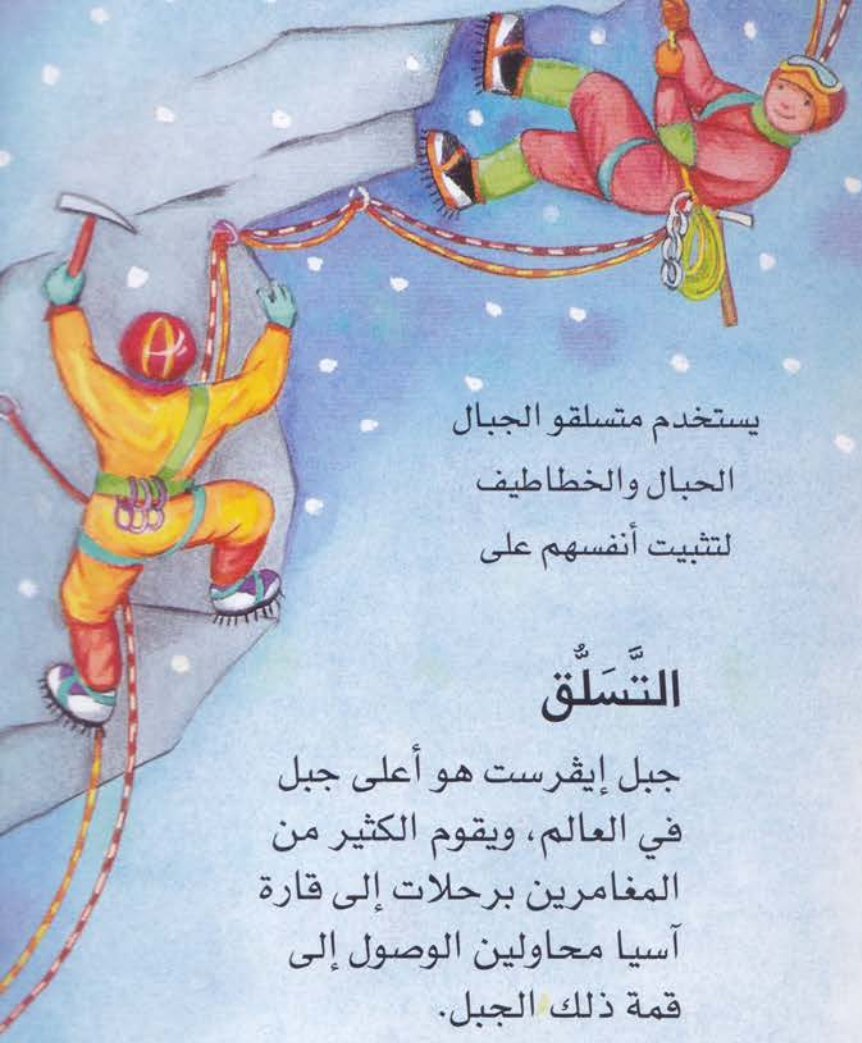

يستخدم متسلقو الجبال الحبال والخطاطيف لتثبيت أنفسهم على

التَّسَلُّق

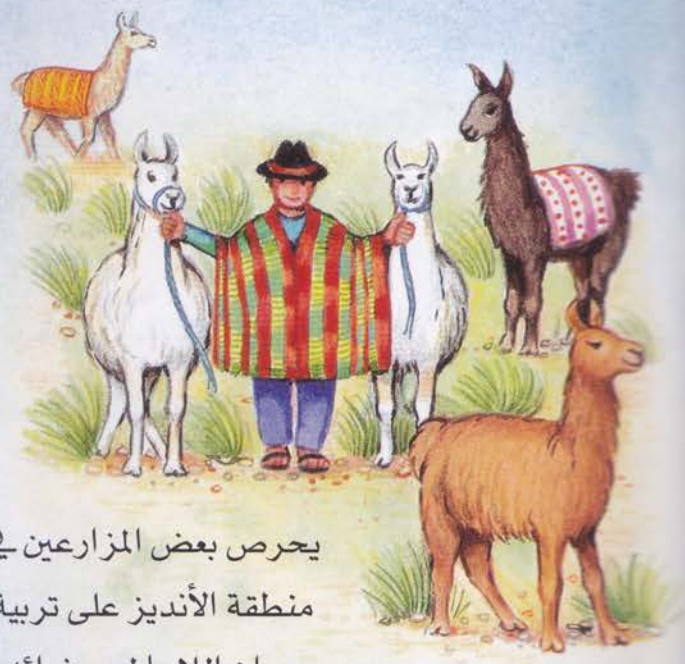

جبل إيفرست هو أعلى جبل في العالم، ويقوم الكثير من المغامرين برحلات إلى قارة آسيا محاولين الوصول إلى قمة ذلك الجبل.

يحرص بعض المزارعين في منطقة الأنديز على تربية حيوان اللاما لبيع فرائه.

الطيور الجبلية

تعيش بعض الطيور، مثل النسور والعُقبان، في أعالي الجبال وتبني أعشاشها على الصخور البارزة والرفوف الضيقة.

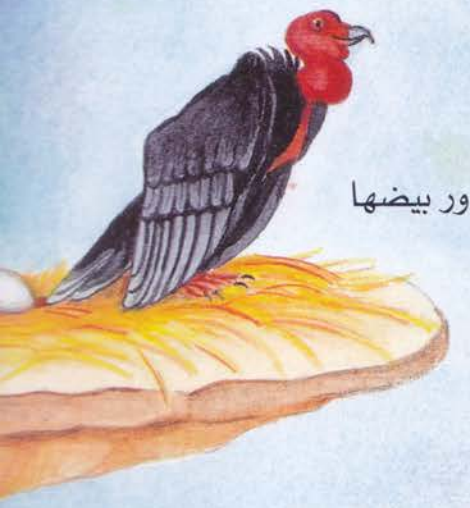

تضع أنثى نسر الكوندور بيضها

ابحث عن هذه المخلوقات على الخرائط:

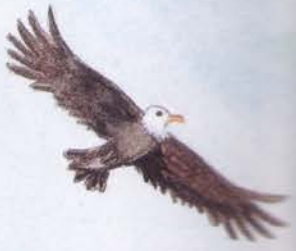

العقاب الأمريكي

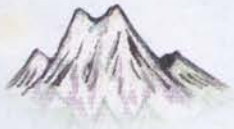

جبل إيفرست

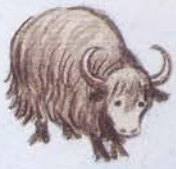

الياك (ثور التبت)

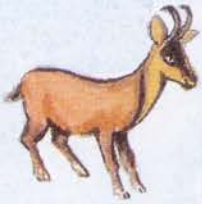

الشمواه

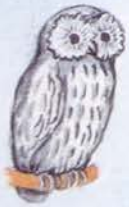

الأنهار والبحيرات

الخطوط والظلال الزرقاء المبينة على الخرائط تمثل مواقع الأنهار والبحيرات، والمياه فيها مصدرها الأمطار والثلوج الذائبة. وسوف تلاحظ أن الكثير من المدن تمت إقامتها قرب الأنهار والبحيرات، وأن الكثير من الحيوانات تعيش فيها وبجوارها.

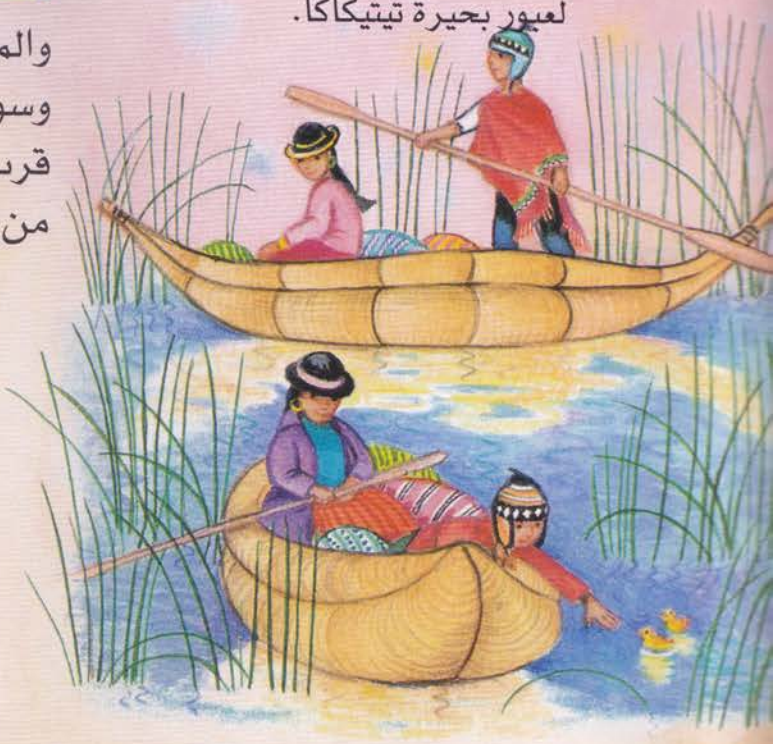

هؤلاء الأشخاص يستخدمون قوارب مصنوعة من القصب لعبور بحيرة تيتيكاكا.

بحيرة في الجبال

بحيرة تيتيكاكا في أمريكا الجنوبية هي أعلى بحيرة في العالم، ويصنع سكان المنطقة قواربهم الصغيرة من القصب الذي ينمو حول البحيرة.

رحلة نهر

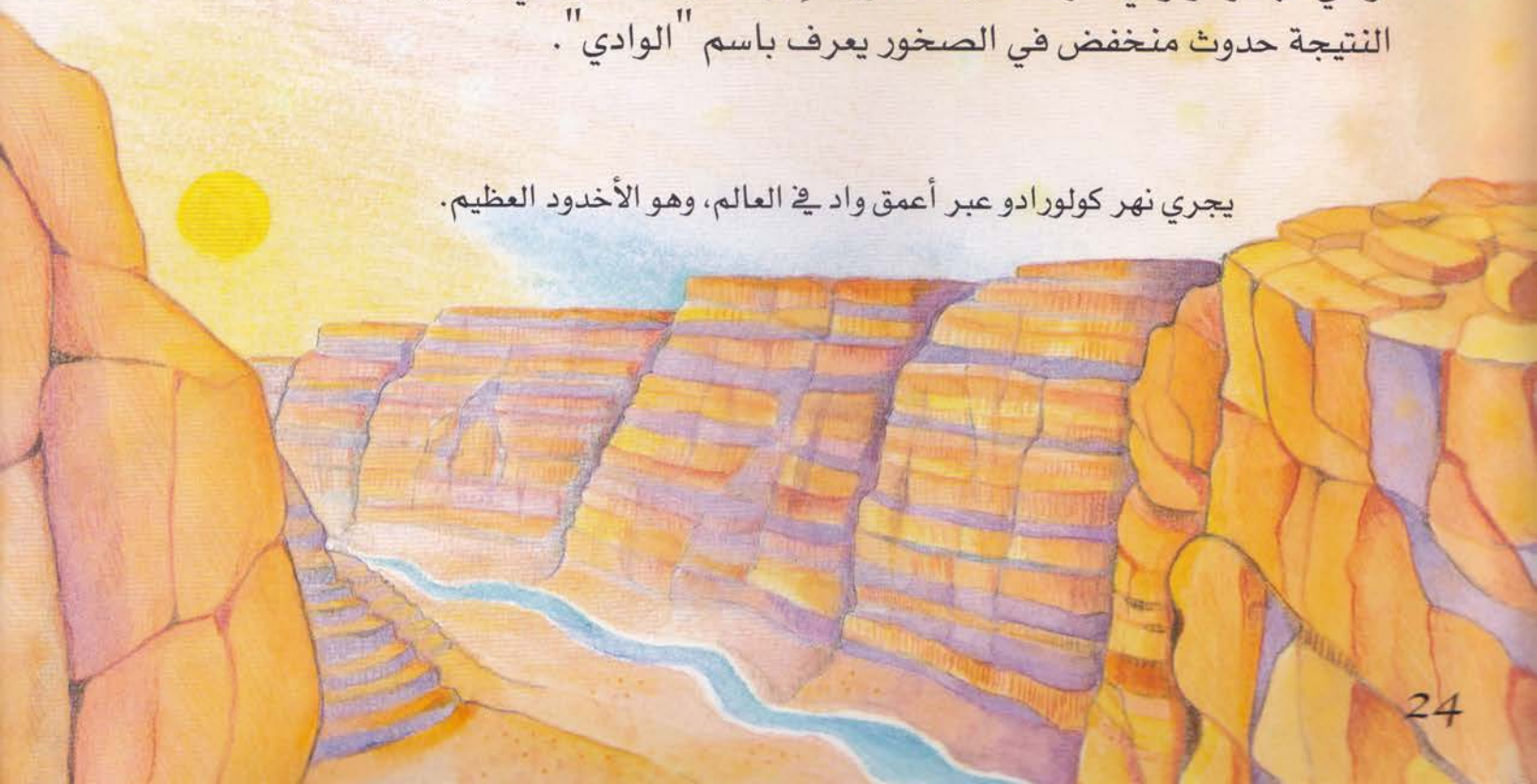

تبدأ رحلة مياه النهر في أعالي الجبال، وتجري إلى أسفل لتصب في البحيرات أو في البحر، وتؤدي حركة المياه السريعة إلى تآكل الصخور في الجبل، وتكون النتيجة حدوث منخفض في الصخور يعرف باسم "الوادي".

يجري نهر كولورادو عبر أعمق واد في العالم، وهو الأخدود العظيم.

نهر مقدس

وفقا لمعتقدات الهندوس، يعتبر نهر الجانج في الهند نهرا مقدسا يزوره الهندوس من كل مكان للتبرك بمياهه

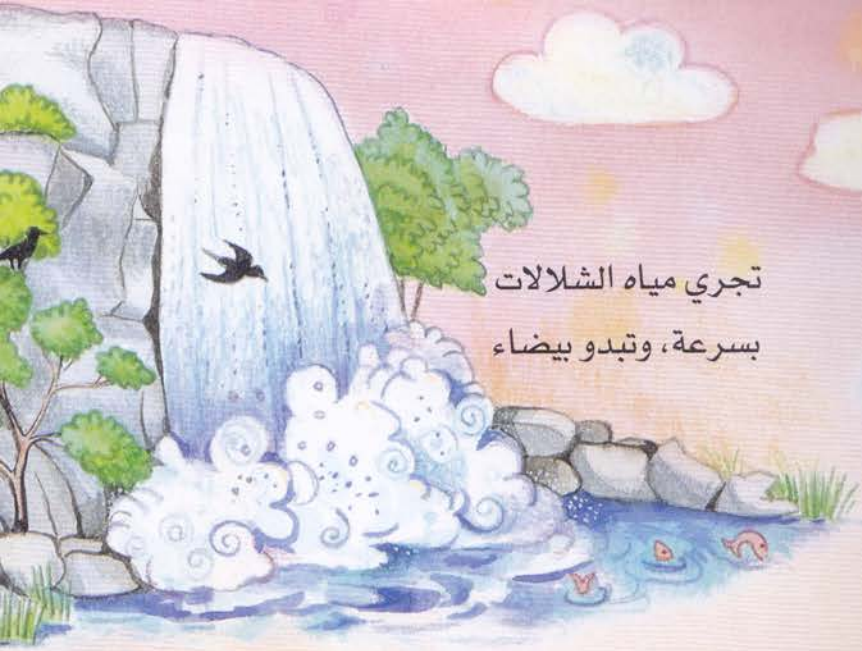

تجري مياه الشلالات بسرعة، وتبدو بيضاء

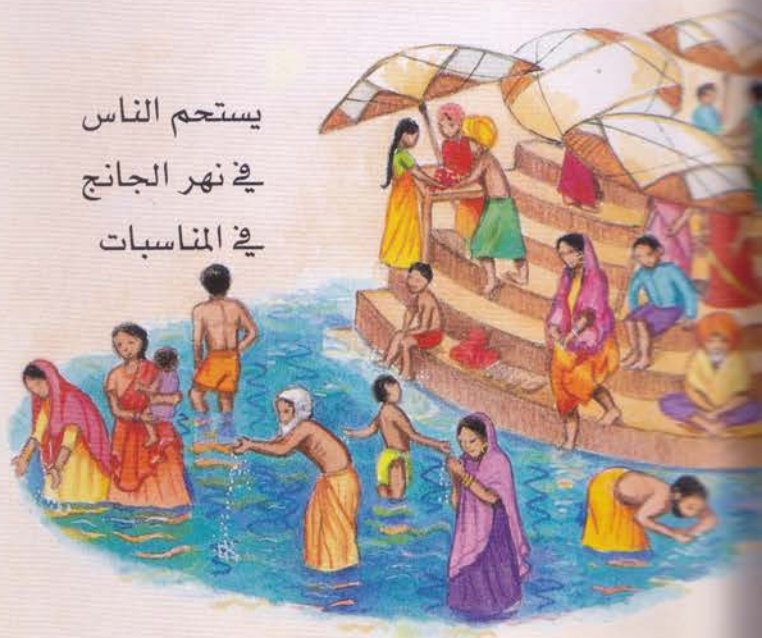

يستحم الناس في نهر الجانج في المناسبات

الشلال

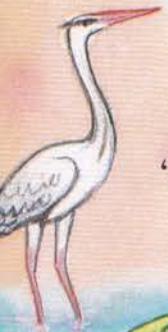

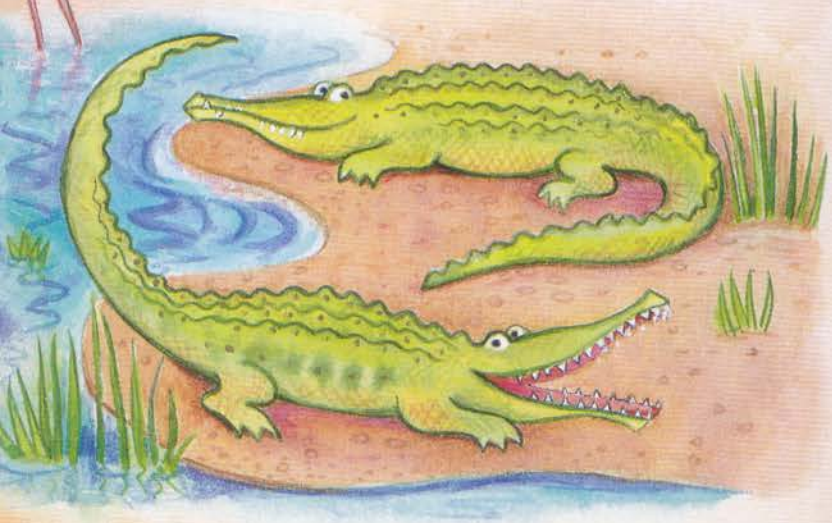

إذا مرت مياه النهر من فوق صخرة شديدة الانحدار، تسقط المياه باندفاع، ويعرف ذلك باسم الشلال.

تعيش التماسيح وطيور البلشون - أو مالك الحزين - عند فم نهر النيل في

أفواه من طين

تعرف المنطقة الطينية العريضة التي يلتقي فيها النهر بالبحر باسم فم النهر، وتعيش الكثير من الطيور في هذه المنطقة لأن الطين أو الطمي يمتلئ بالنباتات والأسماك الصغيرة التي تأكلها الطيور!

ابحث عن هؤلاء على الخرائط:

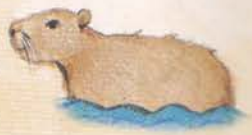

خنزير الماء

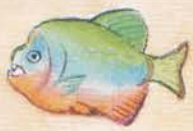

سمك الضاري

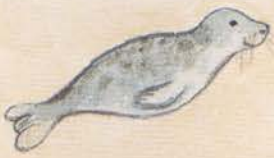

عجل البحر

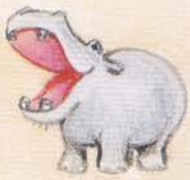

فرس النهر

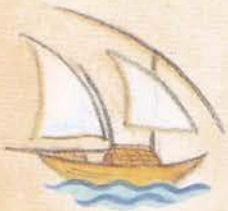

البحار والمحيطات

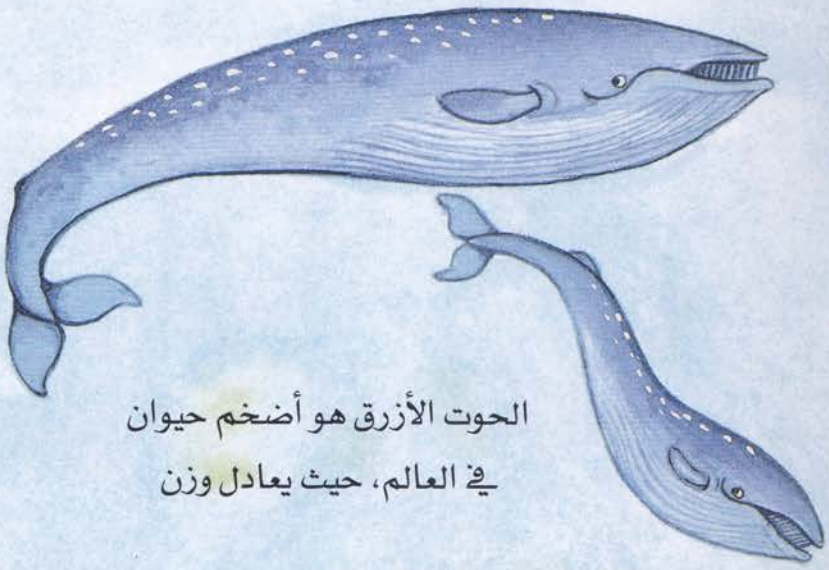

تغطي المياه المالحة للبحار والمحيطات أكثر من نصف الكرة الأرضية، فهناك خمسة محيطات ،ضخمة، إضافة إلى العديد من البحار الأصغر حجما وقد تم تحديد مكانها على الخرائط بالمساحات الزرقاء.

الحوت الأزرق هو أضخم حيوان في العالم، حيث يعادل وزن

تسبح بعض أنواع الأسماك في جماعات.

الحياة البحرية

تختلف أنواع الحيوانات والنباتات مع اختلاف أعماق البحر، فالسرطانات والكركند والجمبري تعيش في المياه الضحلة بالقرب من الشواطئ،على حين تعيش ثعابين البحر في الأعماق.

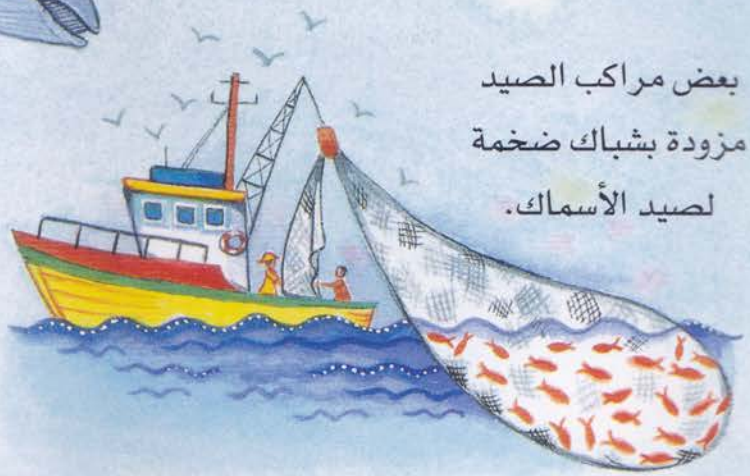

بعض مراكب الصيد مزودة بشباك ضخمة لصيد الأسماك.

الصيد

يقوم الإنسان بصيد الأسماك إما لأكلها أو لبيعها للآخرين، وبعض الصيادين يستخدم الصنارة، ولكن معظمهم يفضل استخدام الشباك الكبيرة لصيد أكبر كمية من السمك دفعة واحدة.

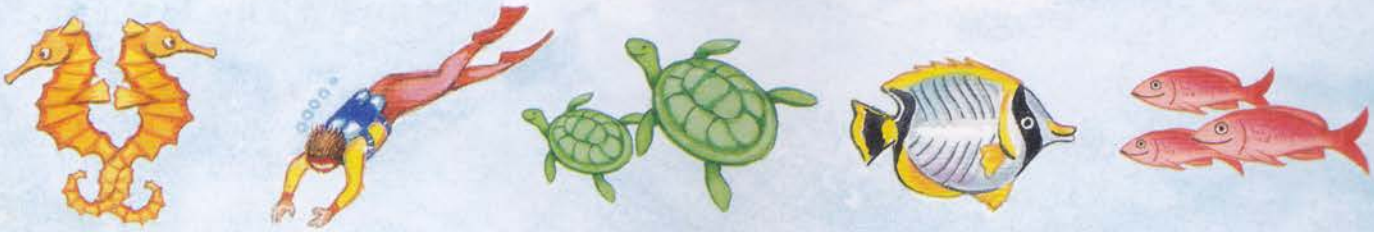

ابحث عن هذه المخلوقات على الخرائط:

سمك النهَّاش الأحمر — سمكة الفراشة — السلاحف الخضراء — الغواص — فرس

الشعاب المرجانية

تبدو الشعاب المرجانية وكأنها نباتات بحرية، ولكنها في الحقيقة تتكون من آلاف الحيوانات الصغيرة جدا المعروفة باسم المرجان. والحاجز المرجاني العظيم الذي يقع بجوار أستراليا به أكبر شعاب مرجانية في العالم.

توجد الشعاب المرجانية في البحار الضحلة ذات المياه

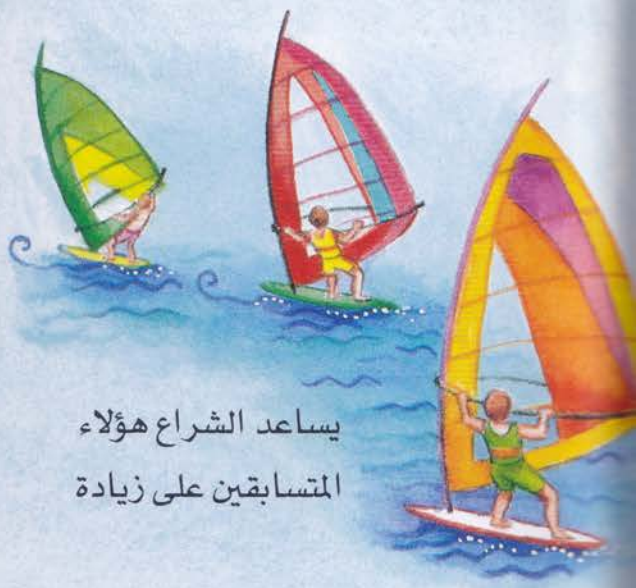

يساعد الشراع هؤلاء المتسابقين على زيادة

الرياضات البحرية

يستمتع الكثير من الناس بالسباحة في البحر أو اللعب على الشواطئ، كما يحب البعض ممارسة رياضات بحرية أخرى مثل ركوب الألواح أو الغوص في الأعماق لمشاهدة الأسماك.

موانئ الشحن

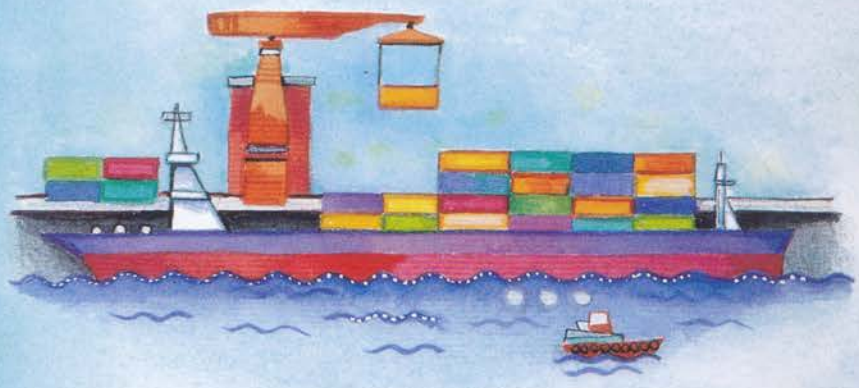

الموانئ هي مدن تقع على البحر مباشرة يتم فيها تحميل وتفريغ السفن الضخمة التي تحمل البضائع والسلع - مثل الطعام والوقود - إلى كل مكان في العالم.

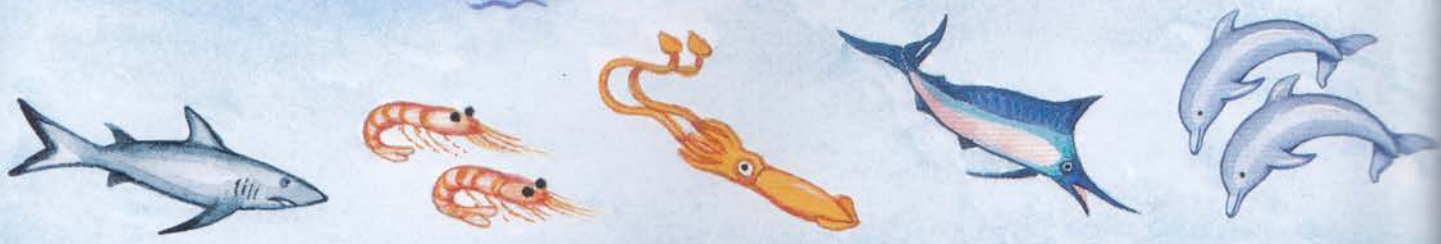

دلافين — سمك المرلين — الحبار — الجمبري — سمك القرش

العالـــــم

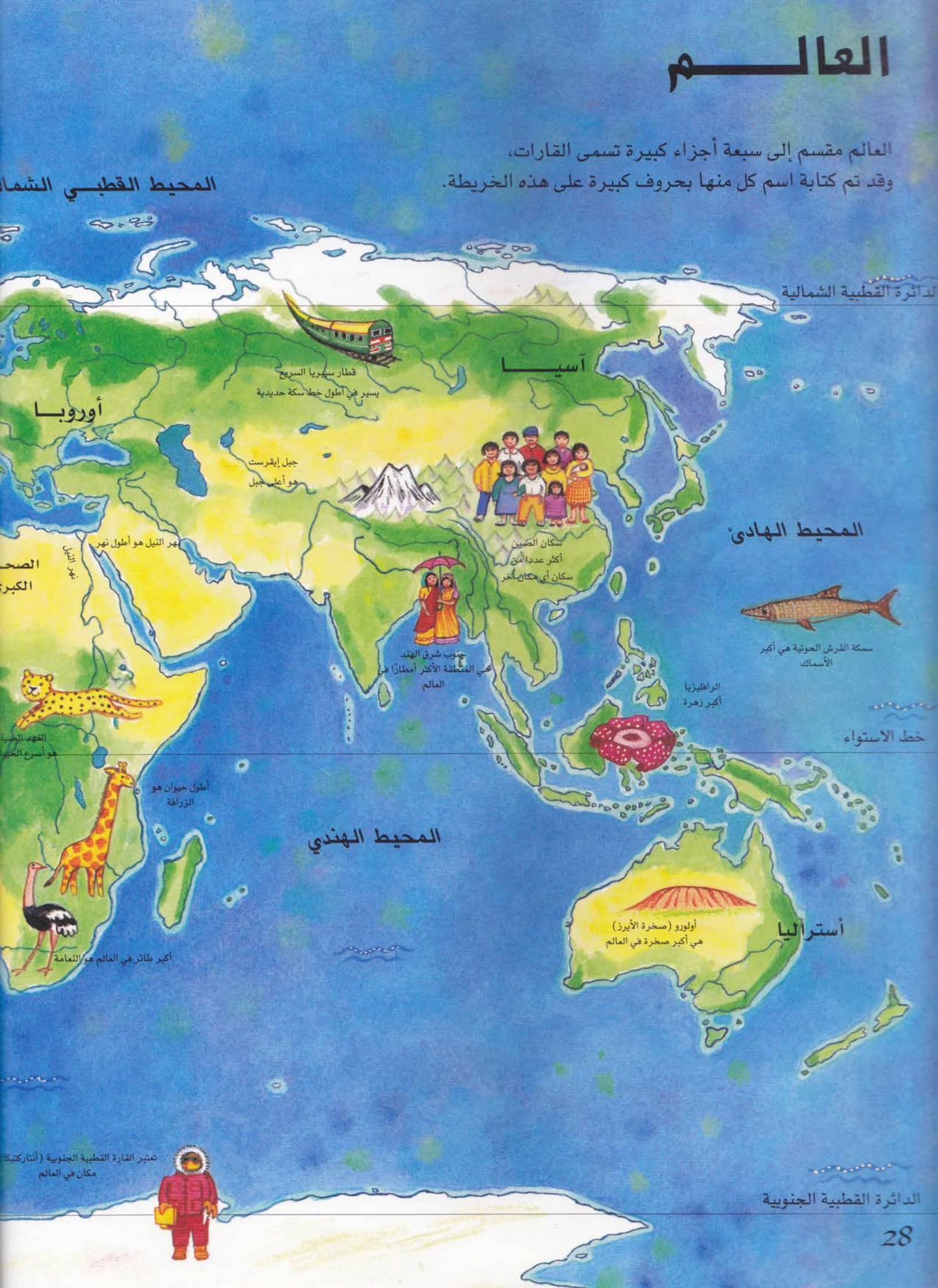

العالم مقسم إلى سبعة أجزاء كبيرة تسمى القارات،
وقد تم كتابة اسم كل منها بحروف كبيرة على هذه الخريطة.

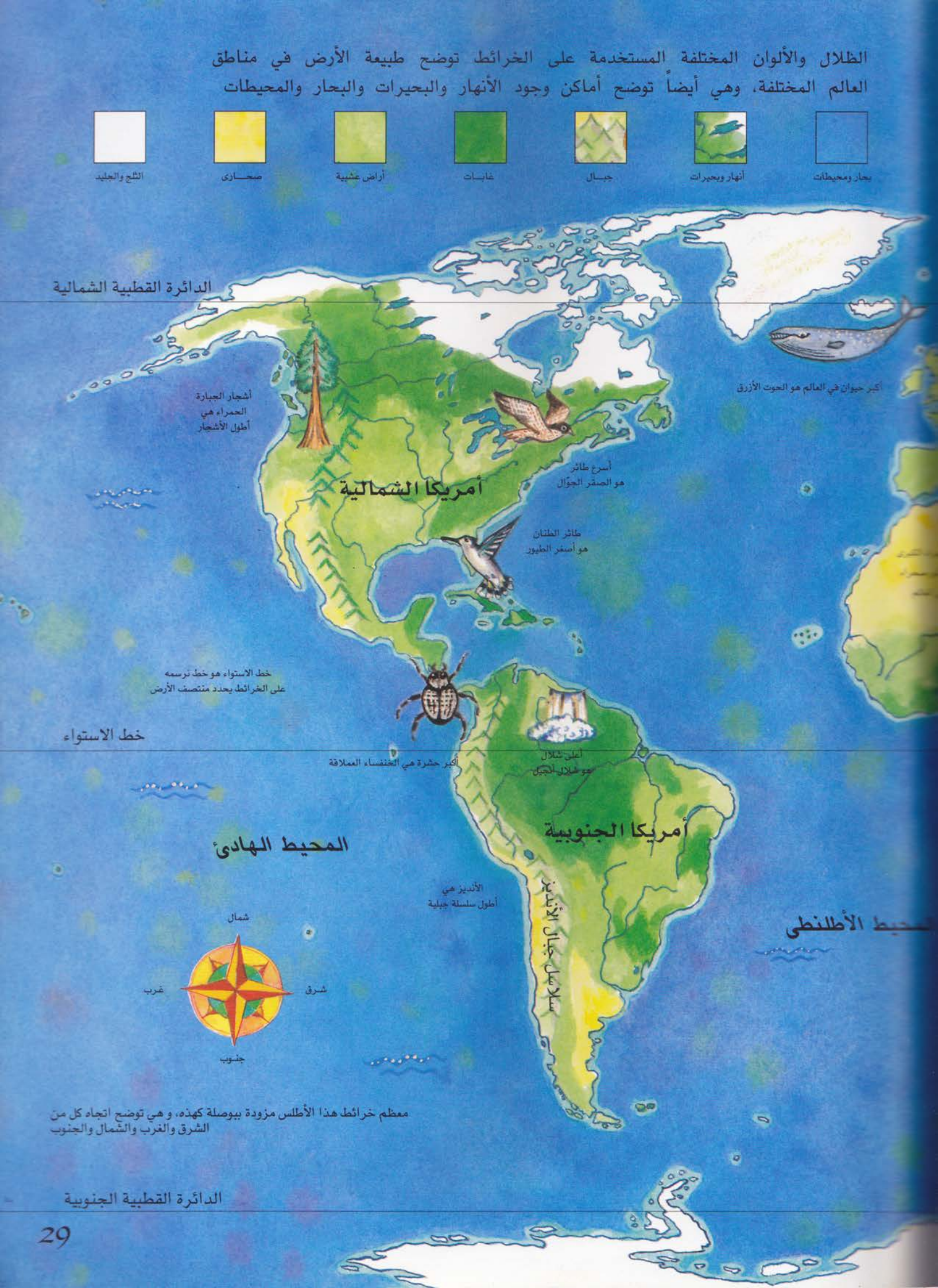

الظلال والألوان المختلفة المستخدمة على الخرائط توضح طبيعة الأرض في مناطق العالم المختلفة، وهي أيضاً توضح أماكن وجود الأنهار والبحيرات والبحار والمحيطات

أمريكا الشمالية

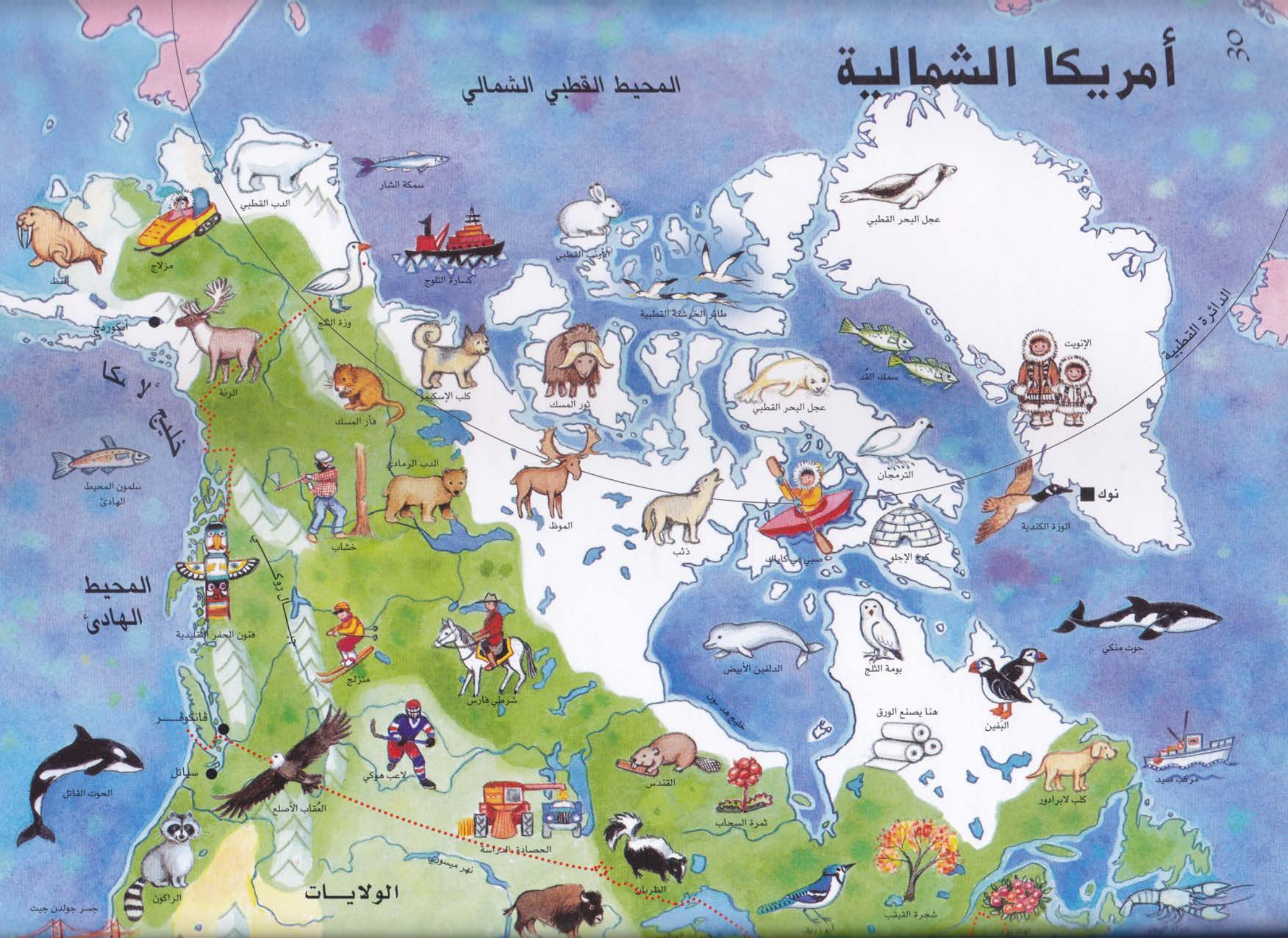

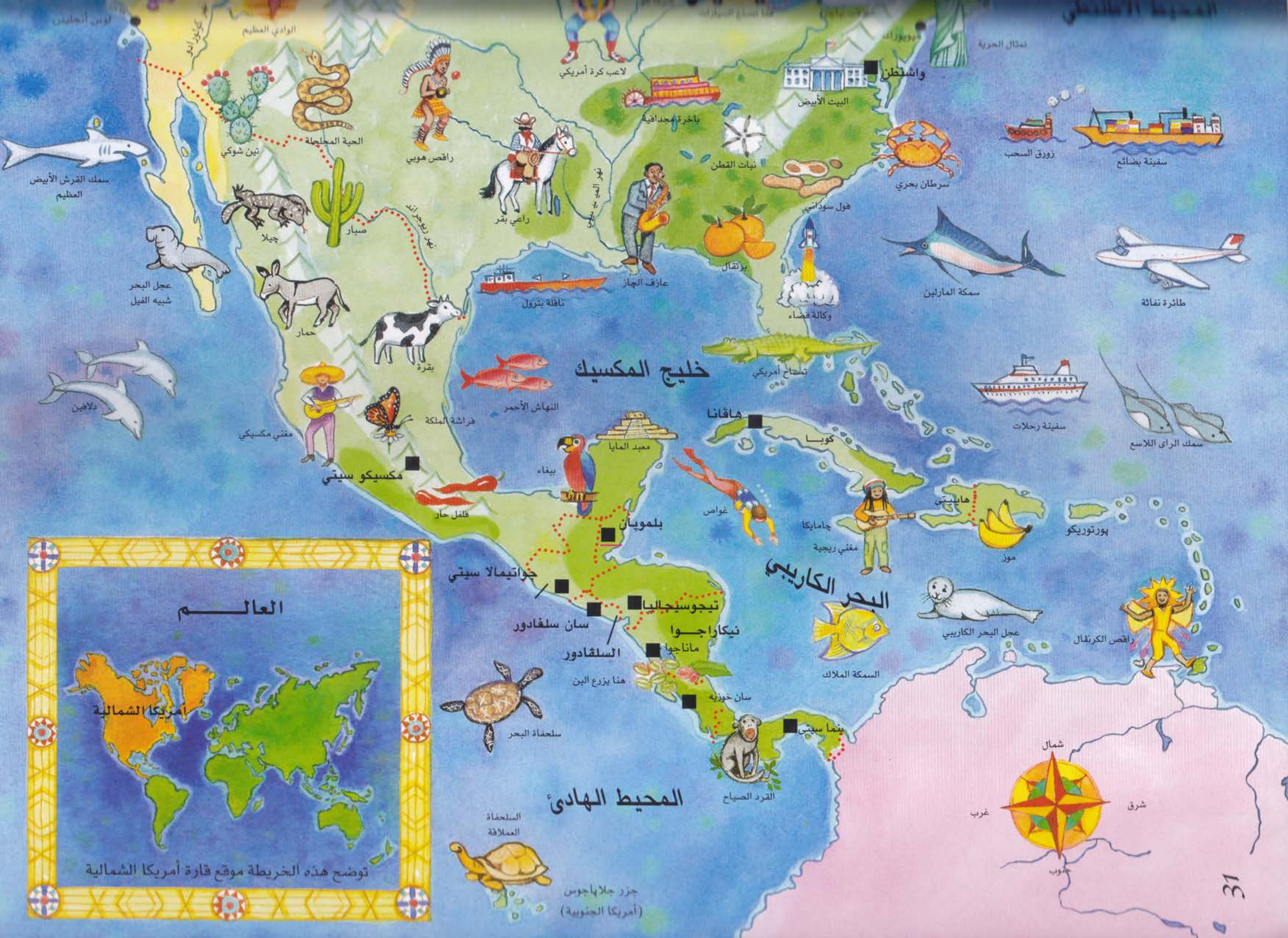
واشنطن
البيت الأبيض
تمثال الحرية
لاعب كرة أمريكي
باخرة مجدافية
نبات القطن
سرطان بحري
زورق السحب
سفينة بضائع
فول سوداني
برتقال
وكالة فضاء
سمكة المارلين
طائرة نفاثة
عازف الجاز
ناقلة بترول
تمساح أمريكي
سفينة رحلات
سمك الراى اللاسع
خليج المكسيك
هافانا
كوبا
معبد المايا
هايتي
بورتوريكو
موز
جامايكا
مغني ريجية
غواص
البحر الكاريبي
عجل البحر الكاريبي
راقص الكرنفال
السمكة الملاك
بلمويان
تيجوسيجاليا
نيكاراجوا
ماناجوا
جواتيمالا سيتي
سان سلفادور
السلفادور
هنا يزرع البن
سان خوزيه
بنما سيتي
القرد الصياح
سلحفاة البحر
المحيط الهادئ
السلحفاة المملاقة
جزر جلاباجوس
(أمريكا الجنوبية)
مكسيكو سيتي
مغني مكسيكي
فراشة الملكة
النهاش الأحمر
بقرة
حمار
دلافين
عجل البحر
شبيه الفيل
سمك القرش الأبيض
العظيم
تين شوكي
الحية المجلجلة
راقص هوبي
راعي بقر
صبار
جيلا
نهر ريو جراند
نهر الميسيسبي
الوادي العظيم
لوس أنجليس
العالم
أمريكا الشمالية
توضح هذه الخريطة موقع قارة أمريكا الشمالية
شمال
غرب
شرق
جنوب

أمريكا الجنوبية

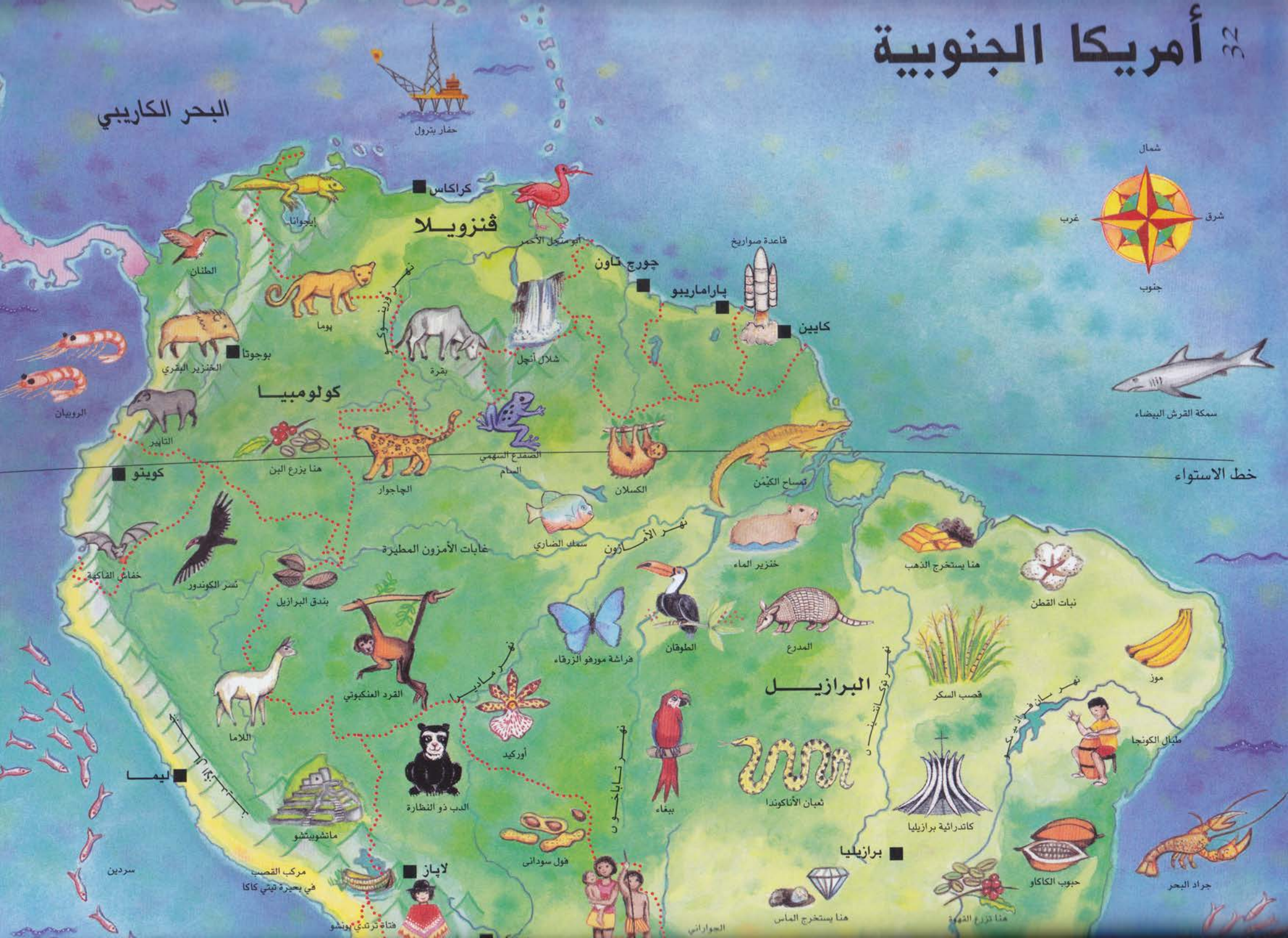

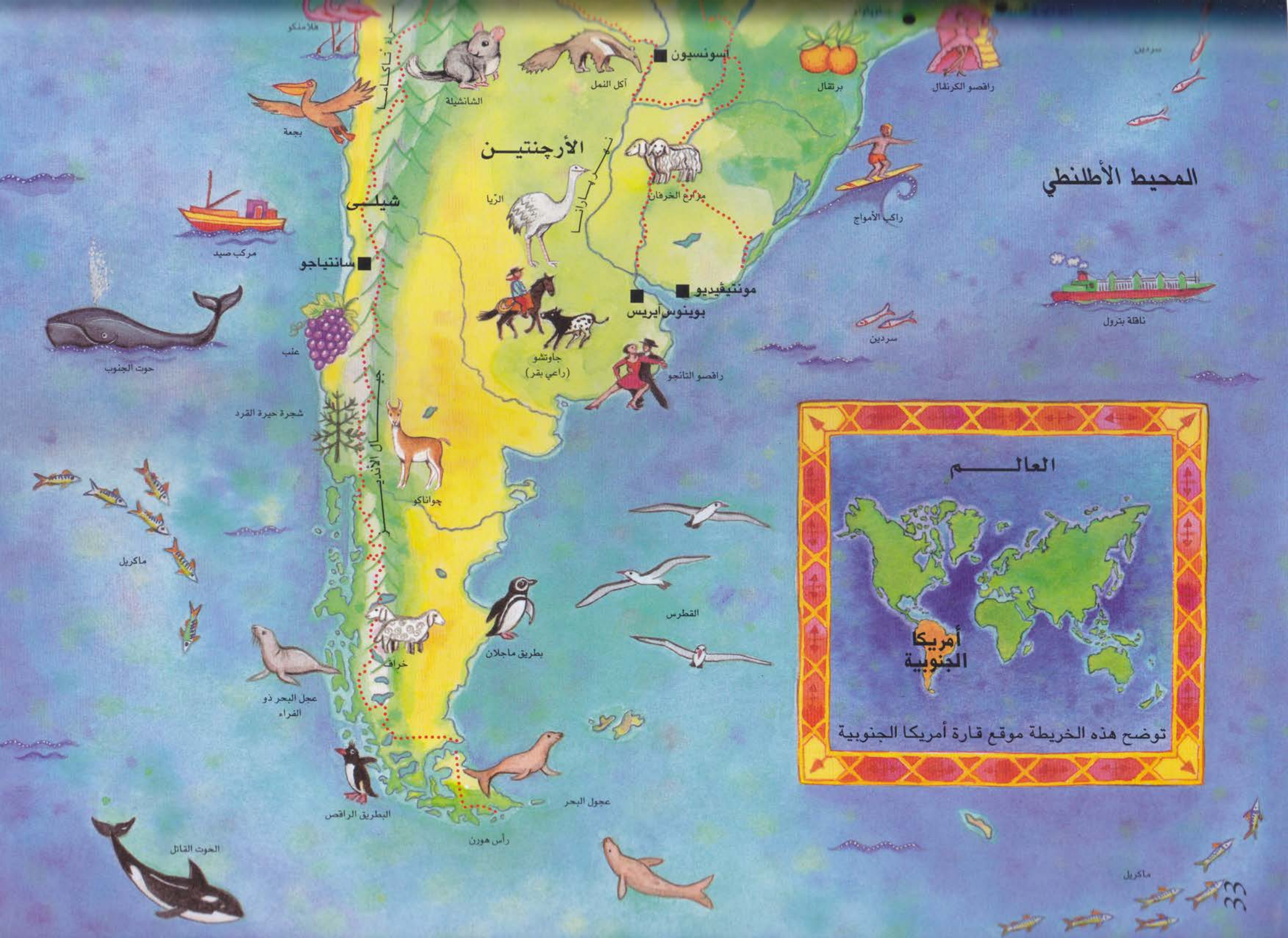
المحيط الأطلنطي
الأرجنتين
شيلي
أسونسيون
سانتياجو
مونتيفيديو
بوينوس أيريس
نهر باراناما
نهر ناكاما
جبال الأنديز
فلامنكو
الشانشيلة
آكل النمل
برتقال
راقصو الكرنفال
بجعة
الرّيا
مزارع الخرفان
راكب الأمواج
مركب صيد
ناقلة بترول
حوت الجنوب
عنب
سردين
جاوتشو
(راعي بقر)
راقصو التانجو
شجرة حيرة القرد
جواناكو
ماكريل
القطرس
بطريق ماجلان
خراف
عجل البحر ذو الفراء
البطريق الراقص
عجول البحر
رأس هورن
الحوت القاتل
ماكريل
العالم
أمريكا الجنوبية
توضح هذه الخريطة موقع قارة أمريكا الجنوبية

أستراليا وأوقيانوسيا

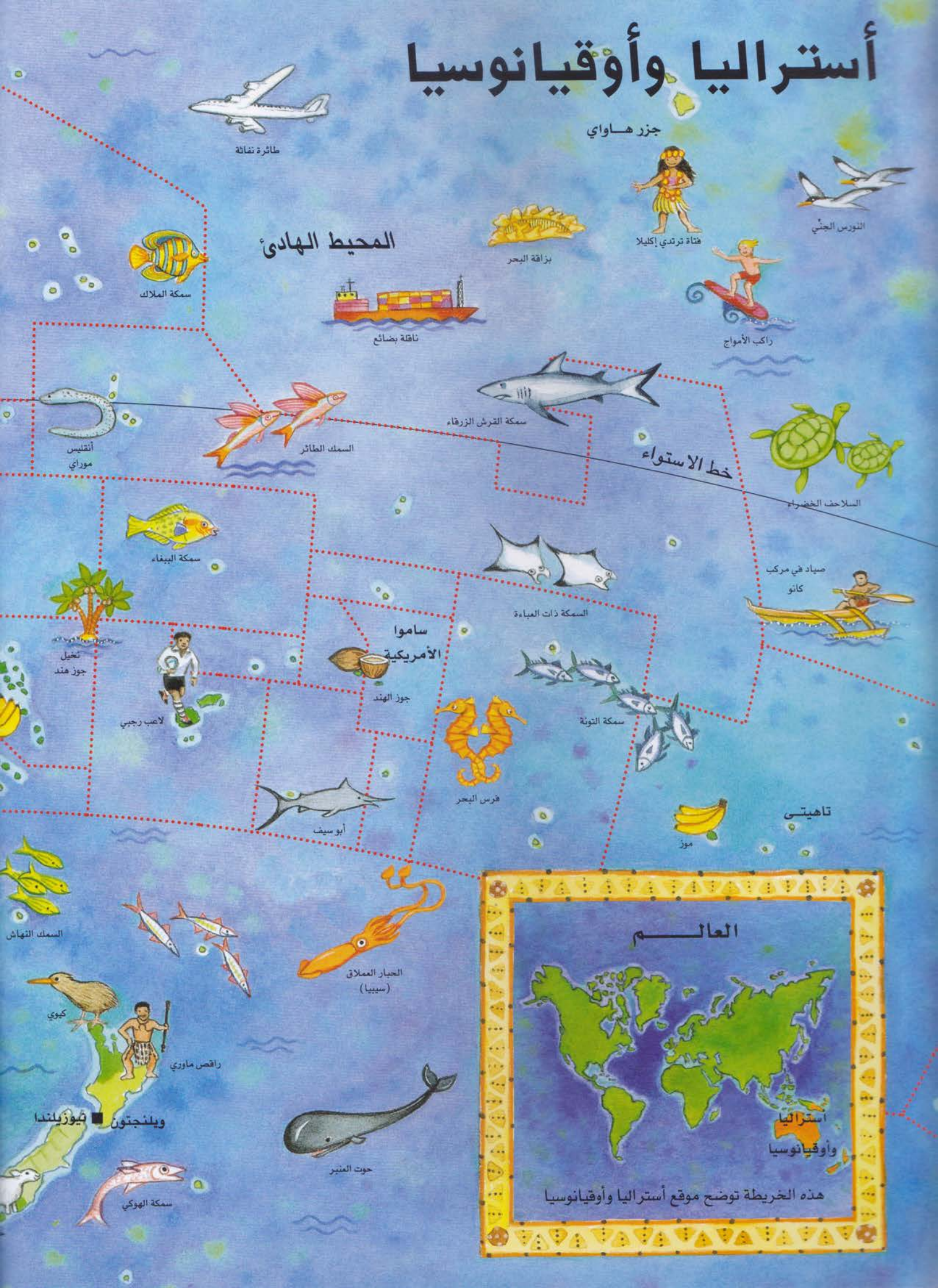

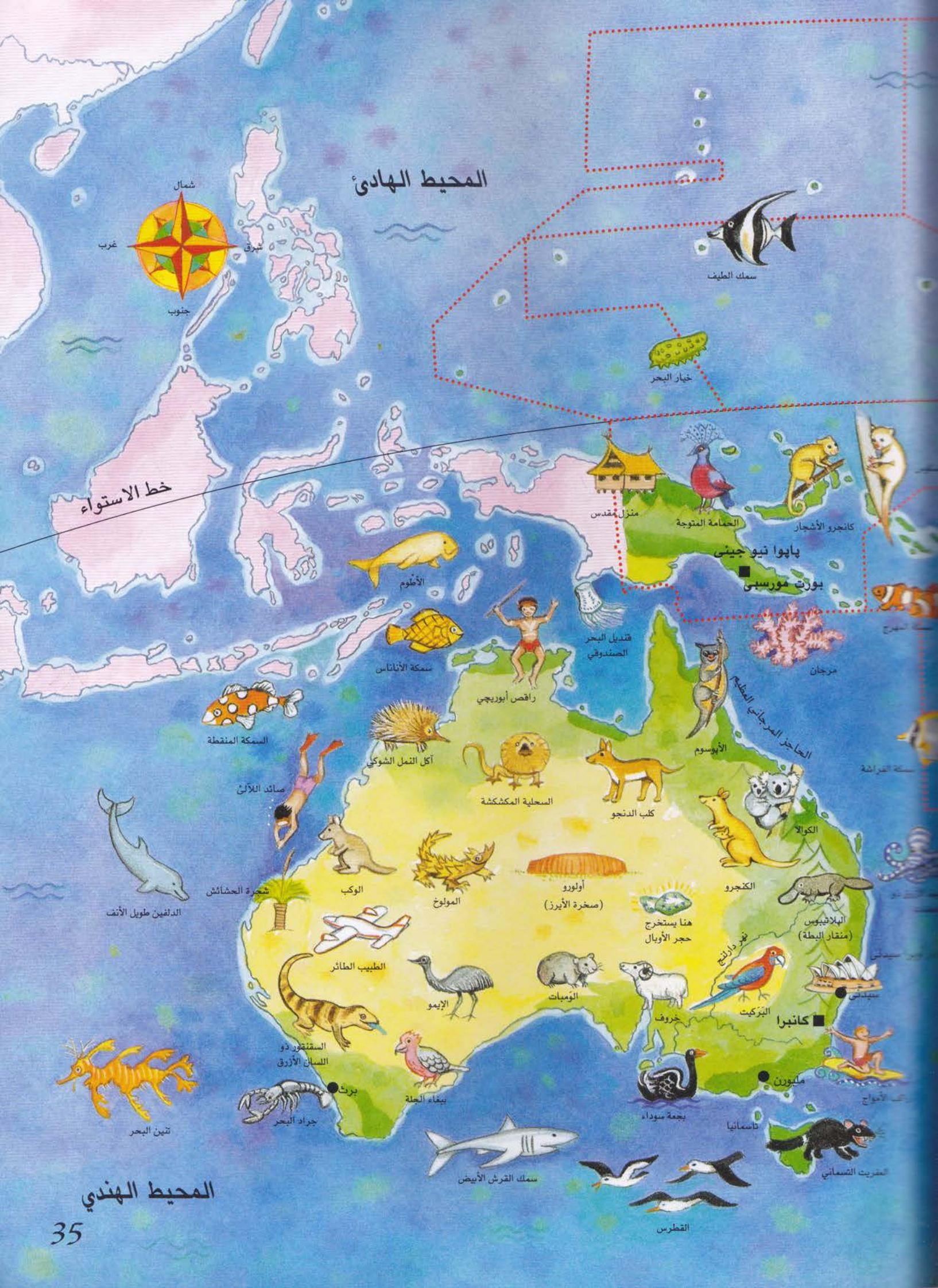
المحيط الهادئ
شمال
غرب
شرق
جنوب
سمك الطيف
خيار البحر
خط الاستواء
منزل مقدس
الحمامة المتوجة
كانجرو الأشجار
پاپوا نيو جيني
بورت مورسبي
الأطوم
قنديل البحر الصندوقي
مرجان
سمكة الأناناس
راقص أبوريجي
الحاجز المرجاني العظيم
السمكة المنقطة
الأپوسوم
آكل النمل الشوكي
السحلية المكشكشة
كلب الدنجو
صائد اللآلئ
الكوالا
الدلفين طويل الأنف
شجرة الحشائش
الوكب
المولوخ
أولورو
(صخرة الأيرز)
الكنجرو
هنا يستخرج حجر الأوبال
البلاتيبوس
(منقار البطة)
نهر دارلنج
الطبيب الطائر
الإيمو
الوَمبات
خروف
البَرَكيت
سيدني
كانبرا
السقنقور ذو اللسان الأزرق
برث
ببغاء الجلة
جراد البحر
ملبورن
بجعة سوداء
تاسمانيا
تنين البحر
سمك القرش الأبيض
العفريت التسماني
القطرس
المحيط الهندي

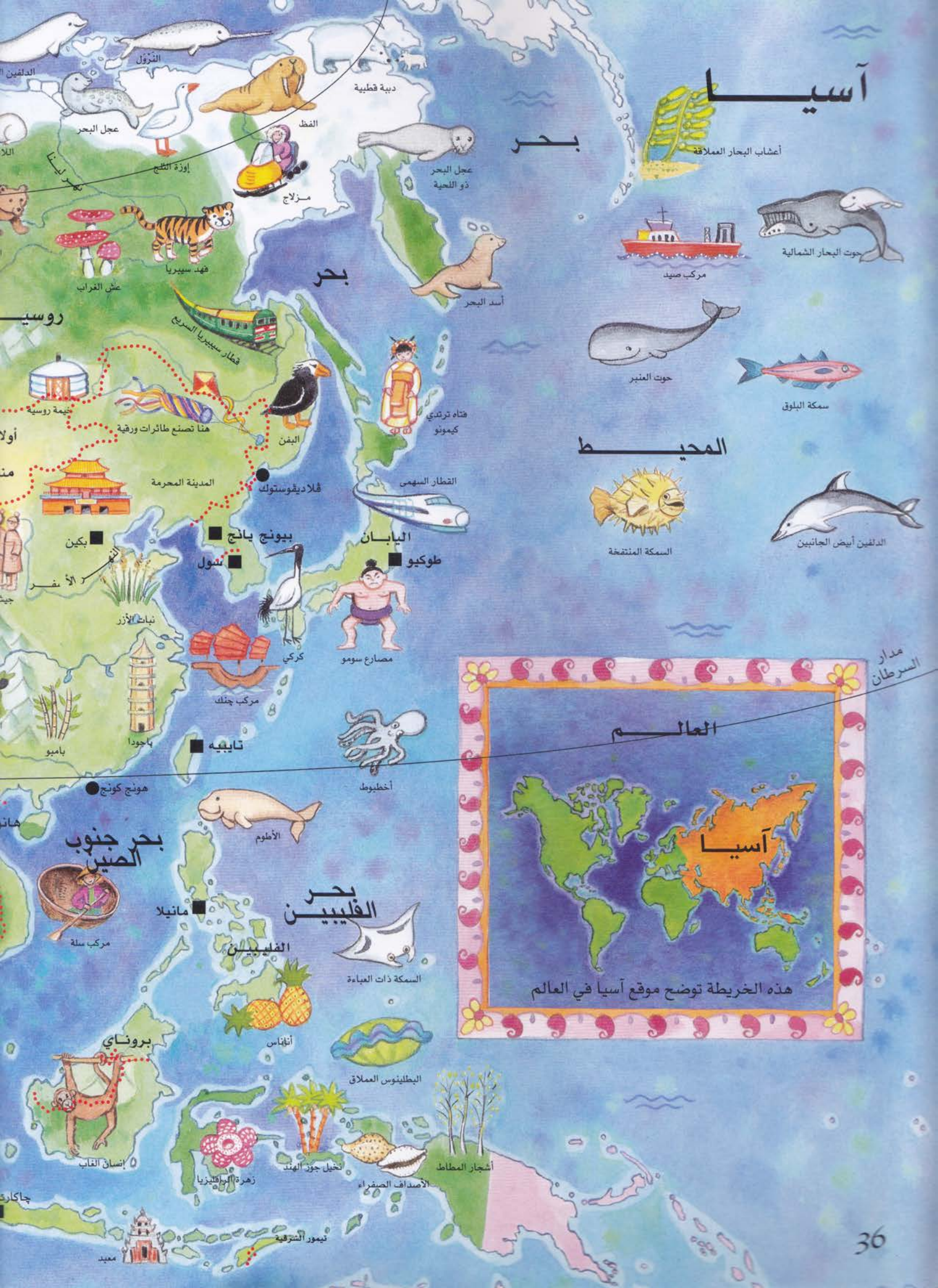
آسيا
بحر
أعشاب البحار العملاقة
حوت البحار الشمالية
مركب صيد
عجل البحر ذو اللحية
دببة قطبية
الفظ
مزلاج
عجل البحر
إوزة الثلج
النرول
الدلفين
نهر لينا
غابة سيبريا
عش الغراب
بحر
أسد البحر
روسيا
قطار سيبيريا السريع
حوت العنبر
سمكة البلوق
خيمة روسية
هنا تصنع طائرات ورقية
البفن
فتاة ترتدي كيمونو
المحيط
المدينة المحرمة
فلاديفوستوك
القطار السهمي
السمكة المنتفخة
الدلفين أبيض الجانبين
بكين
بيونج يانج
سول
اليابان
طوكيو
النهر الأصفر
نبات الأرز
كركي
مصارع سومو
مركب جنك
باجودا
بامبو
تايبيه
أخطبوط
هونج كونج
الأطوم
بحر جنوب الصين
مانيلا
بحر الفليبين
الفليبين
مركب سلة
السمكة ذات العباءة
أناناس
بروناي
البطلينوس العملاق
إنسان الغاب
زهرة الرافليزيا
نخيل جوز الهند
الأصداف الصفراء
أشجار المطاط
جاكارتا
تيمور الشرقية
معبد
العالم
آسيا
مدار السرطان

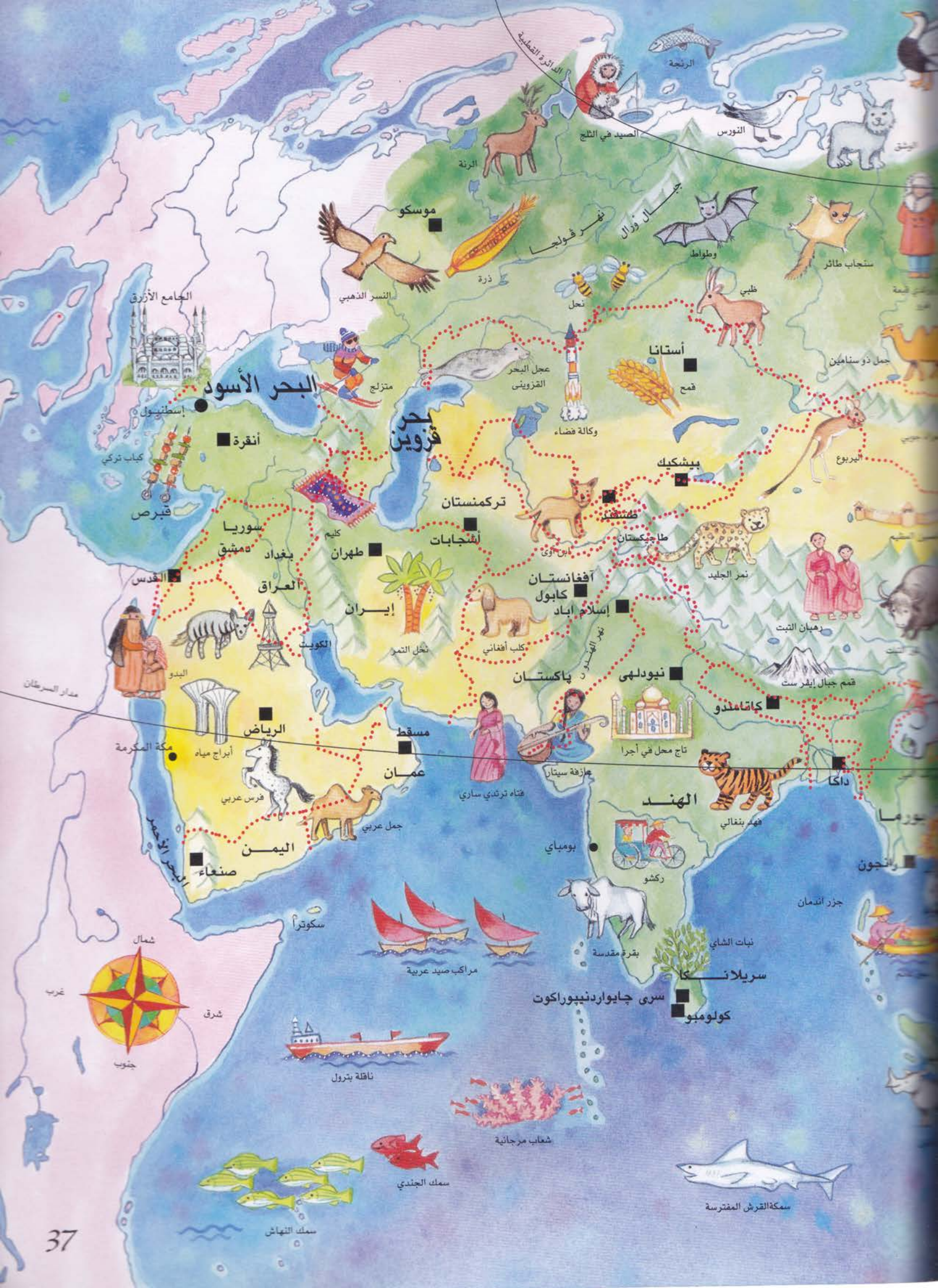

هذه الخريطة توضح موقع آسيا في العالم

الدائرة القطبية
الرنجة
الصيد في الثلج
النورس
الرنة
موسكو
نهر فولجا
جبال أورال
وطواط
سنجاب طائر
ذرة
النسر الذهبي
نحل
ظبي
الجامع الأزرق
البحر الأسود
إسطنبول
متزلج
عجل البحر القزويني
أستانا
قمح
جمل ذو سنامين
وكالة فضاء
بحر قزوين
أنقرة
كباب تركي
بيشكيك
اليربوع
قبرص
تركمنستان
أشجابات
طشقند
طاجيكستان
سوريا
دمشق
كليم
بغداد
طهران
نمر الجليد
القدس
العراق
إيران
أفغانستان
كابول
إسلام اباد
رهبان التبت
الكويت
نخل التمر
كلب أفغاني
نهر الهندوس
البدو
مدار السرطان
باكستان
نيودلهي
قمم جبال إيفرست
كاتامندو
الرياض
مسقط
مكة المكرمة
أبراج مياه
عمان
تاج محل في أجرا
عازفة سيتار
داكا
فرس عربي
فتاة ترتدي ساري
الهند
فهد بنغالي
جمل عربي
اليمن
بومباي
رانجون
البحر الأحمر
صنعاء
ركشو
جزر اندمان
سكوترا
شمال
نبات الشاي
بقرة مقدسة
مراكب صيد عربية
سريلانكا
غرب
شرق
سرى جايواردنيبوراكوت
كولومبو
جنوب
ناقلة بترول
شعاب مرجانية
سمك الجندي
سمكة القرش المفترسة
سمك النهاش

أفريقيا

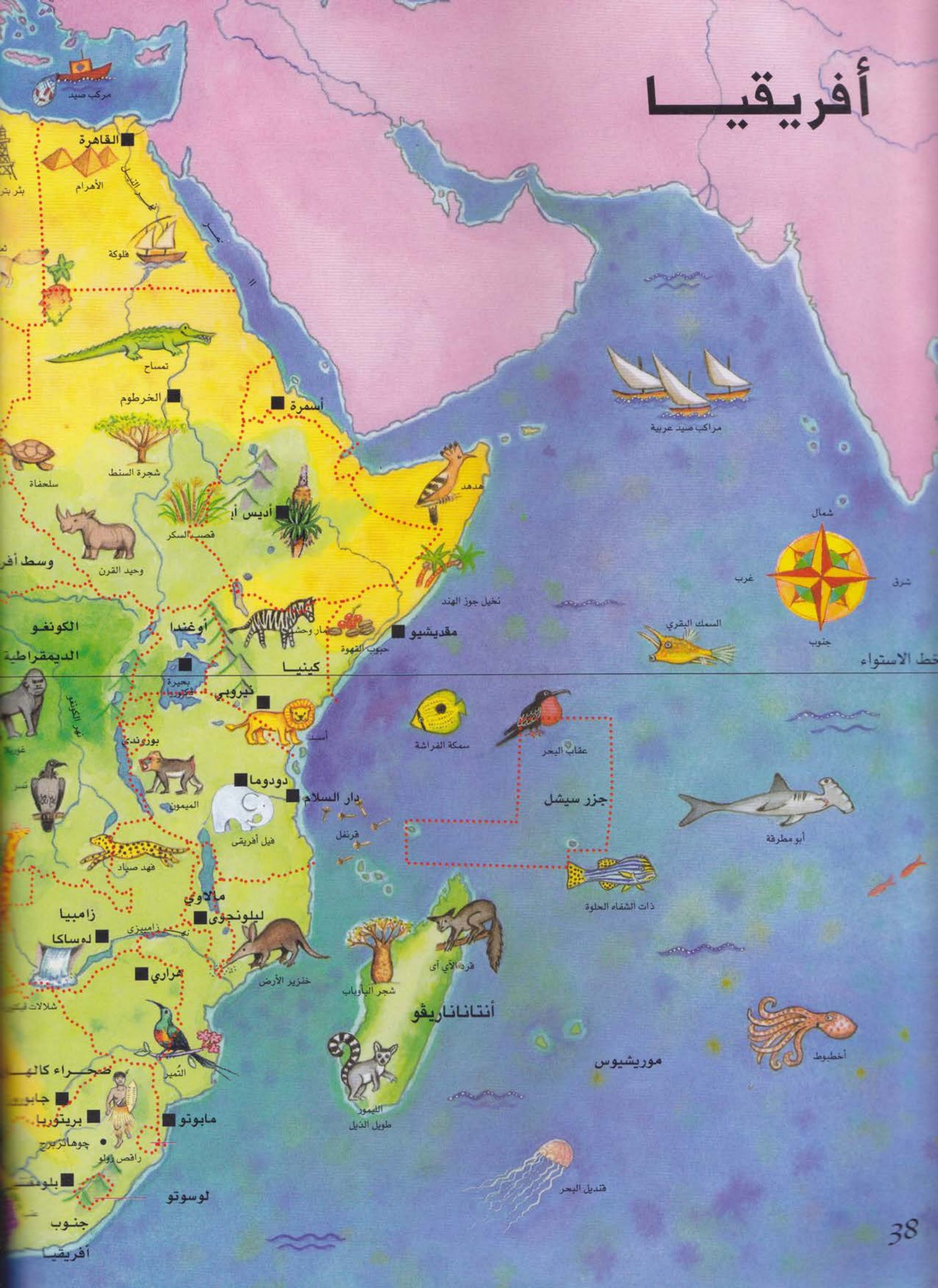
مركب صيد
القاهرة
الأهرام
بئر بتر
فلوكة
تمساح
الخرطوم
أسمرة
شجرة السنط
سلحفاة
أديس أبا
قصب السكر
وحيد القرن
وسط أفر
هدهد
مراكب صيد عربية
شمال
غرب
شرق
جنوب
نخيل جوز الهند
السمك البقري
الكونغو
الديمقراطية
أوغندا
حمار وحشي
مقديشيو
حبوب القهوة
كينيا
بحيرة فكتوريا
نيروبي
خط الاستواء
بوروندي
أسد
سمكة الفراشة
عقاب البحر
دودوما
دار السلام
جزر سيشل
الميمون
فيل أفريقي
قرنفل
أبو مطرقة
فهد صياد
ذات الشفاه الحلوة
ملاوي
زامبيا
ليلونجوى
لوساكا
زامبيزي
هراري
خنزير الأرض
قرد الآي آي
شجر البأوباب
شلالات
أنتاناناريفو
أخطبوط
موريشيوس
النمر
صحراء كالا
جابو
بريتوريا
مابوتو
الليمور طويل الذيل
چوهانزبرج
راقص زولو
بلو
لوسوتو
قنديل البحر
جنوب
أفريقيا

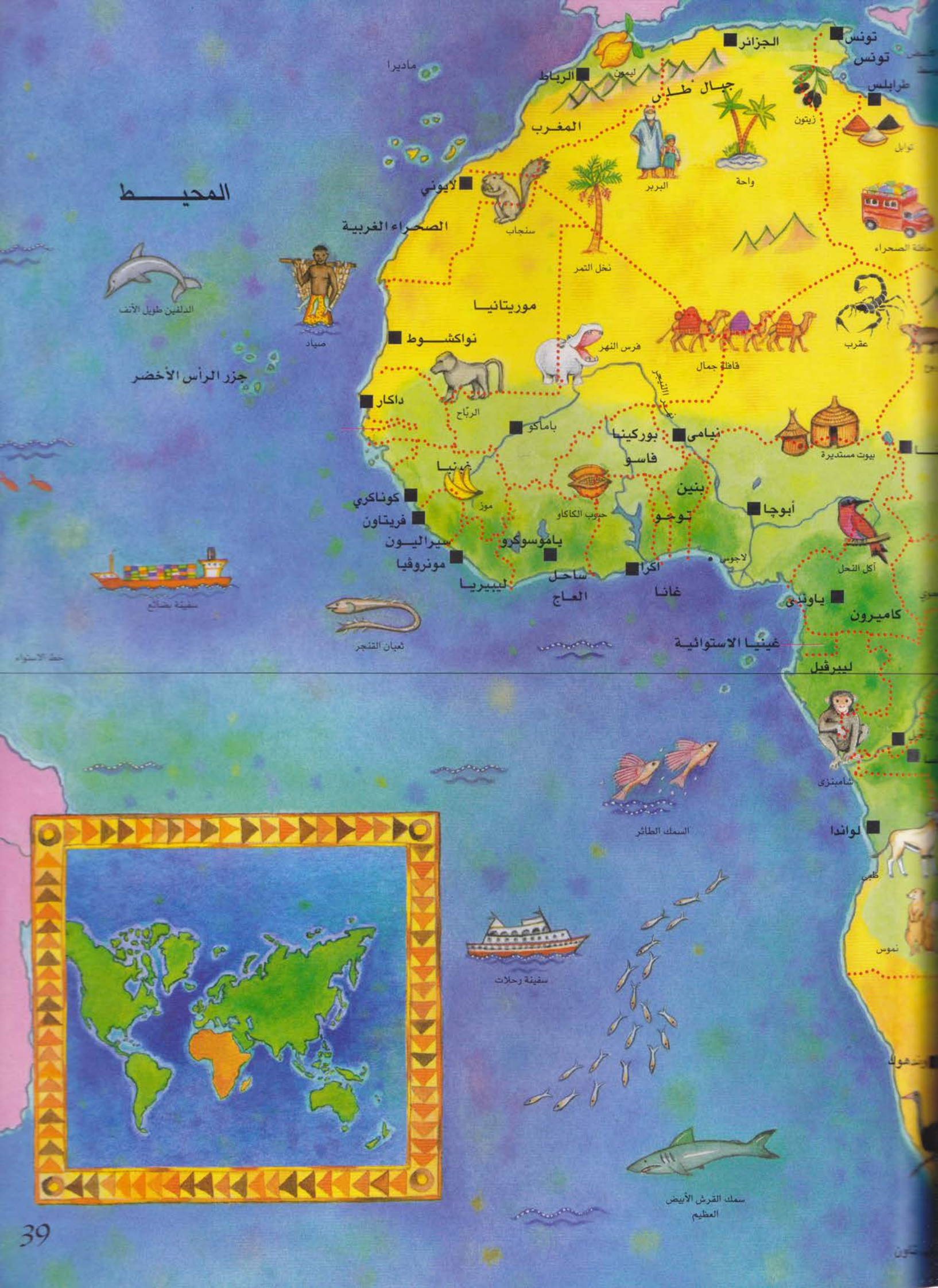
تونس
تونس
الجزائر
الرباط
ليمون
جبال أطلس
طرابلس
زيتون
توابل
مادیرا
المغرب
المحيط
لايوني
البربر
واحة
سنجاب
الصحراء الغربية
نخل التمر
حافلة الصحراء
الدلفين طويل الأنف
موريتانيا
صياد
نواكشوط
فرس النهر
قافلة جمال
عقرب
جزر الرأس الأخضر
داكار
الريّاح
باماكو
نيامي
بوركينا فاسو
بيوت مستديرة
غينيا
كوناكري
موز
حبوب الكاكاو
بنين
توغو
أبوجا
فريتاون
سيراليون
ياموسوكرو
مونروفيا
ليبيريا
ساحل العاج
أكرا
غانا
لاجوس
آكل النحل
سفينة بضائع
ثعبان القنجر
ياوندي
كاميرون
غينيا الاستوائية
ليبرفيل
شامبنزي
السمك الطائر
لواندا
ظبي
سفينة رحلات
نموس
سمك القرش الأبيض العظيم

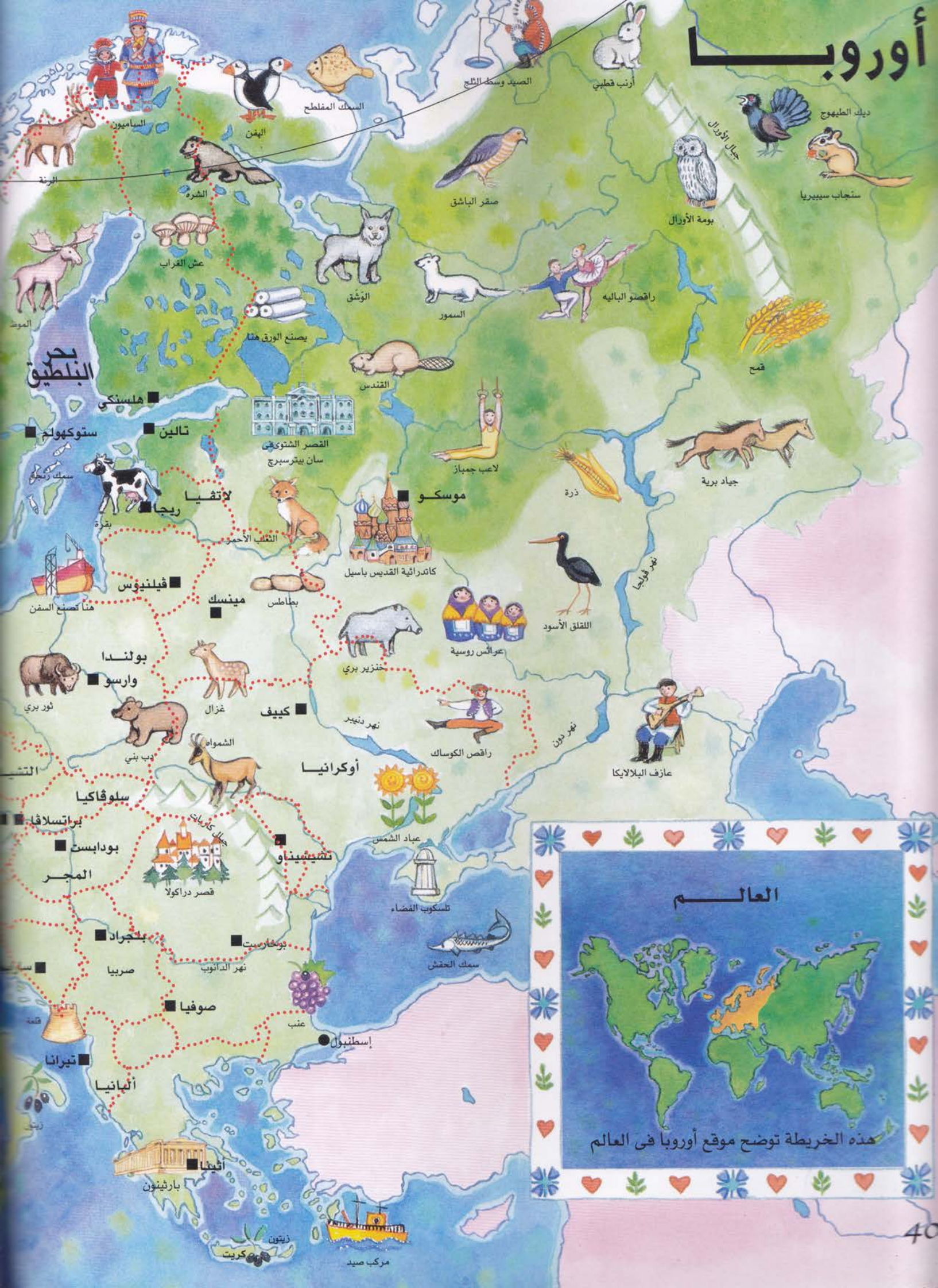
أوروبا
الصيد وسط الثلج
أرنب قطبي
السمك المفلطح
الهفن
السباميون
الرنة
الشره
ديك الطيهوج
جبال الأورال
ستجاب سيبيريا
صقر الباشق
بومة الأورال
عش الغراب
الوَشق
السمور
راقصو الباليه
يصنع الورق هنا
قمح
القندس
بحر البلطيق
هلسنكي
تالين
ستوكهولم
القصر الشتوى فى سان بيترسبرج
لاعب جمباز
جياد برية
ذرة
لاتفيا
ريجا
موسكو
الثعلب الأحمر
كاتدرائية القديس باسيل
نهر فولجا
فيلنيوس
مينسك
بطاطس
اللقلق الأسود
عرائس روسية
خنزير بري
بولندا
وارسو
ثور بري
غزال
كييف
نهر دنيبر
راقص الكوساك
نهر دون
عازف البلالايكا
الشمواه
دب بني
أوكرانيا
سلوفاكيا
براتسلافا
بودابست
المجر
جبال كربات
تشيشيناو
عباد الشمس
قصر دراكولا
تلسكوب الفضاء
بلجراد
بوخارست
سمك الحفش
صربيا
نهر الدانوب
صوفيا
عنب
إسطنبول
تيرانا
ألبانيا
أثينا
بارثينون
زيتون
كريت
مركب صيد
العالم

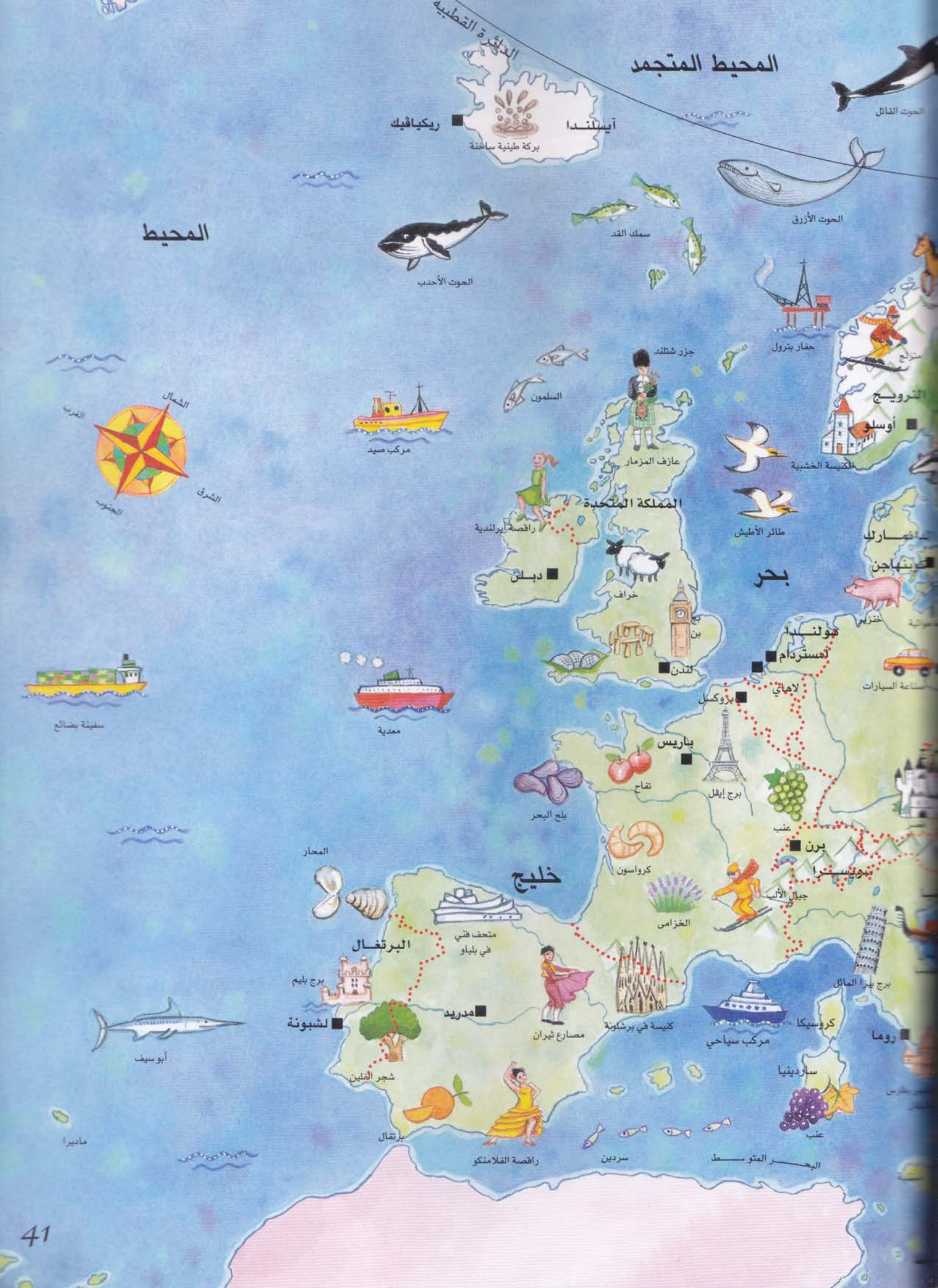

هذه الخريطة توضح موقع أوروبا فى العالم

المحيط المتجمد
الدائرة القطبية
الحوت القاتل
آيسلندا
ريكياڤيك
بركة طينية ساخنة
الحوت الأزرق
المحيط
سمك القد
الحوت الأحدب
حفار بترول
جزر شتلند
السلمون
النرويج
أوسلو
مركب صيد
عازف المزمار
الكنيسة الخشبية
الشمال
الغرب
الشرق
الجنوب
المملكة المتحدة
راقصة أيرلندية
طائر الأطيش
دبلن
بحر
خراف
كوبنهاجن
خنزير
بيج بن
هولندا
أمستردام
لندن
لاهاي
صناعة السيارات
بروكسل
سفينة بضائع
معدية
باريس
تفاح
برج إيفل
بلح البحر
عنب
برن
سويسرا
كرواسون
خليج
جبال الألب
المحار
الخزامى
متحف فني في بلباو
البرتغال
برج بيزا المائل
برج بليم
مدريد
لشبونة
كنيسة في برشلونة
كروسيكا
روما
مصارع ثيران
مركب سياحي
أبو سيف
شجر الليمون
ساردينيا
برتقال
عنب
ماديرا
راقصة الفلامنكو
سردين
البحر المتوسط

القطب الشمالي

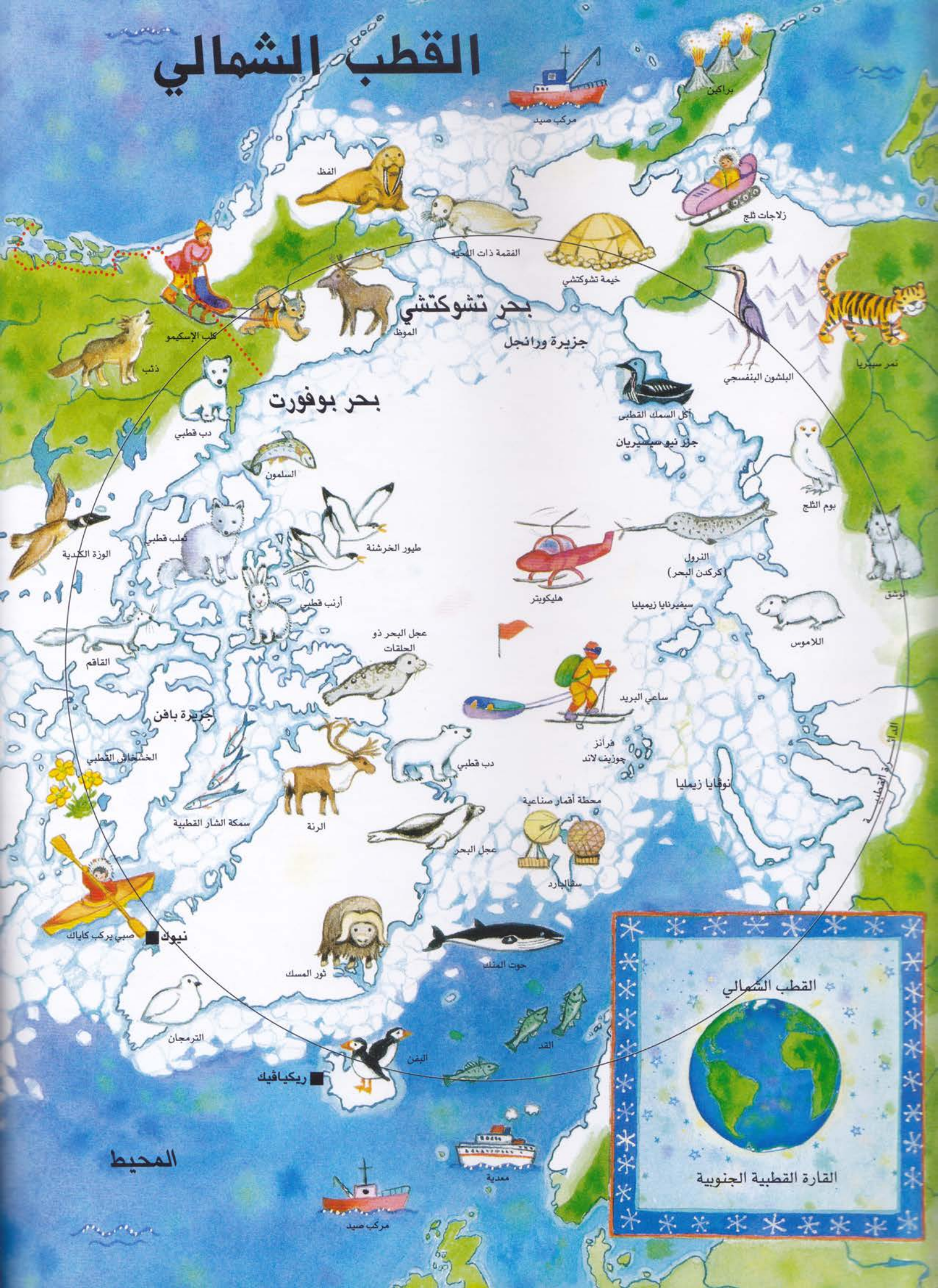

القارة القطبية الجنوبية

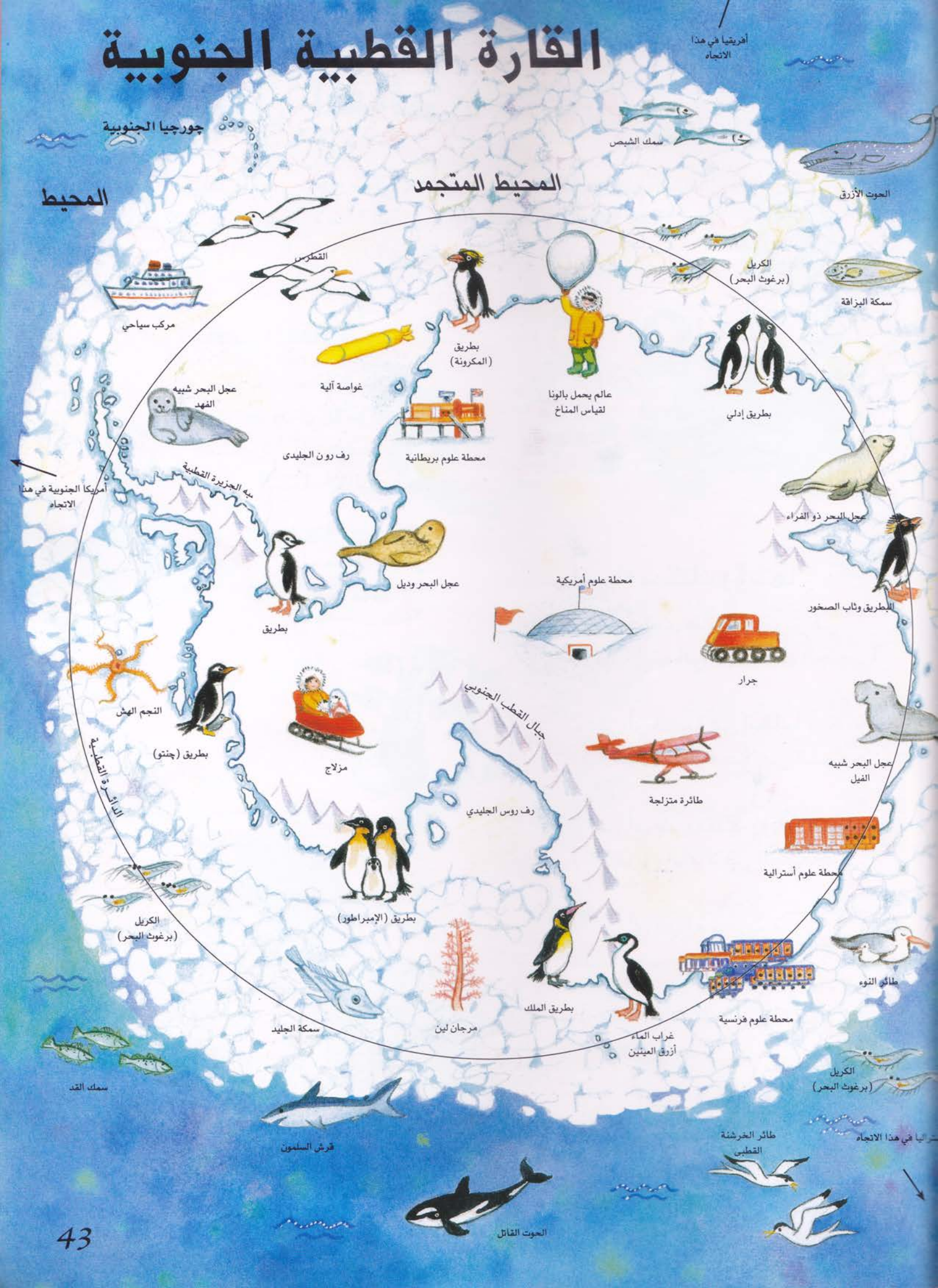

رحلة حول العالم

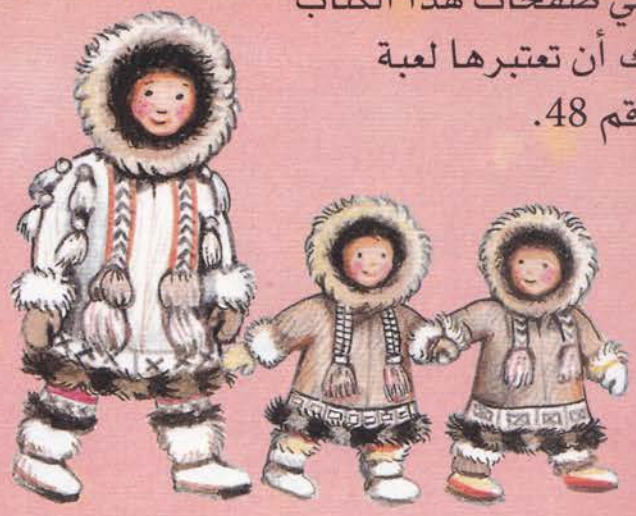

هل أنت مستعد للقيام برحلة حول العالم؟ قلب في صفحات هذا الكتاب وحاول الإجابة عن هذه الأسئلة الطريفة. ويمكنك أن تعتبرها لعبة مسلية لأن الإجابات كلها موجودة في الصفحة رقم 48.

تحضير الحقائب

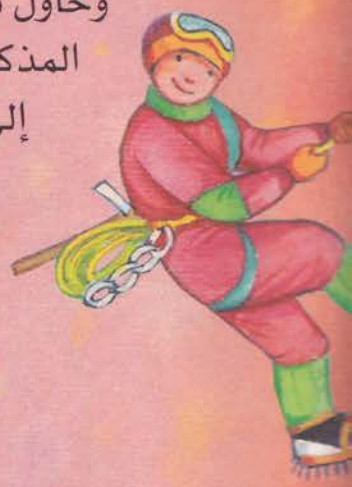

قم بتحضير الحقائب بعناية وحاول تحديد أي الأماكن المذكورة أدناه سوف تحتاج فيه إلى الأشياء التالية:

1-

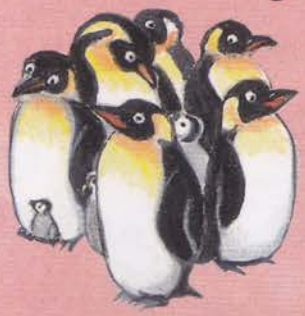

حذاء للتسلق.
2- رداء صوفي دافئ.
3- زمزمية ماء.
4- بدلة غوص.

أ- القطب الشمالي.
ب - جبل إيفرست.
ج- صحراء أتاكاما.
د- الحاجز المرجاني العظيم.

أشياء يمكنك رؤيتها

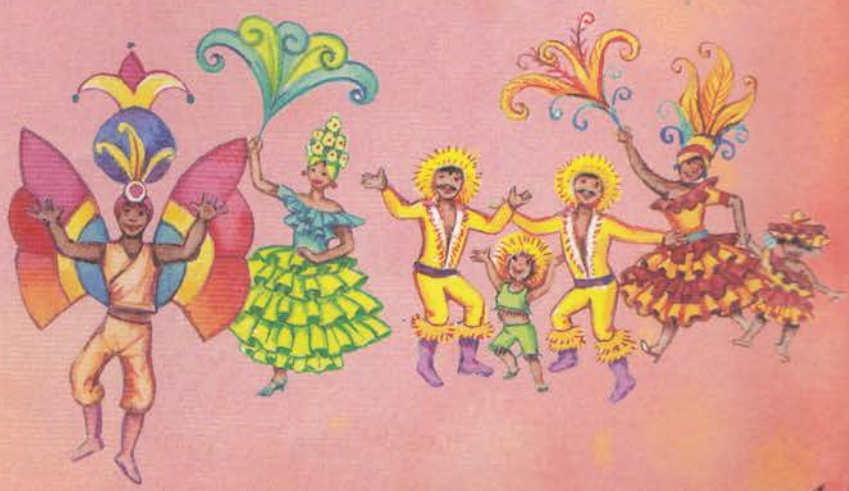

1-هل سترى طائر البطريق في القطب الشمالي أم القطب الجنوبي؟

2-في أي مدينة في إيطاليا يمكنك رؤية قنوات مائية بدلا من الشوارع؟

3-في أي بلد يمكنك رؤية الكنجرو (الكنغر) والكوالا في الطبيعة؟

4-في أي مدينة برازيلية ترى الناس وهم بملابس الكرنفال؟

أشكال الدول المختلفة

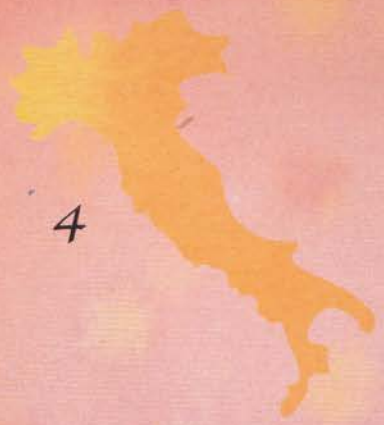

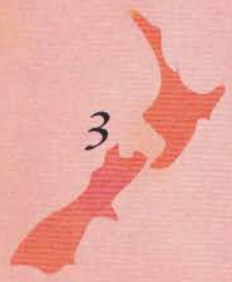

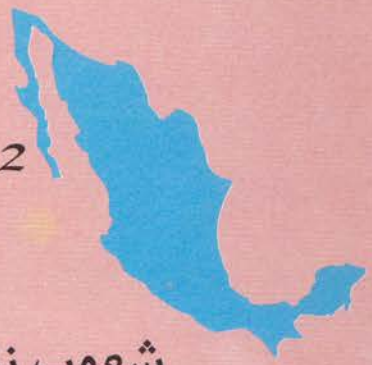

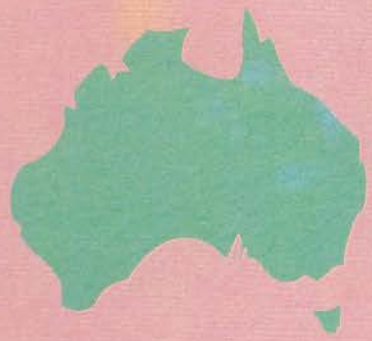

إليك فيما يلي أشكال أربع دول قد يتاح لك زيارتها في يوم من الأيام، فهل تستطيع التعرف على هذه الدول بالنظر في الخرائط؟

كائنات زرقاء

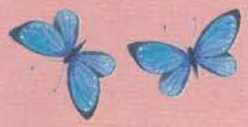

ابحث عن الكائنات الزرقاء التالية على الخرائط:

1-

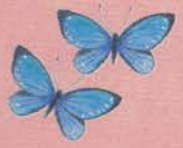

فراشة تعيش في غابات الأمازون المطيرة.

2-أخطبوط يسبح في المحيط بالقرب من أستراليا.

3-سحلية أسترالية ذات لسان غريب الشكل.

4-طائر من أمريكا الشمالية.

شعوب نتعرف عليها

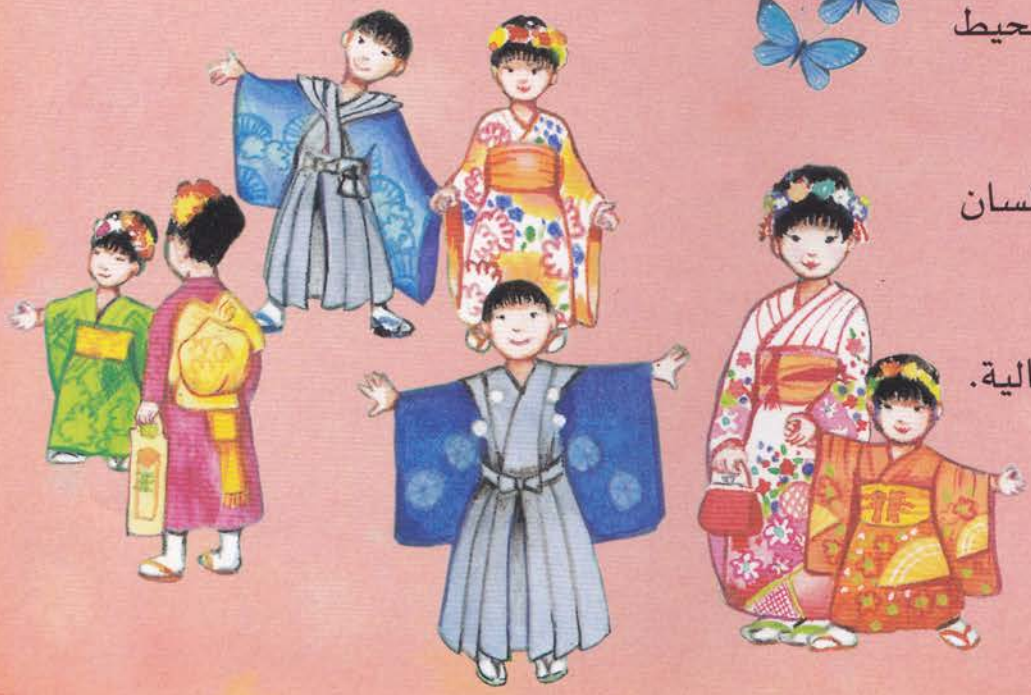

في أي البلاد تتوقع أن تقابل الأشخاص التالي ذكرهم؟

1- راقص الهوبي.
2- فتاة تلبس "الكيمونو".
3- مغني "الريجيه".
4- راقص زولو.

فهرس الأماكن

أبوجا 39
أنكوريدج 31
أثينا 40
إثيوبيا 38
أديس أبابا 38
أذربيجان 37
الأرجنتين 32
أرمينيا 37
إريتريا 38
إسبانيا 41
أستانا 37
أستراليا 35
إستونيا 40
إسرائيل 37
إسطنبول 37، 40
إسلام أباد 37
أسمرة 38
أسونسيون 32
أشجابات 37
أفغانستان 37
أكرا 39
إكوادور 33
ألاسكا 31، 43
الألب 41
ألبانيا 40
ألمانيا 41
الإمارات العربية المتحدة 37
أمستردام 41
أنتاركتيكا 14، 15، 28، 29، 42
أنتاناناريفو 38
أنجولا 39
إندونيسيا 36
أنقرة 37
أوتاوا 31
أوروجواي 32
أوزبكستان 37
أوسلو 41
أوغندا 38
أوكرانيا 40
أولان باتور 36
أولورو (صخرة الأيرز) 28، 35
إيران 37
أيرلندا 41
أيسلندا 41، 43
إيطاليا 41
بابوا نيو جيني 8، 35
باراجواي 32
باراماريبو 33
باريس 41
باكستان 37
بالاو 35
باماكو 39
بانجوك 37
بانجوى 39
بحر أرافورا 36
بحر آرال 37
بحر أوخوتسك 36، 43
البحر الأبيض المتوسط 39، 40
البحر الأحمر 37، 38
البحر الأسود 37، 40
بحر البلطيق 40
بحر الشمال 41
بحر العرب 37
بحر الفليبين 36
البحر الكاريبي 30، 33
بحر بيرينج 36، 43
بحر بوفورت 42
بحر تشوكتشي 43
بحر جنوب الصين 36
بحر روس 42
بحر قزوين 37، 40
بحر ويد 42
البحيرات العظمى 31
براتيسلافا 40
برازافيل 39
البرازيل 33
برازيليا 33
براغ 41
البرتغال 41
برث 35
برلين 41
برن 41
بروكسل 41
بروناي 36
بريتوريا 38
بشيكيك 37
بغداد 37
بكين 36
بلجيكا 41
بلغاريا 40
بلموبان 30
بلومفونتين 38
بنجلاديش 37
بنما 30
بنما سيتي 30
بنوم بنه 36
بوت موسبي 35
بوتسوانا 38
بوجوتا 33
بوخارست 40
بودابست 40
بورتوريكو 30
بوركينا فاسو 39
بورما 37
بورنيو 36
بوروندي 38
البوسنة والهرسك 40
بولندا 40
بوليفيا 33
بولينيزيا الفرنسية 34
بومباي 39
بوينوس أيرس 32
بيرو 33
بيليز 30
بيونج يانج 36
تالين 40
تاهيتي 34
تايبيه 36
تايلاند 36
تايوان 36
تركمنستان 37
تركيا 37، 40
ترينيداد وتوباجو 30
تسمانيا 35
تشاد 39
تشيشيناو 40
التشيك 40
تنزانيا 38
تورنتو 30
توفالو 34
توكلاو 34
تونجا 34
تونس 39
تيجوسيجلبا 30
تيرانا 40
تيمور الشرقية 36
جابورون 38
الجابون 39
جاكرتا 36
جامبيا 39
جبال أطلس 39
جبال أورال 37، 40
جبال الأنديز 23، 29، 32، 33
جبال القطب الجنوبي 42
جبال روكي 31
جبال كارپات 40
جبل إيفرست 22، 28، 37
جرينلاند 43
الجزائر 37
جزر أندمان 37
جزر الباليار 41
جزر الباهاما 30
جزر الكناري 39، 41
جزر جالاباجوس 30
جزر زندورد 30
جزر سليمان 34
جزر سيشل 38
جزر شيتلاند 41
جزر فارو 41
جزر فوكلاند 32
جزر كوك 34
جزر كيب فيردي 39
جزر ماريانا الشمالية 35
جزر نيوسيبيريا 43
جزر هاواي 34
جزيرة إلسمير 43
جزيرة بافن 43
جزيرة ورانجل 43
جمهورية أفريقيا الوسطى 38
جواتيمالا 30
جواتيمالا سيتي 30
جودثاب 43
چورچ تاون 33
چورچيا 39
چورچيا الجنوبية 32، 42
جيانا 33
جيانا الفرنسية 33
چيبوتي 38
الحاجز المرجاني العظيم 35
خليج ألاسكا 31، 43
خليج المكسيك 30
خليج بسكاي 41
خليج هدسن 31
دار السلام 38
الدانمارك 41
دبلن 41
دكا 37
دكار 39
دمشق 37

دودوما 38
الدومينيكان 30
رأس هورن 32
رانجون 37
الرباط 39
رواندا 38
روس: رف جليدي 42
روسيا 37، 40، 43
روسيا البيضاء 40
روما 41
رومانيا 40
رون: رف جليدي 42
الرياض 37
ريجا 40
ريكيافيك 41، 43
ريو دي چانيرو 32
زامبيا 38
زيمبابوي 38
ساحل العاج 38
ساموا 34
ساموا الأمريكية 34
سان خوزيه 30
سان فرانسيسكو 31
ساراييفو 40
ساو باولو 32
ستوكهولم 40
سردينيا 41
سري جايوردنبورا كوت 37
سريلانكا 37
السعودية 37
سفالبارد 33
السلفادور 30
سلوفاكيا 40
سلوفينيا 41
سليبس 36
سنتياجو 32
سنغافورة 36
السنغال 39
سوازيلاند 38
السودان 36
سوريا 37
سوريتام 33
سوكي 33
سول 36
السويد 40
سويسرا 41
سياتل 31
سيدني 35
سيڤيرنا زيميليا 43
سيراليون 37
شلالات فيكتوريا 38
شلالات أنجيل 29، 33
شيسيناو 40
شيلي 32
صحراء أتاكاما 17، 32
الصحراء الغربية 39
الصحراء الكبرى 16، 28، 29، 39
صحراء النوبة 38
صحراء جوبي 37
صربيا ومونتنيجرو 40
صقلية 41
صنعاء 37
صوفيا 40
الصومال 38
الصين 28، 36
طاجيكستان 37
طرابلس 39
طشقند 37
طهران 37
طوكيو 36
العراق 37
عمان 37
غابات الأمازون المطيرة 33
غانا 39
غينيا 39
غينيا بيساو 39
فانكوفر 31
فانواتو 34
فرانس جوزيف لاند 43
فرنسا 41
فريتاون 39
فلاديفوستوك 36
فلسطين 37
الفليبين 36
فنزويلا 33
فنلندا 40
فيتنام 36
فيجي 34
فيلينوس 40
فينتين 36
فينيسيا 12
فيينا 40
القاهرة 38
قبرص 37
القارة القطبية الجنوبية 14، 43
القطب الشمالي 14، 15، 42
قطر 37
كاراكاس 33
الكاميرون 39
كانبرا 35
كايين 33
كرواتيا 40
كريت 40
كمبوديا 36
كنشاسا 39
كوبا 30
كوبنهاجن 41
كورسيكا 41
كوريا الجنوبية 36
كوريا الشمالية 36
كوستاريكا 30
كولومبو 37
كولومبيا 33
كوناكري 39
الكونغو 39
الكونغو الديمقراطية 38
كويتو 33
كيب تاون 39
لاهاي 41
ليبيريا 39
ليبرفيل 39
المجر 40
المحيط الأطلنطي 29، 30، 32، 39، 41، 42، 43
المحيط الجنوبي 42
المحيط القطبي الشمالي 29-31، 41
المحيط الهادئ 29-34
36، 42
المحيط الهندي 28، 35، 37، 38، 42
مسقط 37
مصر 38
المغرب 39
المملكة المتحدة 41
منغوليا 36
موزمبيق 38
موسكو 37، 40
مونتريال 31
مونتيفيديو 32
مونروفيا 37
ميكرونيزيا 35
مينسك 40
مقدونيا 40
ناميبيا 37
ندجامينا 37
النرويج 41
النمسا 41
نهر أورينوكو 33
نهر الأمازون 33
نهر الجانج 24، 37
نهر الدانوب 40
نهر الفولجا 37، 40
نهر الكونغو 38
نهر النيجر 39
نهر النيل 28، 38
نهر الهندوس 37
نهر پارانا 32
نهر تاباخوس 33
نهر توكانيتس 33
نهر دارلينج 35
نهر دنيبر 40
نهر دون 40
نهر ريو جراندي 30
نهر زمبيزي 38
نهر سان فرنسيسكو 33
نهر كولورادو 25، 30
نهر يانجتسي 36
نهر يلو (الأصفر) 36
نواكشوط 39
نورو 34
نوفايا زملیا 43
نيامي 39
نيبال 37
النيجر 39
نيجيريا 39
نيروبي 38
نيكاراجوا 30
نيو يورك 30
نيوجيني 36
نيودلهي 37
نيوزيلندا 34
نيوك 42
نيوكاليدونيا 34
هافانا 30
هانوي 36
هايتي 30
هراري 38
هلسنكي 40
الهند 28، 37
هولندا 41
هونج كونج 36
هوندوراس 30
الهيمالايا 37
وارسو 40
واشنطن 30
الولايات المتحدة الأمريكية 30
وليس وفوتونا 34
وندهوك 37
ويلنجتون 34
ياموسوكرو 37
ياوندي 37
اليمن 37
اليونان 40

فهرس الأشياء

الأديان 1
أراضي عشبية 18-19
الأرض 4، 6، 21
الأشجار 20-21
أقمار صناعية 7
الأنهار 13، 24-25
الإنويت 14
أهل الصحراء 16
البمب 18
باندا 20
البحار 26-27
البحيرات 25
البدو 16
البطريق 15
الثلج 12، 14-15، 23
الجبال 22-23
جبل الثلج 14
الجزر 9
الجوندولا 12
الحدود 9
الخرائط 6-7
خط الاستواء 21
الدب القطبي 15
درب اللبانة 4
دول 5، 9
الربيع 20
الرحلات 12-13
الرقص 10
الريكشو 12
الزراعة 18
السفاري 19
السفانا 19
الشتاء 20
شعاب مرجانية 26
الشلالات 24
الشمس 4
الصحارى 16-17
الصيد 27
طائرات 13
العواصم 8
الغابات 20-21
الغابات المطيرة 21
الغذاء 10
الفضاء 4
قطار 13
كثبان رملية 17
الكرنفالات 8
كواكب 4
كوكبات 4
كون 4-5
كيمونو 11
محطة علوم 14
محيطات 26-27
مدن 5، 8
مراكب قصب 25
مزارع 18
ملابس 11
ملابس تقليدية 11
موانئ 26
موسيقى 10
ناطحات سحاب 8
نجوم 4
نظام شمسي 4
واحة 17
وديان 25

الإجابات

إجابات ص. 9، 8
ساعة بج بن 41
مبنى بارثينون 40
كاتدرائية القديس باسيل 40
المدينة المحرمة 36
برج إيفل 41
الجامع الأزرق 36
قصرسان بيترسبورج 41
برج بيزا المائل 40
دار أوبرا سيدنى 34
تمثال الحرية 31

إجابات ص. 10-11
قبائل جوارانى 33
راقص الزولو 38
عازفة السيتار 37
لاعب راجبى 34
عازف المزمار 41
طبال الكونجا 33
رهبان هضاب التبت 37
راقص الهوبى 30
فتاة ترتدى البونشو 33
لاعب كرة قدم أمريكية 30

إجابات ص. 13
مركب على شكل سلة 36
شاحنة صحراوية 39
سفينة صينية 36
قطار سيبيريا السريع 36، 28
هليكوبتر 43

إجابات ص. 15
سمك الجليد 42
الحوت الأحدب 41
محطة أبحاث أمريكية 42
ثعلب قطبى 43
قبائل سامى 40

إجابات ص. 17
الثعلب الأفريقى 38
اليربوع 37
السقنقور ذو اللسان الأزرق 35
العقرب 39
الحية المجلجلة 30

إجابات ص. 18-19
حيوان الكنجرو 35
لاما الغوناق 32
جاموس وحشى 31
زرافة 38
النمس 39
أسد 38
آكل النمل 32
الفيل الأفريقى 38
ظبي أوركس 39
نعامة الريا 32

إجابات ص. 20-21
الفراشة الزرقاء 33
حيوان المدرع 33
الذئب الأحمر 40
الراكون 31
ثعبان أناكوندا 33
الدب 31
عش الغراب 36
الخشاب 31
الشيمبانزى 39
الطوقان 33

إجابات ص. 22
العقاب الأمريكى 31
جبل إيفرست 36، 29
الياك (ثور التبت) 37
الشمواه 40
البومة 40

إجابات ص. 24
خنزير الماء 33
سمك الضارى 33
عجل البحر 37
فرس النهر 39
الفلوكة 38

إجابات ص. 26، 27
النهاش الأحمر 30
سمكة الفراشة 35
السلاحف الخضراء 34
الغواص 30
فرس البحر 34
دلافين 30
سمك المرلين 30
الحبار 34
الجمبرى 33
سمك القرش الأزرق 34

رحلة حول العالم
تحضير الحقائب ص. 44:
1 . سوف تحتاج حذاء التسلق
على جبل إيفرست.
2 . الرداء الصوفى سوف يحميك
من البرد فى القطب الشمالى.
3 . زمزمية الماء ضرورية فى
صحراء أتاكاما، لأنها المكان
الأكثر حرارة فى العالم.
4 . لابد من بدلة غوص لاستكشاف عجائب الحاجز
المرجانى العظيم.

أشياء يمكنك رؤيتها ص. 44:
1 . ~~الهارة~~ القطبية الجنوبية.
2 . فينيسيا.
3 . أستراليا.
~~4 . ريو دى جانيرو.~~

أشكال الدول المختلفة ص. 44:
1 أستراليا 2 المكسيك
3 نيوزيلندا 4 إيطاليا

كائنات زرقاء ص. 45:
~~1 . فراشة مورفو الزرقاء.~~
2 . الأخطبوط الأزرق ذو الحلقات.
3 . السقنقور ذو اللسان الأزرق.
4 . أبو زريق (الزرياب).

شعوب نتعرف عليها ص. 45:
1 . الولايات المتحدة.
2 . اليابان.
3 . جامايكا.
4 . جنوب أفريقيا.

أطلس الأطفال
المُصوّر

مكتبة الأسرة ٢٠٠٧

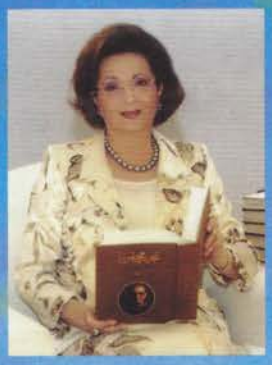

مازلت أحلم بكتاب لكل مواطن، ومكتبة فى كل بيت. لأن الثقافة هى وسيلة الشعوب لتحقيق التقدم والتنمية بما لها من قدرة على تحويل المعارف المختلفة إلى سلوك متحضر وإعلاء المثل العليا، وقيم العمل، وإشاعة روح التسامح والحرية والسلام التى دعت إليها جميع الأديان. وتكوين ثقافة المجتمع يبدأ بتأصيل عادة القراءة وحب المعرفة، وستظل وسيلة المعرفة الخالدة هى الكتاب الذي يساهم فى إرساء دعائم التنمية وتحقيق التقدم العلمى المنشود.

سوزان مبارك

القراءة للجميع
2007 - 2008

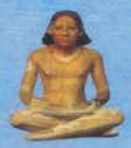

٣ جنيه

دار الشروق

طبعة خاصة لمكتبة الأسرة ٢٠٠٧

ISBN# 9789774200029
6 221149 004948

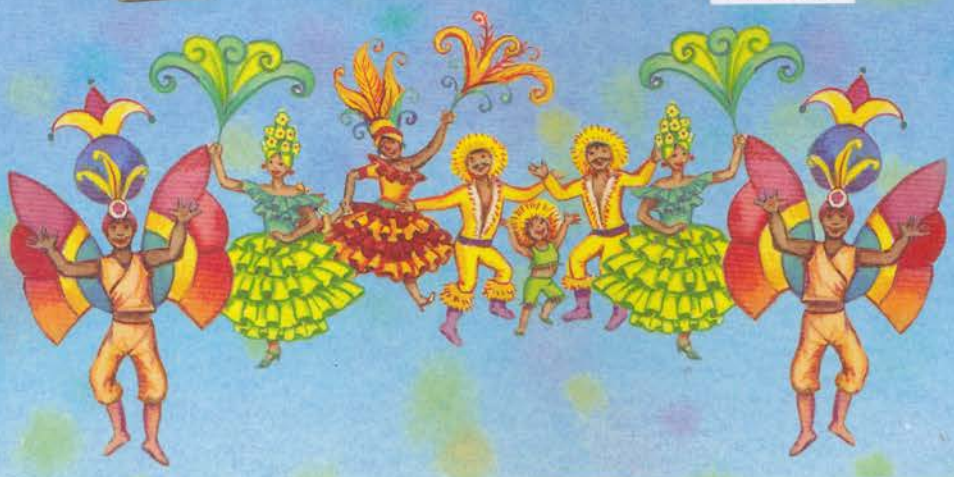